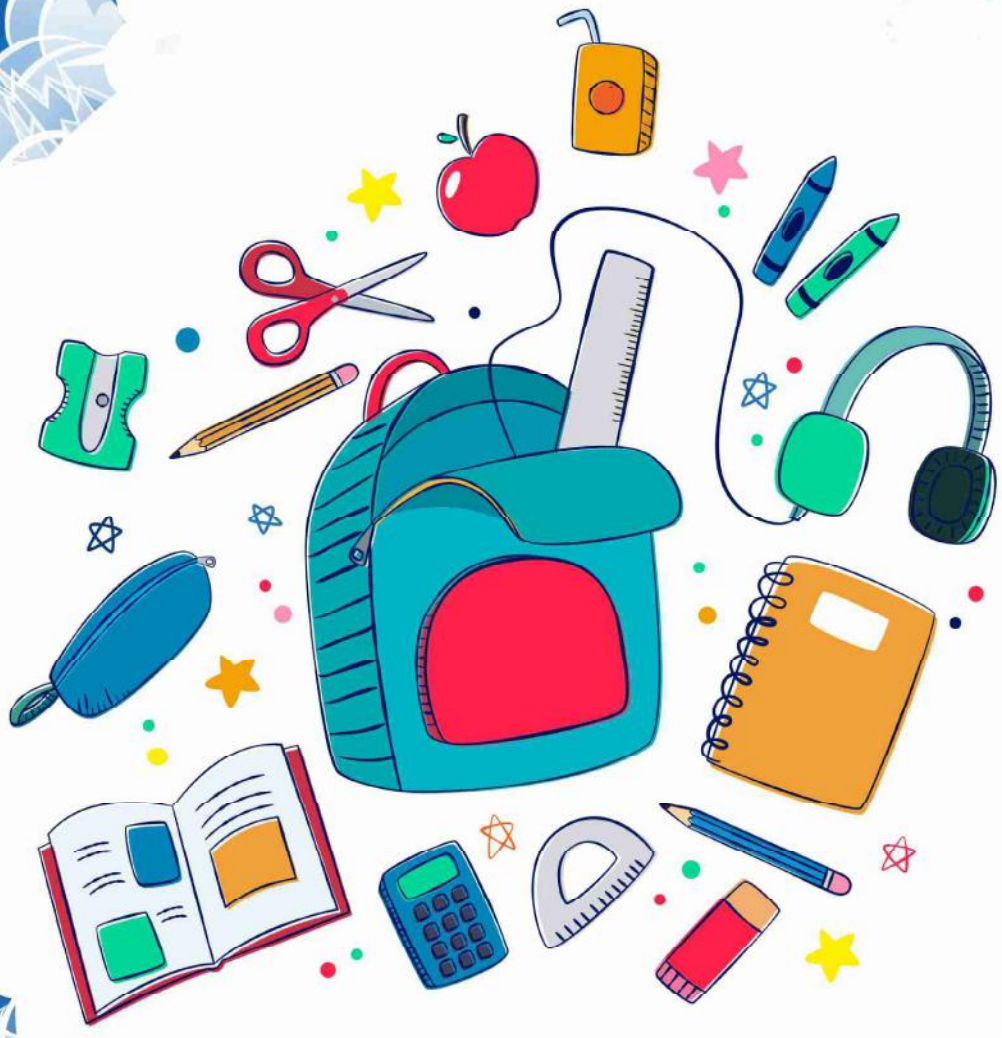

هم کلاسی

Hamkelasi.ir

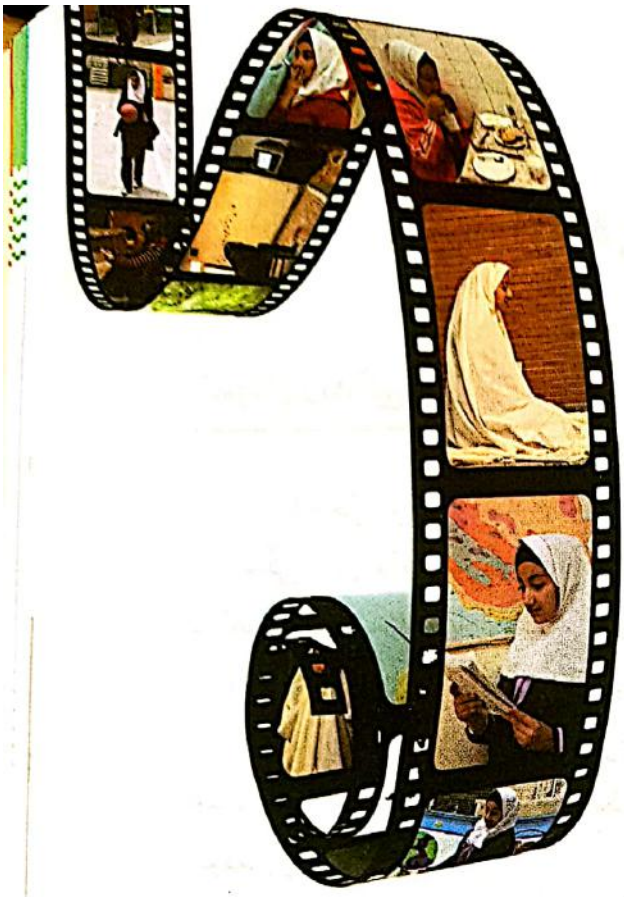

۷

فصل هفتم

حوزه‌های موضوعی

نظام اجتماعی

فرهنگ و هویت

زمان، تداوم و تغییر

مکان و فضا

برای دانلود گام به گام های دروس دیگر به Hamkelasi.ir مراجعه کنید

اوقات فراغت

آیا تاکنون به برنامه‌ی روزانه‌ی زندگی خودتان فکر کرده‌اید؟

شما چند ساعت در شبانه‌روز می‌خوابید؟ چند ساعت را در مدرسه می‌گذرانید؟ چه مدّت در روز تلویزیون تماشا و یا بازی می‌کنید؟

چه مدّت از وقت خودتان را به عبادت و خواندن قرآن اختصاص می‌دهید؟

راستی وقتی از تکالیف درسی و وظایف روزانه فارغ می‌شوید، دوست دارید چه کارهایی انجام بدهید؟

به نظر شما آیا بهتر نیست که برای فعّالیت‌های روزانه و اوقات فراغت خودمان برنامه‌ریزی داشته باشیم؟ شما برای روزهای تعطیل سال یا تعطیلات تابستان خود چه برنامه‌ای در نظر گرفته‌اید؟....

موضوع این فصل کتاب، اوقات فراغت و برنامه‌ی زندگی است. امید است شما با آموختن مطالب این فصل و انجام‌دادن فعّالیت‌های آن، پاسخ پرسش‌های خود را بیابید.

Scanned by CamScanner

درس ۱۳

برنامه‌ی روزانه‌ی متعادل

نمودار زندگی روزانه

شاید تا به حال این ضرب‌المثل را شنیده باشید که «وقت طلاست». منظور از این عبارت چیست؟

زندگی انسان، مدّت زمانی است که در اختیار دارد. این زمان به ثانیه‌ها و روزها و هفته‌ها و سال‌ها تقسیم شده است که در اصطلاح به آن «وقت» یا «اوقات» می‌گوییم.

ممکن است شما تا به حال دقّت نکرده باشید که در یک شبانه‌روز چند ساعت را به چه کاری اختصاص می‌دهید.

اگر درباره‌ی فعّالیت‌های یک روز خودمان به دقّت فکر کنیم، ممکن است به این نتیجه برسیم که کارهایی را بیش از حد یا کمتر از حدّ لازم انجام می‌دهیم. یک راه مناسب برای فهم بهتر این موضوع این است که نمودار زندگی روزانه‌ی خودمان را ترسیم کنیم.

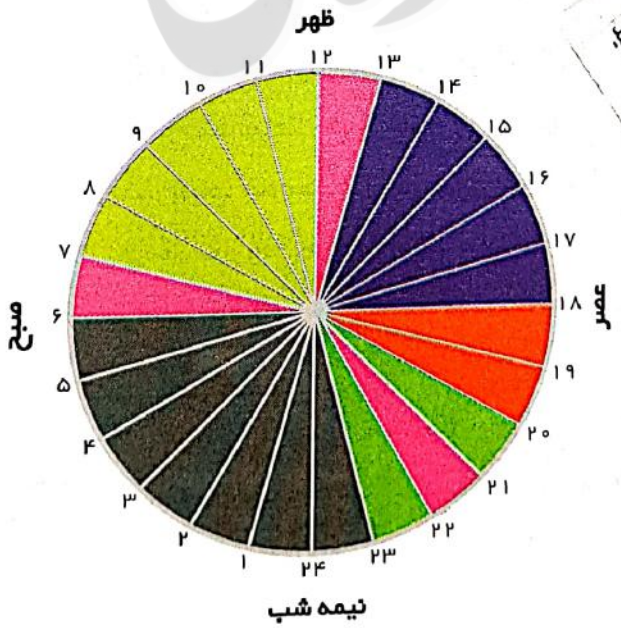

به نمودار پایین توجّه کنید. این نمودار، فعّالیت‌های یک شبانه‌روز امیر را نشان می‌دهد.

هر یک از فعّالیت‌ها چه مدّتی را به خود اختصاص داده است؟ امیر برای چه فعّالیت‌هایی زمان بیشتر و برای کدام فعّالیت‌ها زمان بسیار کمی صرف می‌کند؟

نظر شما درباره‌ی برنامه‌ی زندگی روزانه‌ی امیر چیست؟

برای دانلود گام به گام های دروس دیگر به Hamkelasi.ir مراجعه کنید

راهنما

- ۷ ساعت خواب
- ۲ ساعت بازی های رایانه ای
- ۵ ساعت تماشای تلویزیون
- ۲ ساعت انجام دادن تکالیف درسی
- ۵ ساعت مدرسه و رفت و آمد
- ۳ ساعت نماز و غذا خوردن

Scanned by CamScanner

چگونه نمودار زمانی زندگی روزانه را ترسیم کنیم؟

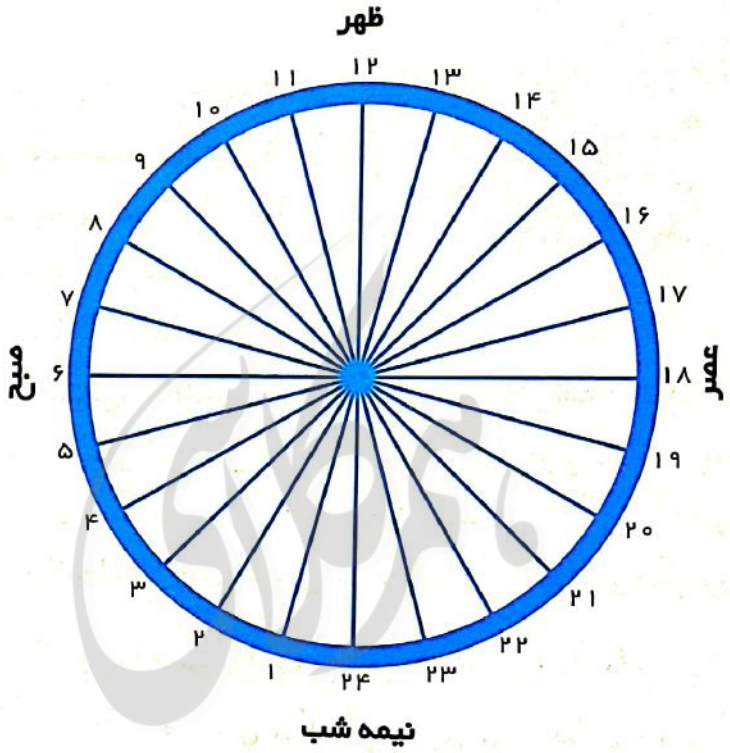

یک شبانه‌روز چند ساعت است؟ یک دایره رسم، و آن را به ۲۴ قسمت مساوی تقسیم کرده‌ایم. هر قسمت نشان‌دهنده‌ی یک ساعت است. فعّالیت‌های یک شبانه‌روز خود را در نظر بگیرید؛ برای مثال، شب گذشته چه ساعتی خوابیدید و صبح چه ساعتی از خواب بیدار شدید؟ یعنی چند ساعت خواب؟ به همان میزان، تعداد ساعات را روی نمودار جدا کنید و رنگ بزنید.

برای دانلود گام به گام های دروس دیگر به Hamkelasi.ir مراجعه کنید

فعّالیت ۱

نمودار خودتان را با نمودار هم‌کلاسی‌هایتان مقایسه کنید؛ چه شباهت‌ها و تفاوت‌هایی دارد؟

این سؤال شبیه برنامه روزانه و مختصر دانش آموز انجام می‌گردد.

فعّالیت ۲

حال که نمودار فعّالیت‌های روزانه‌ی خودتان را رسم کردید، بگویید آیا از برنامه‌ی زندگی خودتان راضی هستید یا خیر. اگر قرار باشد نمودار دیگری رسم کنید، کدام قسمت‌های آن را تغییر می‌دهید؟ با راهنمایی معلّم این کار را انجام دهید و نمودار جدیدی روی کاربرگه‌ی شماره‌ی ۱۷ رسم کنید.

Scanned by CamScanner

برای دانلود گام به گام های دروس دیگربه Hamkelasi.ir مراجعه کنید

برنامه‌ی متعادل

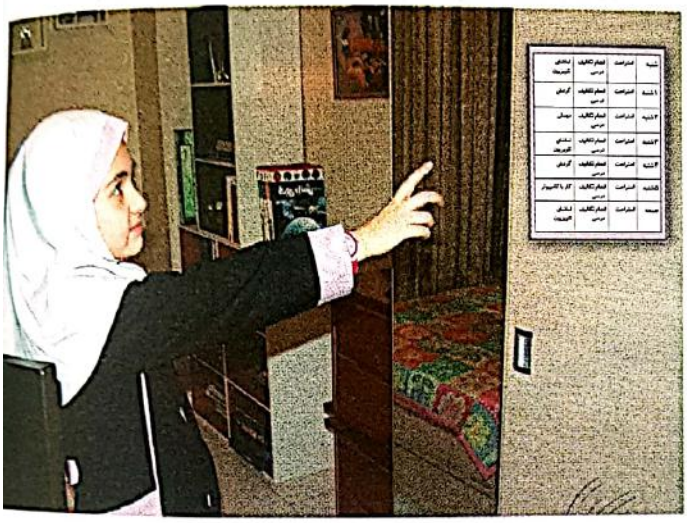

در برنامه‌ای متعادل، استراحت و خواب، درس خواندن، عبادت کردن و تفریح و سرگرمی به اندازه‌ی کافی وجود دارد و هر کاری در موقع مناسب انجام می‌شود؛ به‌عکس در برنامه‌ی نامتعادل به بعضی از بخش‌های زندگی، کمتر یا بیشتر از حدّ لازم توجّه می‌شود.

همه‌ی ما نیاز داریم که از طریق نماز، دعا و خواندن قرآن با خداوند ارتباط برقرار کنیم و باید بخشی از زندگی روزانه‌ی خود را به این کار اختصاص بدهیم. در برنامه‌ای متعادل، استراحت و خواب کافی وجود دارد. دیر خوابیدن و کمبود خواب بر سلامت جسم و روان ما تأثیرات بدی به جای می‌گذارد.

کم‌خوابی می‌تواند موجب خستگی، بداخلاقی و کندی یادگیری بشود. در برنامه‌ای متعادل، ساعات درس خواندن و ساعات کار کردن نیز باید به اندازه‌ی کافی باشد؛ یعنی فرد نه آن‌قدر تنبلی کند که درس یا کار را فراموش یا به آنها کم‌توجّهی کند و نه آن‌قدر در درس و کار غرق شود که هیچ‌وقتی برای تفریح یا ارتباط با خانواده و دوستان و خویشان نداشته باشد. تفریح و سرگرمی نیز برای انسان لازم است؛ چون باعث می‌شود دوباره برای فعّالیت‌های دیگر انرژی و نشاط پیدا کنیم.

یاد خداوند آرامش دهنده دل‌هاست. انسان با یاد خدا و ارتباط با او می‌تواند آرامش قلبی و درخ

فعالیت ۳

و همچنین معنی توکل کردن بر قدرت خداوند بهتر و بیشتر درک کند و در کارهای خود تمرکز و موفقیت بیشتری داشته باشد

در گروه، گفت‌وگو کنید و نتیجه را در کلاس بگویید.

الف – به نظر شما ارتباط با خداوند از طریق نماز، دعا و تلاوت قرآن چه تأثیری بر زندگی روزانه‌ی ما دارد؟

ب – به نظر شما چه کارهایی هدر دادن وقت است؟ برای چه کارهایی دوست دارید وقت بیشتری بگذارید؟ در چند سطر بنویسید و در کلاس بخوانید.

کارهایی که نتیجه و تأثیر مفیدی بر زندگی و پیشرفت ما نگذارد هدر دادن وقت است.

فعالیت ۴

برای درس، تفریح و گذراندن اوقات با خانواده

حضرت علی‌بن ابیطالب(ع) فرموده‌اند: «از دست دادن فرصت موجب پشیمانی و اندوه است»

الف – منظور از این عبارت چیست؟ در کلاس گفت‌وگو کنید. ب – این سخن امام(ع) را با خطّ خوش بنویسید و آن را با نقش‌های زیبا تزیین، و به دیوار کلاس یا خانه‌تان نصب کنید.

الف) برای اوقات و فرصت‌های زندگی خود ارزش قائل شویم و از آن‌ها برای انجام فعالیت‌های درست و مناسب استفاده کنیم چرا که در غیر این صورت برای شخص پشیمانی و غم به جا می‌ماند و زمان از دست رفته دیگر به عقب باز نمی‌گردد.

Scanned by CamScanner

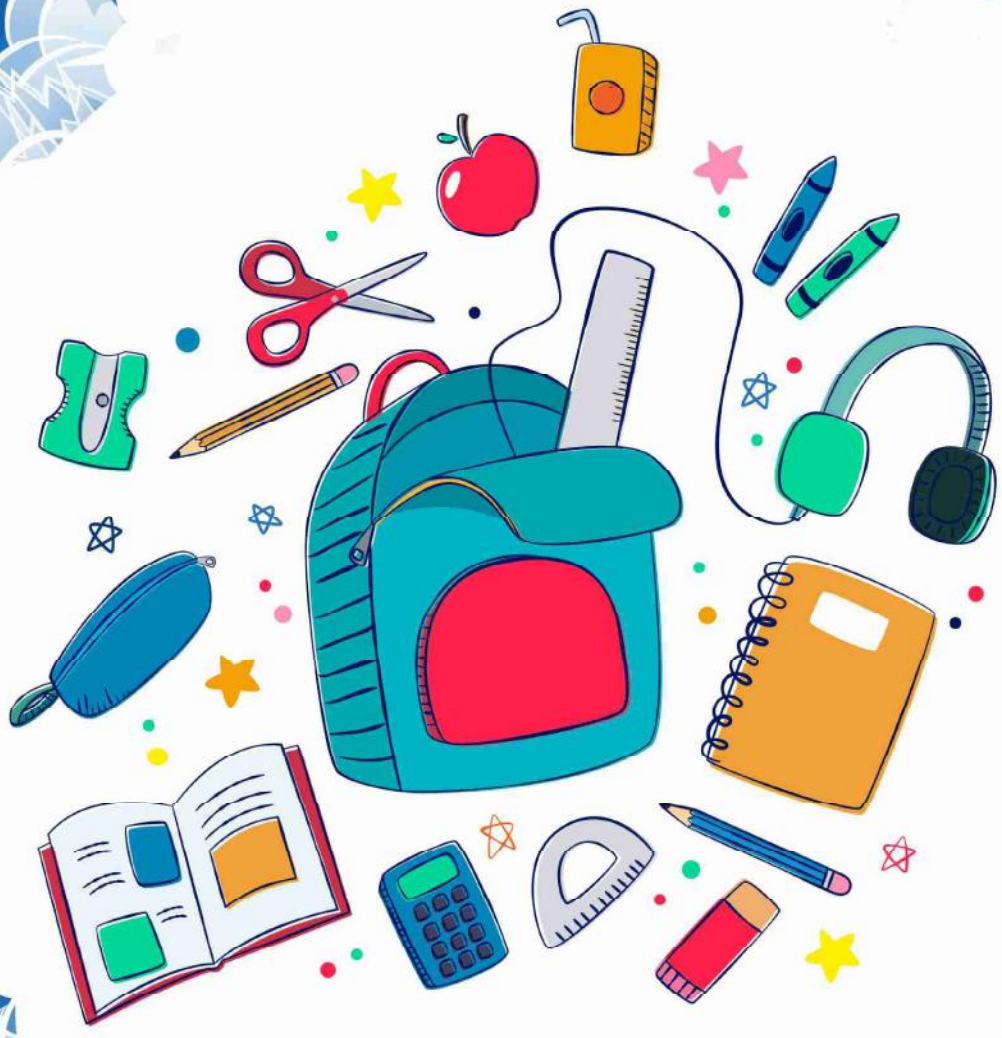

هم کلاسی

Hamkelasi.ir

برای دانلود گام به گام های دروس دیگربه Hamkelasi.ir مراجعه کنید

برنامه‌ریزی برای اوقات فراغت

انسان‌ها، اغلب اوقات خود را برای کار یا تحصیل یا وظایف و تکالیفی که بر عهده دارند، صرف می‌کنند. به اوقاتی که فرد از این کارها فارغ یا آسوده است، اوقات فراغت می‌گویند. فراغت زمانی است که پس از کار یا تکالیف درسی، فرصت پیدا می‌کنیم تا به فعّالیت‌های دلخواه خودمان مانند کارهای هنری، ورزش و بازی و سرگرمی‌های مفید یا آموختن مهارت‌های مختلف بپردازیم.

برای دانش‌آموزان، روزهای تعطیل و همچنین تعطیلات تابستان، فرصت خوبی برای این فعّالیت‌هاست.

فعالیت دانش آموز است.

فعّالیت ۱

الف – روی یک کاغذ، کارها و فعّالیت‌هایی را که تاکنون برای پر کردن روزهای تعطیل یا تعطیلات تابستان انجام داده‌اید، فهرست کنید.

ب – اکنون برگه‌ی خودتان را در گروه با پاسخ‌های دوستانتان مقایسه کنید؛ چه تفاوت‌ها و شباهت‌هایی دارد؟ بیان کنید.

راه‌های استفاده از اوقات فراغت

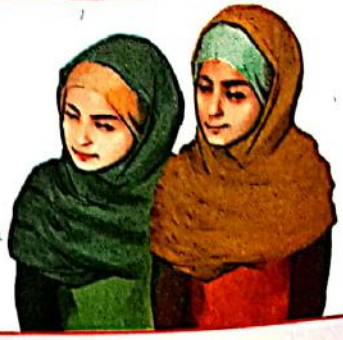

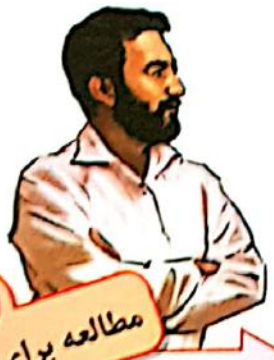

برای استفاده از اوقات فراغت چه راه‌هایی وجود دارد؟ چه برنامه‌هایی می‌توانیم داشته باشیم؟

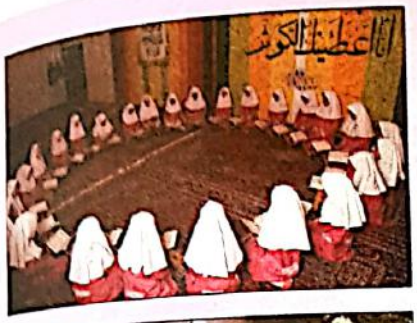

مطالعه برای انجام فعّالیت

برای استفاده از اوقات فراغت باید برنامه‌ریزی مناسب داشته باشیم تا بتوانیم بهترین و مفیدترین استفاده را از این اوقات ببریم.

راه‌ها و شیوه‌های گوناگونی برای گذراندن اوقات فراغت وجود دارد. به نمونه‌ها توجّه کنید :

Scanned by CamScanner

برای دانلود گام به گام های دروس دیگربه Hamkelasi.ir مراجعه کنید

اخلاق و معنویت

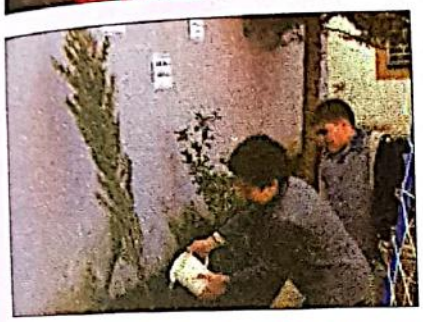

شرکت در هیئت‌ها و مراسم مذهبی، کلاس‌های انس با قرآن، حضور در مجالس و کلاس‌های آموزشی دینی، امور خیریه و کمک به همنوعان

مشارکت‌های اجتماعی

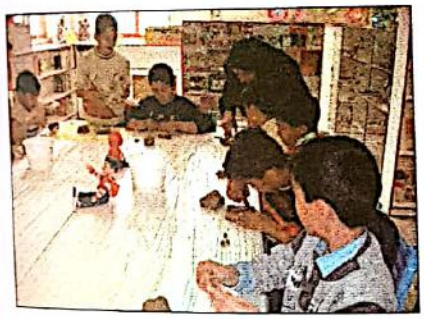

دید و بازدید اقوام و دوستان، حضور در انجمن‌های مختلف و قبول مسئولیّت‌های اجتماعی مانند بسیج، سازمان جوانان هلال احمر و . . .

هنر و سرگرمی

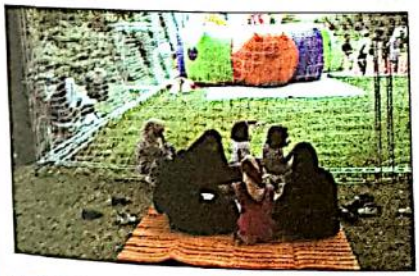

انجام‌دادن فعّالیت‌های هنری مانند طرّاحی، خطّاطی، نقّاشی، هنرهای دستی، سفالگری، نمایش، نویسندگی و موسیقی

شرکت در کلاس‌های آموزشی هنری، بازدید از نمایشگاه‌های هنری، پرورش گل و گیاه، رفتن به تئاتر و سینما

سیر و سفر

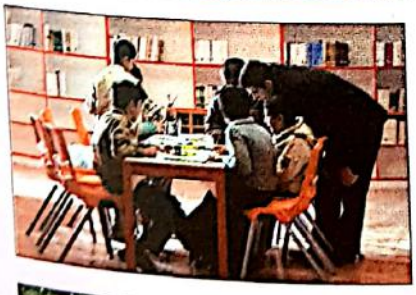

زیارت مکان‌های مقدّس، حرم اهل بیت(ع) و امامزاده‌ها، سفر به شهرها و روستاها، بازدید از موزه‌ها و بناهای تاریخی، رفتن به بوستان‌ها و گردشگاه‌ها، شرکت در اردوهای تفریحی و سیاحتی.

مطالعه و مهارت‌آموزی

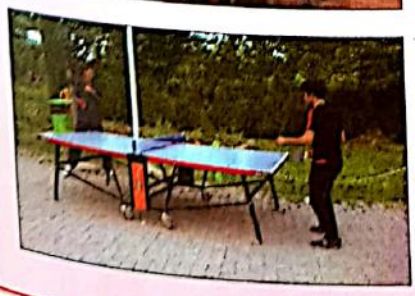

مطالعه‌ی کتاب‌های سودمند، مجلّات و روزنامه‌ها و شرکت در کلاس‌های مهارت‌آموزی (مانند خیّاطی، آشپزی، زبان خارجی، رایانه، تایپ و . . .)

بازی و ورزش

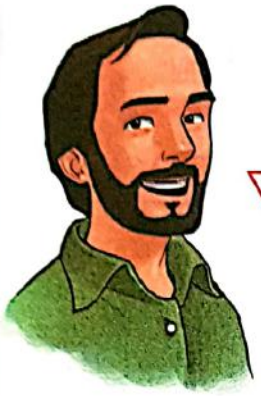

بازی‌های دوستانه و محلّی، شرکت در کلاس‌های ورزشی و بدن‌سازی، حضور در ورزشگاه‌ها و تماشای مسابقات، بازی‌های فکری و بازی‌های رایانه‌ای

Scanned by CamScanner

برای دانلود گام به گام های دروس دیگر به Hamkelasi.ir مراجعه کنید

شما می‌توانید برای اوقات فراغت خود، فردی یا گروهی برنامه‌ریزی کنید؛ مثلاً بعضی از کارها مانند مطالعه یا حل کردن جدول، ساختن کاردستی، پرورش حیوانات یا جمع‌آوری مجموعه‌های سنگ، تمبر و نظایر آن را ممکن است به تنهایی انجام دهید؛ امّا برای رفتن به سفرهای زیارتی یا دیدار اقوام یا رفتن به گردشگاه‌ها با خانواده و دوستانتان همراهی کنید.

برای پر کردن اوقات فراغت، علاوه بر علاقه‌مندی‌های خودمان، شرایط و امکانات را هم در نظر بگیریم. ممکن است در محلّ زندگی ما برخی از امکانات نباشد یا پول کافی برای دسترسی به آنها نداشته باشیم. در این صورت بهتر است از روش‌های دیگری استفاده کنیم که با امکانات و هزینه‌ی کمتری قابل اجرا است.

فعّالیت ۲

با راهنمایی معلّم، یک جدول هفتگی برای زمان حال یا ایّام تابستان طرّاحی کنید و در جلوی هر یک از روزهای هفته، برنامه‌های خود را بنویسید و آن را به معلّم نشان بدهید.

فعّالیت ۳

فکر کنید و چند شیوه‌ی خوب و جالب برای پر کردن اوقات فراغت پیشنهاد کنید که کمترین هزینه و امکانات را نیاز داشته باشد. مطالعه - حل کردن جدول - ساخت کاردستی - پرورش حل و گیاه یا حیوانات خانگی که نگهداری آن از لحاظ بهداشتی مشکل نباشد - جمع آوری مجموعه‌ها جالب (کلسیون) - سفر -

بازی‌های قدیمی

با گذشت زمان به تدریج شیوه‌های گذران اوقات فراغت تغییر کرده است. در هر دوره‌ی تاریخی، گروه‌های مختلف مردم، شیوه‌های متفاوتی برای اوقات فراغت خود داشته‌اند.

برای مثال در گذشته‌ی نه‌چندان دور، مردم با شرکت در مراسم و جشن‌ها، شرکت در مسابقات زورآزمایی و تیراندازی، مجالس نقّالی و بازی‌های گروهی خود را سرگرم و اوقات فراغت خود را پر می‌کرده‌اند. بعضی از این بازی‌ها و سرگرمی‌ها تا امروز بین مردم باقی مانده است.

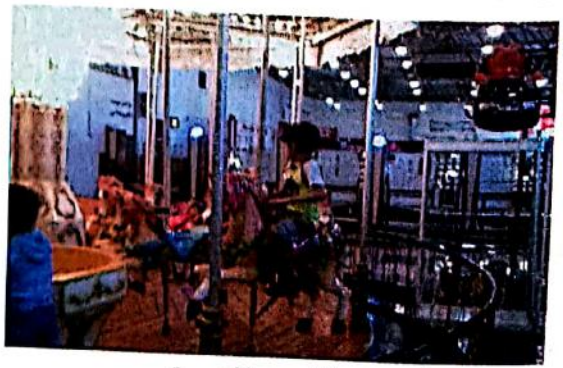

شهربازی و وسایل متحرّک برقی

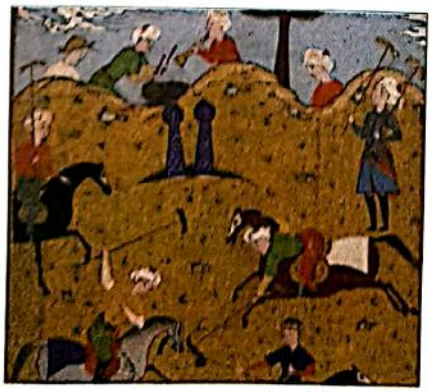

چوگان بازی قدیم

Scanned by CamScanner

فعالیت ۴: نداشتن فرصت برای انجام متوازن دیگر فعالیت های زندگی از دست رفتن فرصت بودن در کنار خانواده و لذت بردن از گفت گو با آن ها

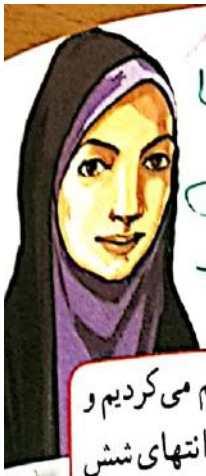

مادر مریم درباره‌ی یکی از بازی‌های دوره‌ی نوجوانی خودش توضیح می‌دهد.

خستگی در برخی از بازی ها - مشکلات جسمانی از ضعف بینایی - ضعف درسی - پرخاشگری به علت آموزش

آیا شما تاکنون نام بازی‌هایی چون قایم باشک(قایم موشک)، نون بیار کباب ببر، عموزنجیرباف، الک و دولک، بادبادک‌بازی و طناب‌بازی را شنیده‌اید یا در این بازی‌ها شرکت کرده‌اید؟ این بازی‌ها از گذشته تاکنون در بیشتر نواحی ایران رایج بوده است.

در گذشته، بچّه‌ها بیشتر بازی‌های گروهی انجام می‌دادند. این بازی‌ها اغلب جنبه‌ی حرکتی یا قدرتی داشتند. امروزه بازی‌های رایانه‌ای بین بچّه‌ها رواج پیدا کرده است.

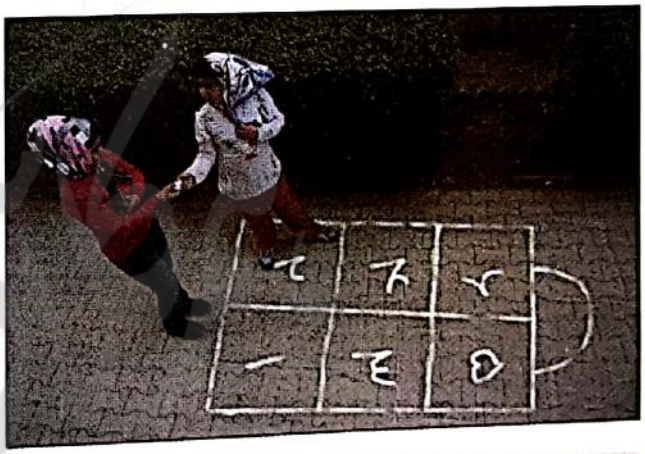

ما روی زمین، مستطیلی رسم می‌کردیم و آن را شش قسمت می‌کردیم. در انتهای شش قسمت یک نیم دایره می‌کشیدیم که نشانه‌ی جهنم بود.

بعد، از خانه ی یک شروع می‌کردیم و سنگ را در آن می‌انداختیم و با یک پا به صورت لی‌لی، سنگ را از همه‌ی خانه‌ها عبور می‌دادیم.

بعد از پایان همه‌ی خانه‌ها باید چشم‌هایمان را می‌بستیم و بدون پا گذاشتن روی خط و جهنم از همه‌ی خانه‌ها عبور می‌کردیم.

هر وقت سنگ روی خط قرار می‌گرفت یا از خانه خارج می‌شد، نوبت فرد دیگر بود که بازی را ادامه بدهد.

برای دانلود گام به گام های دروس دیگر به Hamkelasi.ir مراجعه کنید

فعالیت ۴

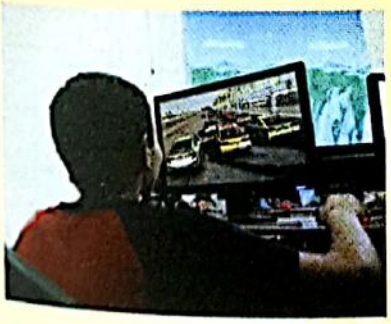

گفت‌وگو کنید: به نظر شما استفاده‌ی زیاد از بازی‌های رایانه‌ای ممکن است چه ضررهایی داشته باشد؟

فعالیت ۵

با پدربزرگ یا مادربزرگ یا یک نفر از افراد سالخورده‌ی فامیل مصاحبه کنید و از او بخواهید درباره‌ی چگونگی گذراندن اوقات فراغت در گذشته برای شما صحبت کند. گفته‌های او را بنویسید و به کلاس بیاورید.

تفریح در مدرسه و جشن های بزرگ و قدیمی - مراسم زورآزمایی و کشتی و تیراندازی - مجالس نقالی - بازی های گروهی

فعالیت ۶

نام چند بازی محلّی را از بزرگ‌ترها پرس‌وجو کنید و چگونگی انجام دادن آن را در کلاس تعریف کنید و نمایش دهید.

قایم باشک - نون بیار کباب ببر - عموزنجیرباف - الک و دولک - بادبادک بازی - طناب بازی

Scanned by CamScanner

را شامل شود ، شامل همه ی رشته ها ورزشی ، فعالیت های بدنی و کارگاه های هنری باشد.

مکان‌های عمومی گذران اوقات فراغت

همه‌ی فعّالیت‌های مربوط به اوقات فراغت در منزل انجام نمی‌شود. ما برای بسیاری از فعّالیت‌ها از مکان‌های عمومی استفاده می‌کنیم.

- کتابخانه‌های عمومی
- کتابخانه‌های مدارس
- سالن‌های تئاتر و سینما
- نمایشگاه‌ها
- بوستان‌ها (پارک‌ها)
- مجموعه‌های شهربازی
- اردوگاه‌ها
- مجتمع‌های فرهنگی ـ هنری
- باشگاه‌ها و سالن‌های ورزشی
- موزه‌ها (گنجینه‌ها)
- فرهنگسراها
- نگارخانه‌ها
- مساجد (پایگاه‌های مقاومت بسیج، کتابخانه‌ی مساجد، کلاس‌های آموزشی، کانون‌های فرهنگی ـ هنری)

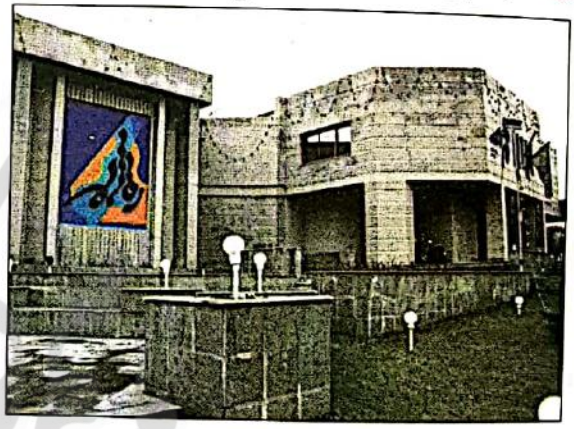

فرهنگسرا

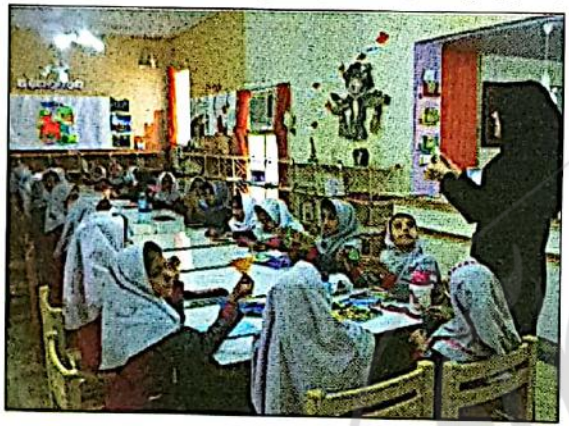

کانون پرورش فکری کودکان و نوجوانان

برای دانلود گام به گام های دروس دیگر به Hamkelasi.ir مراجعه کنید

فعالیت ۷

به چند گروه تقسیم شوید و همفکری کنید. در محلّ زندگی شما چه امکانات عمومی برای گذران اوقات فراغت وجود دارد؟ پرس‌وجو کنید و نام و نشانی آنها را بنویسید. کتابخانه های عمومی در سراسر شهر - پارک و استخر آبی - سینما - شهربازی ها - پارک ها و فضا های سبز - سالن های ورزشی - کانون های پرورش فکری کودکان و نوجوانان - پایگاه های بسیج - دارالشفا اسلامی

فعالیت ۸

فرض کنید قرار است مسئولان شهری یا روستایی در محلّ زندگی شما امکاناتی برای گذراندن اوقات فراغت نوجوانان فراهم کنند و از شما خواسته‌اند اظهارنظر کنید. چه پیشنهادهایی می‌دهید؟

فرصت رسانی در همه روزهای هفته و در ساعت های مناسب و طولانی انجام بپذیرد. برای همه رده های سنی

رفتارهای مناسب در مکان‌های عمومی گذران اوقات فراغت

مکان‌های عمومی گذران اوقات‌فراغت به همه‌ی مردم متعلّق است. وظیفه‌ی ما است که در حفاظت از این مکان‌ها و وسایل و امکانات داخل آنها بکوشیم.

هر یک از مکان‌های گذراندن اوقات فراغت، مقرّرات مخصوص به خود را دارد. در این مکان‌ها چه آداب و مقرّراتی را رعایت می‌کنیم؟ برای تهیه بلیط نوبت را رعایت کنیم - از سمت کردن کیف تهیه با حواداران ۷۳ خودداری کنیم و فقط تهیه مورد علاقه‌مان را تشویق کنیم - با نظم و آرامش وارد سالن ها شویم -

Scanned by CamScanner

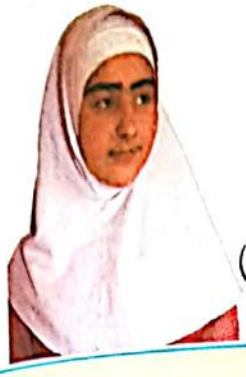

در بوستان‌ها (پارک‌ها)

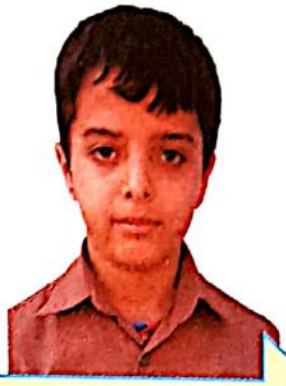

- روی چمن‌ها راه نرویم و فقط از پیاده‌روها استفاده کنیم.
- گل‌ها را نچینیم.
- زباله‌ها را در سطل‌های مخصوص بریزیم.

و...

در ورزشگاه‌ها

- برای تهیه‌ی بلیت، نوبت در صف را رعایت کنیم.
- از مسخره کردن یک تیم یا هواداران آن خودداری، و فقط تیم مورد علاقه‌مان را تشویق کنیم.
- از اموال عمومی حفاظت کنیم.
- با نظم و آرامش به سالن‌ها وارد یا از آنجا خارج شویم.
- با انتظامات یا کارکنان ورزشگاه همکاری کنیم.

و ...

برخی از مؤسسات و سازمان‌هایی که در امور اوقات فراغت فعالیت می‌کنند:

- کانون پرورش فکری کودکان و نوجوانان
- سازمان دانش‌آموزی
- سازمان فرهنگی هنری شهرداری
- وزارت ورزش و جوانان
- سازمان آموزش فنی و حرفه‌ای
- وزارت فرهنگ و ارشاد اسلامی

و ...

برای دانلود گام به گام های دروس دیگر به Hamkelasi.ir مراجعه کنید

فعالیت ۹

به‌طور گروهی، کاربرگه‌ی شماره‌ی ۱۸ را درباره‌ی آداب و مقررات برخی مکان‌های عمومی گذران اوقات فراغت، کامل کنید.

فعالیت ۱۰

اگر به اینترنت دسترسی دارید با راهنمایی و نظارت معلّم به پایگاه اینترنتی یکی از مؤسسات و سازمان‌های جدول بالا بروید و ببینید آیا می‌توانید برنامه‌های قابل استفاده برای خودتان پیدا کنید.

اکنون که این فصل را به پایان رساندید، فکر کنید و بگویید درباره‌ی برنامه‌ی متعادل یا اوقات فراغت چه سؤال‌های دیگری دارید.

Scanned by CamScanner

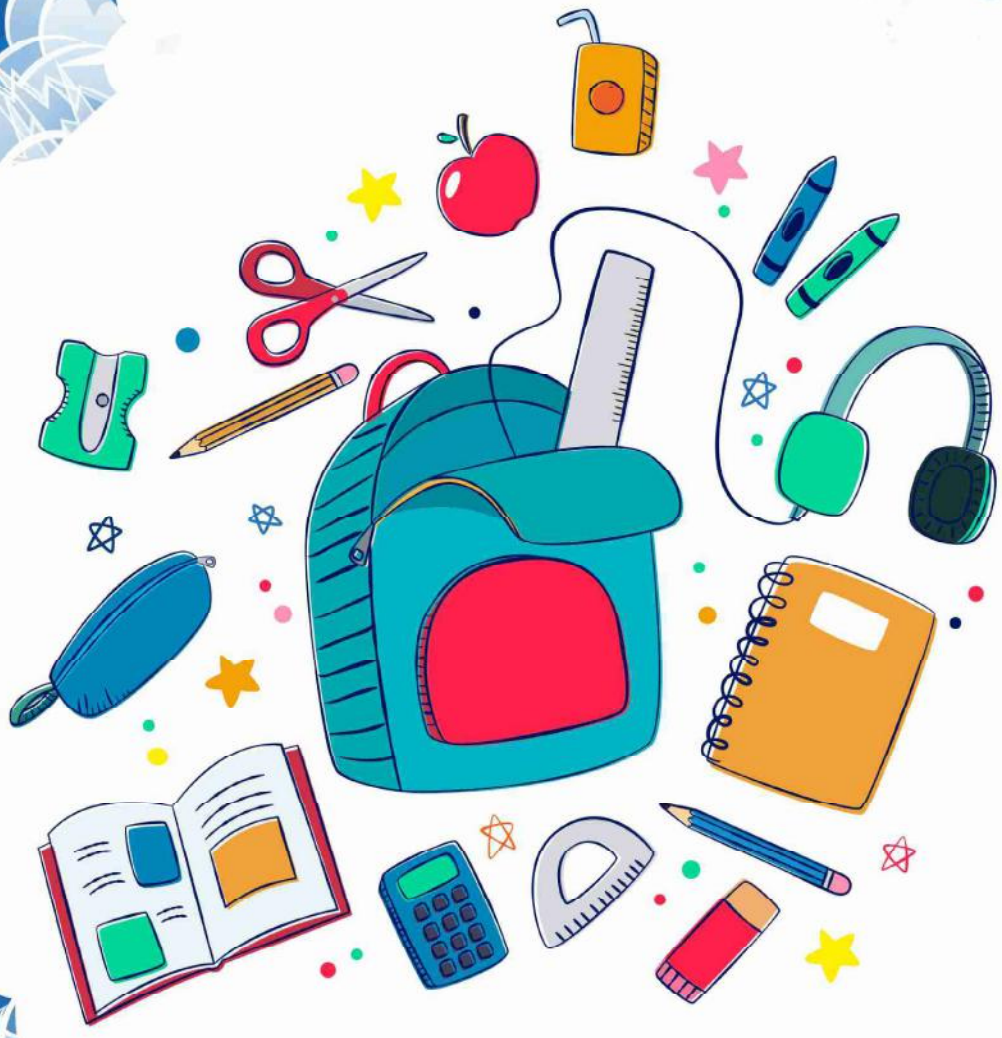

هم کلاسی

Hamkelasi.ir

برای دانلود گام به گام های دروس دیگربه Hamkelasi.ir مراجعه کنید

۸

فصل هشتم

حوزه‌های موضوعی

منابع و فعّالیت‌های اقتصادی

فرهنگ و هویت

زمان، تداوم، تغییر

نظام اجتماعی

مکان و فضا

پوشاک ما

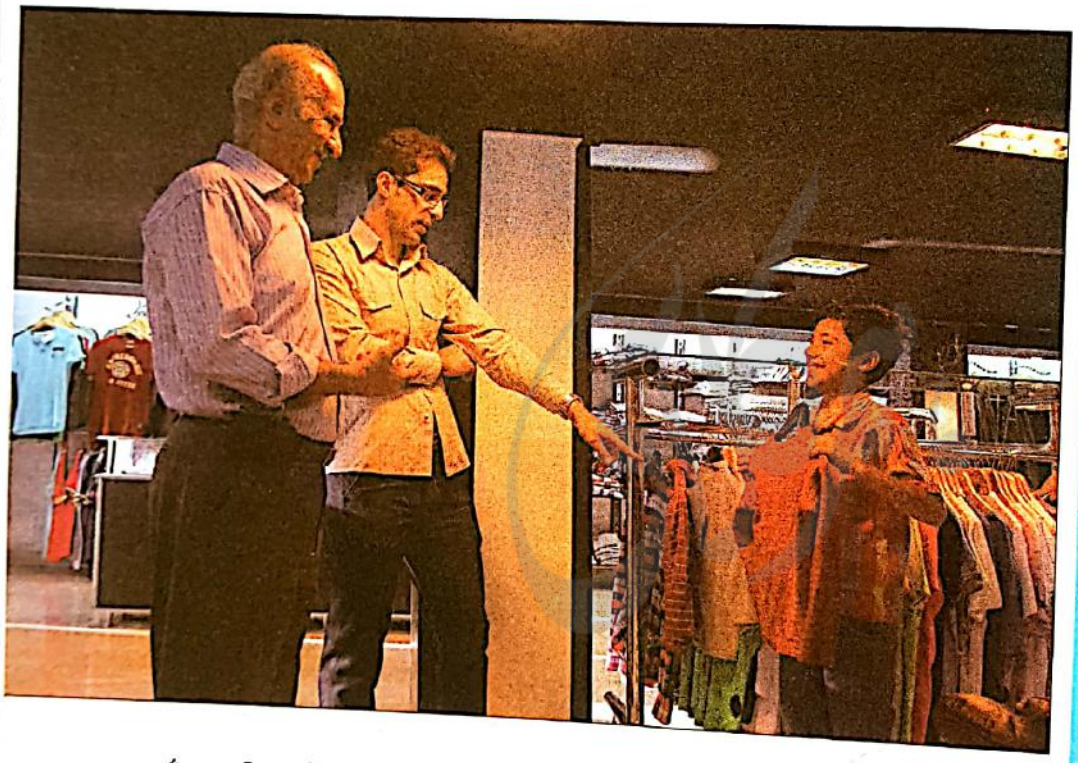

آیا شما برای رفتن به مدرسه لباس مخصوصی به تن می‌کنید؟ روپوش یا لباس مدرسه‌ی شما چه رنگی است و چه مشخّصاتی دارد؟ آیا گروه‌های اجتماعی دیگری را می‌شناسید که لباس مخصوصی داشته باشند؟

وقتی با پدر و مادر و یا دیگر اعضای خانواده برای خرید لباس به فروشگاه می‌روید، چگونه لباس مورد نظر خودتان را انتخاب می‌کنید؟ راستی پوشاک مورد نیاز ما چگونه تولید می‌شود و به دست ما می‌رسد؟

موضوع این فصل کتاب، پوشاک است. امید است شما با آموختن مطالب این فصل و انجام‌دادن فعّالیت‌های آن، پاسخ پرسش‌های خودتان را پیدا کنید.

Scanned by CamScanner

درس ۱۵

انواع لباس

گروه‌ها، فعّالیت‌های اجتماعی و انواع لباس

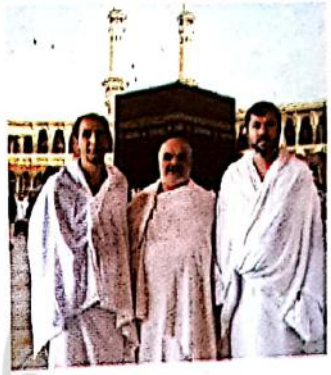

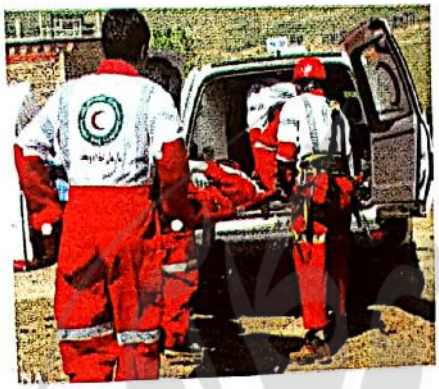

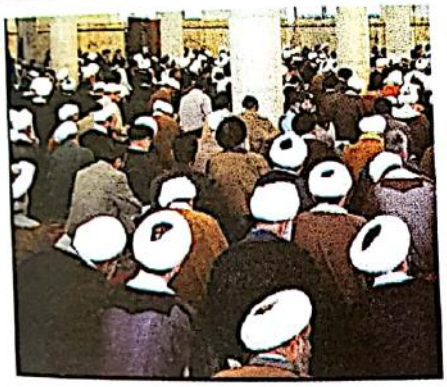

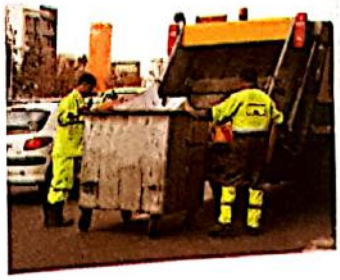

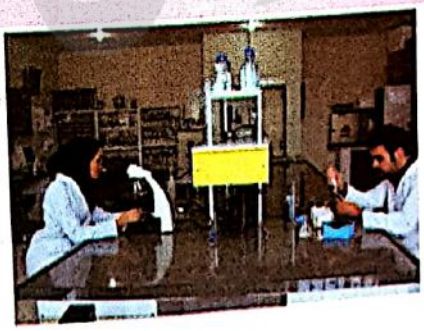

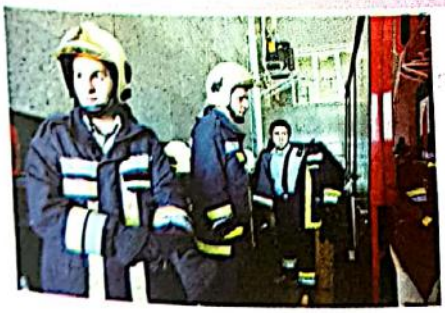

به این عکس‌ها توجّه کنید. هر یک از این لباس‌ها، کدام گروه اجتماعی یا شغلی یا کدام فعّالیت‌ها یا مراسم را نشان می‌دهد؟

گروه اجتماعی

گروه شغلی

برای دانلود گام به گام های دروس دیگر به Hamkelasi.ir مراجعه کنید.

آیا تاکنون دقّت کرده‌اید که ما در موقعیت‌های مختلف، لباس‌های مختلفی به تن می‌کنیم؟ برای مثال لباس منزل ما با لباس مدرسه و با لباسی که در مهمانی می پوشیم، فرق دارد. وقتی می‌خواهیم ورزش کنیم از لباس‌های ورزشی یا لباس‌های راحت استفاده می‌کنیم. بعضی از لباس‌ها را نیز در مراسم مختلف اجتماعی می‌پوشیم؛ برای مثال در مراسم عزاداری برای حضرت اباعبدالله امام حسین (ع) لباس سیاه بر تن می‌کنیم.

گروه‌های مختلف اجتماعی و شغلی نیز لباس‌های بخصوصی به تن می‌کنند. لباس‌های این گروه‌ها بسته به کار و نقش آنها در اجتماع، متفاوت است. ما می‌توانیم از روی لباس این گروه‌ها پی ببریم که شغل و حرفه‌ی این افراد چیست یا چه خدمتی به اجتماع می‌کنند.

Scanned by CamScanner

برای دانلود گام به گام های دروس دیگربه Hamkelasi.ir مراجعه کنید

فعالیت ۱

همفکری کنید و به جز مواردی که در تصویرها می‌بینید، سه گروه اجتماعی یا شغلی دیگر نام ببرید که لباس مخصوصی به تن می‌کنند و بگویید لباس‌های هر گروه چه ویژگی‌هایی دارد.

نیروهای انتظامی و ارتش - آشپزها و گارسون‌ها و رستوران‌ها - مهمانداران هواپیماها - خلبان‌ها - ملوان‌ها -

آب و هوا و انواع لباس

لباس‌های هر گروه بنا به استفاده و کاربرد آن‌ها طراحی شده همچنین رنگ و جنس آن‌ها نیز در نوع فعالیت آن‌ها تاثیر دارند.

در فصل‌های مختلف سال نیز لباس‌های ما متفاوت است. در زمستان بیشتر چه نوع لباس‌هایی می‌پوشیم؟ پوشاک ما در تابستان و زمستان چه تفاوت‌هایی با هم دارد؟ با توجه به گرم یا سرد بودن هوا لباس‌ها از لحاظ رنگ، جنس متفاوت هستند.

چرا در زمستان بیشتر از رنگ‌های تیره و در تابستان از رنگ‌های روشن استفاده می‌کنیم؟ به علت جذب نور خورشید

پوشاک مردم در نواحی مختلف آب و هوایی از نظر شکل، جنس و رنگ با هم فرق می‌کند. در سال‌های گذشته خواندید که در کشور عزیز و پهناورمان ایران، تنوّع آب‌وهوایی وجود دارد؛ یعنی نوع آب و هوا در همه جا یکسان نیست. در بعضی جاها آب و هوا گرم و خشک، در بعضی جاها سرد، در بعضی مکان‌ها گرم و مرطوب و در بعضی نواحی معتدل است.

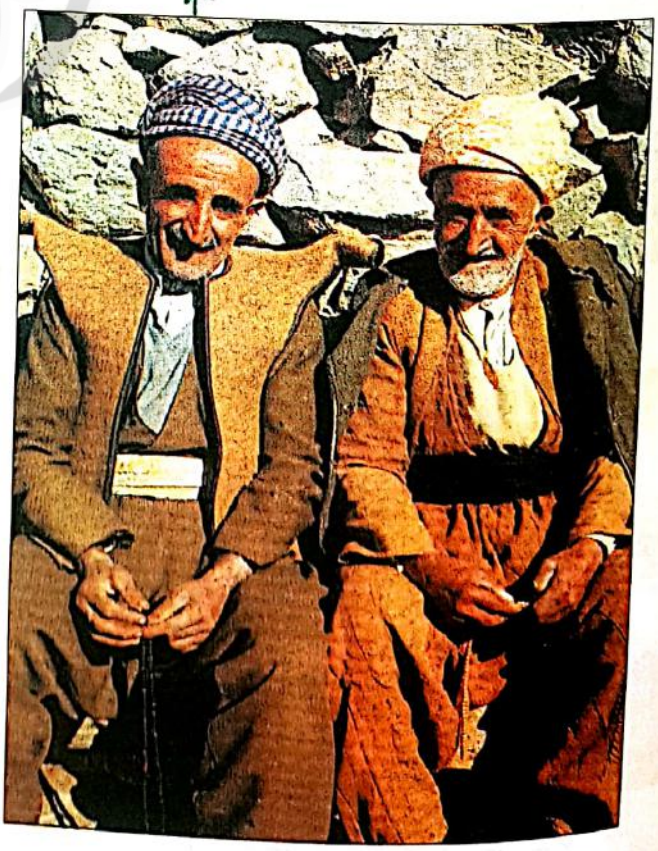

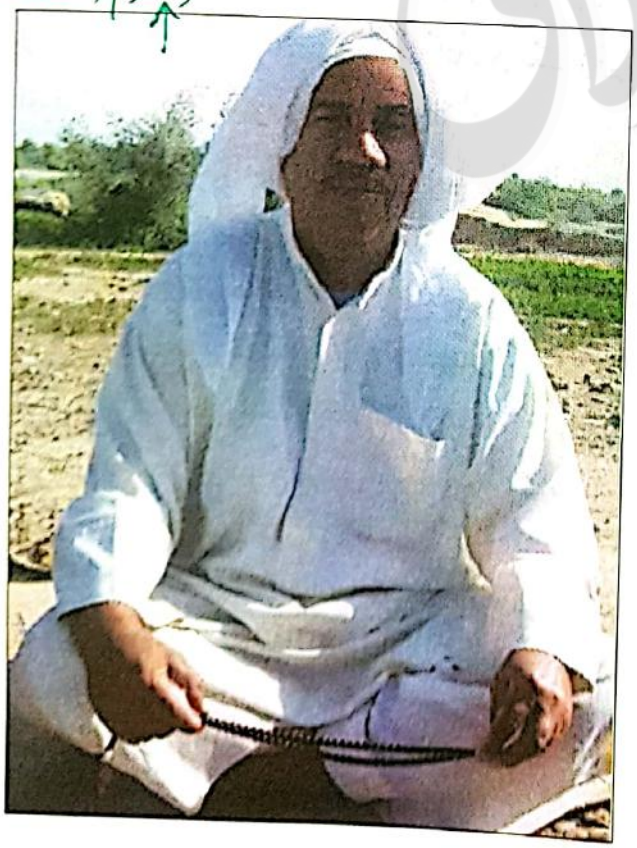

به این عکس‌ها توجّه کنید. آیا می‌توانید با توجّه به نوع پوشاک، حدس بزنید که آب‌وهوای ناحیه‌ای که این افراد در آن زندگی می‌کنند، چگونه است؟

کوهستانی و سرد است

گرم و خشک است

Scanned by CamScanner

برای دانلود گام به گام های دروس دیگر به Hamkelasi.ir مراجعه کنید

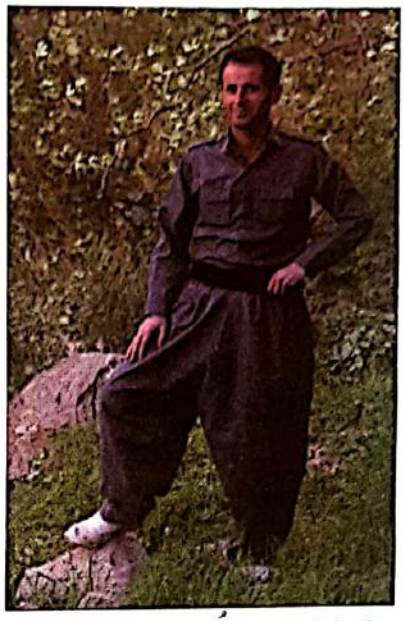

لباس مرد کُرد

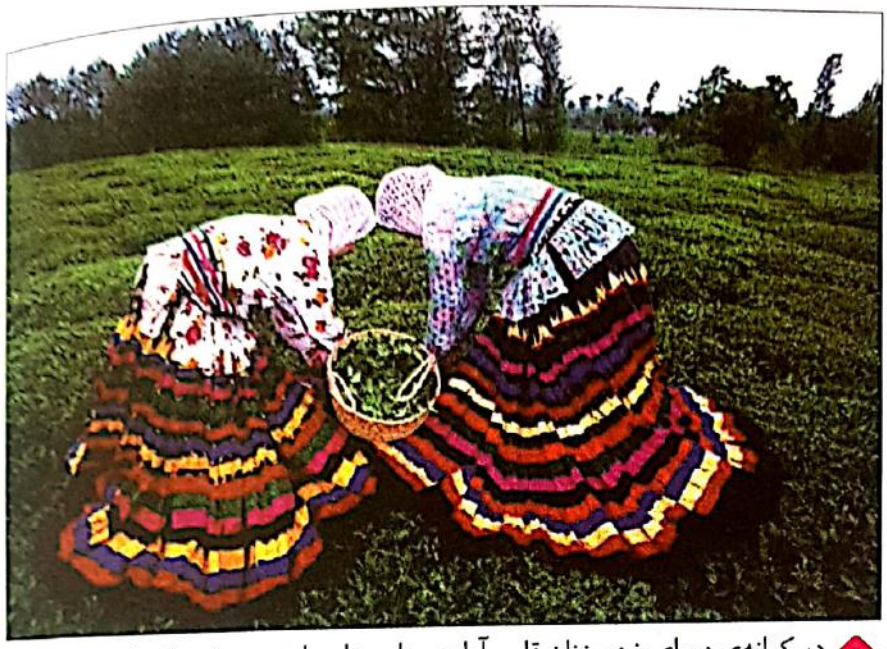

در کرانه‌ی دریای خزر، زنان قاسم‌آبادی، دامن‌های بلند می‌پوشند که تا روی کفش می‌افتد و با نوارهای رنگی تزیین شده است. پهنای دامن گاه بیش از ده متر است.

لباس‌های محلّی

در کشور پهناور ما اقوام مختلفی مانند فارس، ترک، لر، گیلک، کرد، بلوچ و . . . زندگی می‌کنند. هر یک از این اقوام لباس‌های مخصوص به خود دارند.

لباس‌های محلّی اقوام ایرانی بسیار زیبا است. البتّه این لباس‌ها در گذشته بیشتر مورد استفاده قرار می‌گرفته است به‌طوری که در قدیم هر کس از روی شکل لباس فرد دیگر می‌توانست حدس بزند که او اهل کدام منطقه‌ی ایران است.

امروزه لباس‌های محلّی اغلب در مراسم یا جشن‌های خاص پوشیده می‌شوند. این عکس‌ها، چند نمونه از لباس‌های محلّی اقوام مختلف را نشان می‌دهد.

اگر روزی سری به یک «**موزه‌ی مردم‌شناسی**» بزنید در آنجا می‌توانید انواع لباس‌های محلّی را مشاهده کنید.

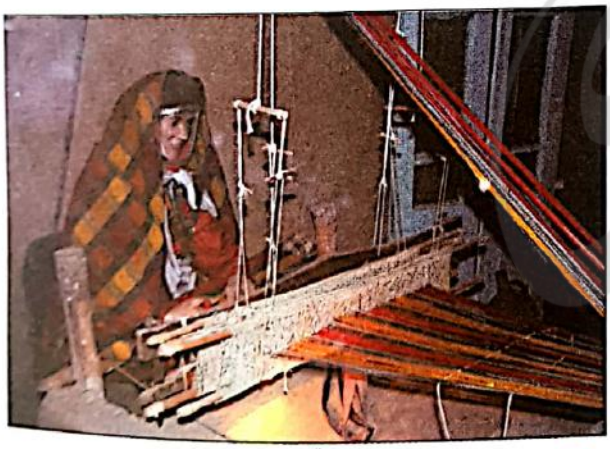

مجسّمه‌ای با لباس‌محلّی در موزه‌ی مردم‌شناسی

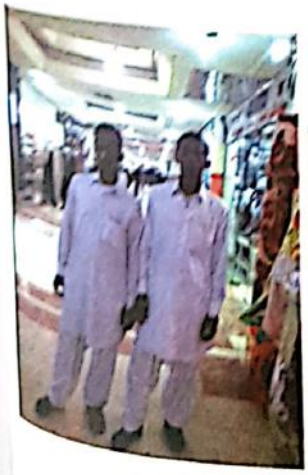

لباس مرد بلوچ

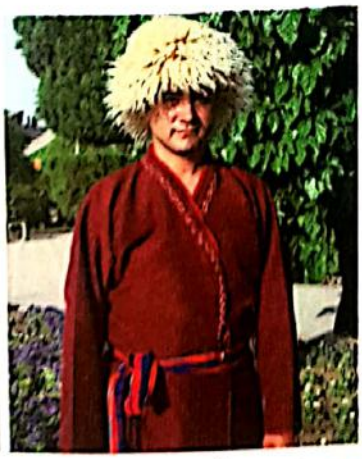

لباس‌محلّی مردم ترکمن

Scanned by CamScanner

برای دانلود گام به گام های دروس دیگربه Hamkelasi.ir مراجعه کنید

فعّالیت ۲

شما در کدام استان زندگی می‌کنید؟ از بزرگ‌ترها درباره‌ی لباس محلّی استان خودتان پرس‌وجو کنید و بگویید لباس مردان و زنان چه ویژگی‌هایی دارد؟ اگر لباس محلّی استان خود یا عکس آن را دارید به کلاس بیاورید.

فعّالیت ۳

به نظر شما چرا لباس‌های محلّی را در موزه‌ی مردم‌شناسی حفظ و نگهداری می‌کنند؟ زیرا نشان دهنده فرهنگ، ملیت و قومیت و تمدن مردم کشور ما هستند، فرهنگ گذشته و تاریخ مملکت ما

پوشاک ایرانیان در گذشته

در دوره‌های مختلف تاریخی، پوشاک مردم تغییراتی کرده است. البتّه در زمان‌های گذشته نیز گروه‌های مختلف اجتماعی مانند شاهزادگان، روحانیون، نظامیان و . . . لباس‌های مخصوص به خود می‌پوشیدند.

این عکس‌ها چند نمونه لباس را در دوران‌های مختلف تاریخی نشان می‌دهد. برخی از جلوه‌های لباس‌ها طیّ زمان همچنان ثابت مانده، و برخی از آنها تغییراتی کرده‌اند.

برای مثال اگر در تصاویر دوره‌های مختلف تاریخی دقّت کنیم، می‌بینیم که مردان همواره سرپوش داشته‌اند و این سرپوش تاج، انواع کلاه، عمّامه، دستار و مانند آن بوده است.

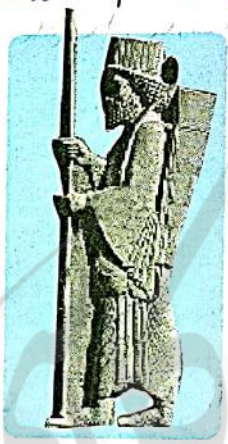

لباس مردان در دوره‌ی هخامنشی

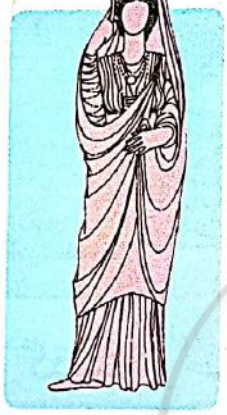

طرحی از پیراهن‌های زنان در دوره‌ی اشکانی

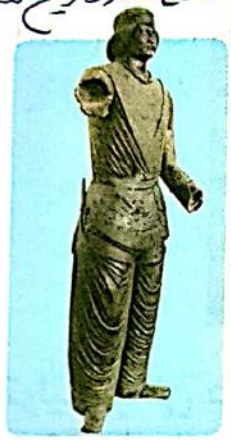

مجسّمه‌ی مرد اشکانی با کلاه و شلوار گشاد تا روی پا

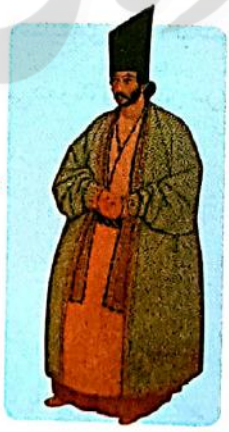

تصویر مردی با کلاه نادری

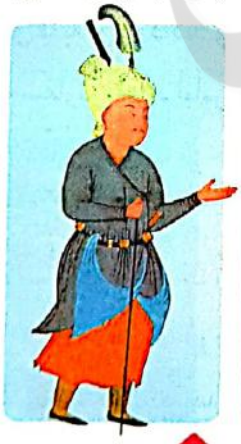

لباس مردان در دوره‌ی صفویه

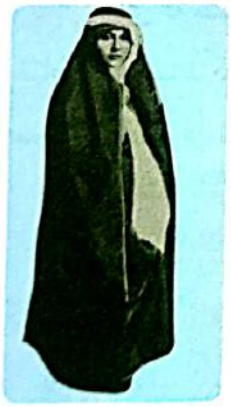

لباس زنان در دوره‌ی قاجار

فعّالیت ۴

کاربرگه‌ی شماره‌ی ۱۹ «بررسی لباس‌های تاریخی» را در منزل انجام دهید.

Scanned by CamScanner

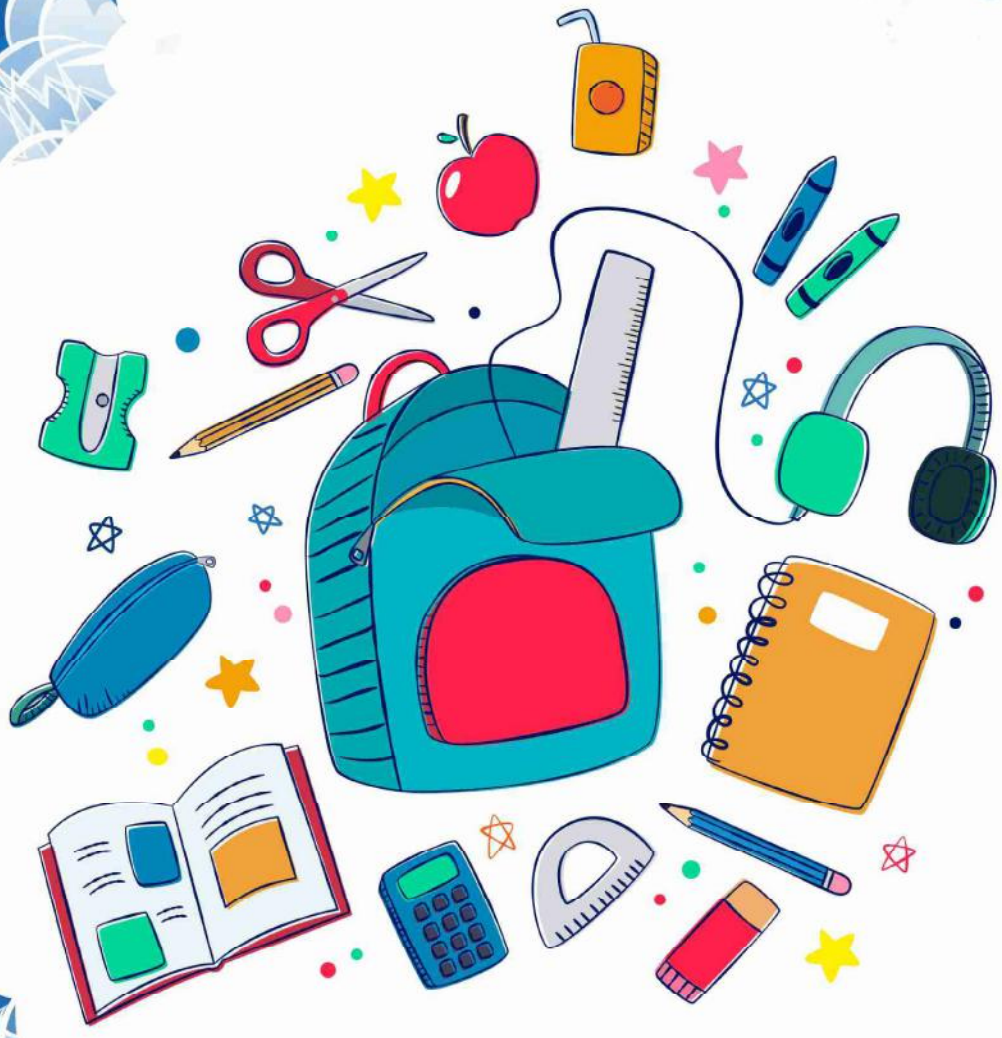

هم کلاسی

Hamkelasi.ir

درس ۱۶

لباس از تولید تا مصرف

برای دانلود گام به گام های دروس دیگر به Hamkelasi.ir مراجعه کنید

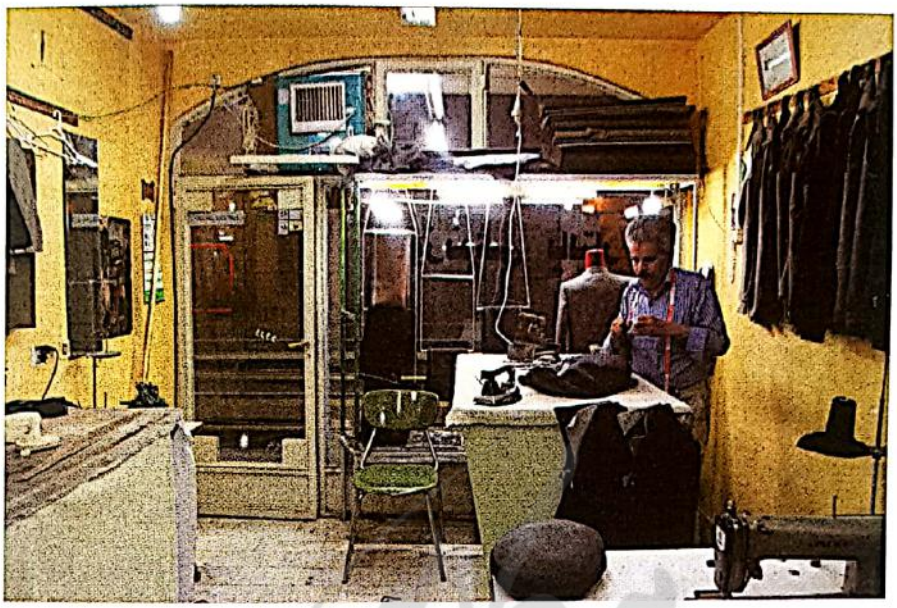

تولید لباس در گذشته و حال

در گذشته‌ی نه چندان دور، بیشتر مردم برای تهیه‌ی لباس به خیّاط مراجعه می‌کردند و خیّاط نیز اندازه‌ی آنها را می‌گرفت و با پارچه‌ای که مشتری‌ها به او می‌دادند و به سلیقه‌ی آنها، لباسی برایشان می‌دوخت. اگرچه امروزه نیز در هر شهری، خیّاط‌هایی هستند که به سفارش افراد لباس می‌دوزند و مزدی دریافت می‌کنند، بیشتر مردم، پوشاک مورد نیاز خود را به صورت آماده از فروشگاه‌های مختلف می‌خرند.

با گذشت زمان و افزایش جمعیت، چون دیگر یک یا چند خیّاط نمی‌توانستند نیازهای تعداد زیادی از مردم را برآورده کنند، کم کم کارگاه‌های تولید لباس به‌وجود آمد. در این کارگاه‌ها انواع لباس به تعداد زیاد تولید می‌شود.

به تولید یک کالا به یک شکل و به تعداد زیاد، «**تولید انبوه**» می‌گویند. امروزه کارگاه‌های تولید لباس، تولید انبوه دارند. به عکس‌های صفحه‌ی بعد توجّه کنید.

محصولات کشاورزی - کفش - لوازم آشپزخانه و منزل (مثل سفالی)

فعالیت ۱

فکر کنید و چند کالا یا محصول دیگر نام ببرید که در گذشته به تعداد کم و توسّط یک نفر تولید می‌شد؛ امّا امروزه به صورت انبوه در کارگاه‌ها و کارخانه‌ها تولید می‌شود.

Scanned by CamScanner

برای دانلود گام به گام های دروس دیگربه Hamkelasi.ir مراجعه کنید

تولید انبوه

یک کارگاه تولیدی برای دوختن لباس به پارچه نیاز دارد. پارچه از نخ درست می‌شود. نخ ممکن است طبیعی یا مصنوعی باشد. پس از تولید نخ در کارخانه‌های نخ‌ریسی، نخ‌ها به کارخانه‌ی پارچه‌بافی (نسّاجی) فرستاده می‌شود.

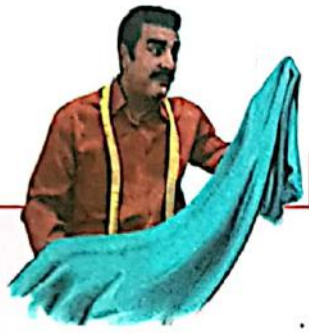

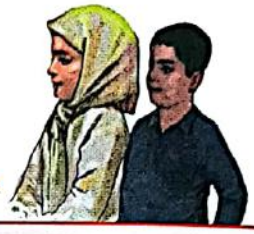

در ایران، تعداد زیادی کارخانه‌ی نسّاجی وجود دارد. بخش دیگری از پارچه‌های مورد نیاز از خارج از کشور وارد می‌شود.

این همه لباس چگونه تولید می‌شود و چگونه به دست ما می‌رسد؟

صاحبان کارگاه‌های تولید لباس، پارچه را از «**عمده‌فروشان**» خریداری می‌کنند.

در هرکارگاه تولیدی لباس، تعدادی افراد مشغول به کار هستند. تعداد کارکنان کارگاه‌های کوچک کمتر است امّا کارگاه‌های بزرگ ممکن است ده‌ها نفر نیروی کار داشته باشند. در این کارگاه‌ها هر یک از افراد مهارت خاصّی دارند و بخشی از کار تولید را انجام می‌دهند.

«برش کار» از روی الگوهایی که دارد، پارچه‌ها را می‌برد. الگو در اندازه‌های مختلف تهیّه می‌شود. اندازه‌ها معمولاً با شماره مشخّص شده است. اندازه‌های کوچک، بزرگ و متوسّط برای افراد با قد و اندازه‌های مختلف به کار می‌رود.

سپس هر یک از خیّاط‌هایی که در کارگاه هستند، یک بخش از لباس را می‌دوزند؛ برای مثال یک نفر فقط آستین می‌دوزد و لباس‌ها را به دیگری می‌دهد. نفر بعدی یقه‌ها را متّصل می‌کند. فرد دیگری دگمه و زیپ به لباس می‌دوزد.

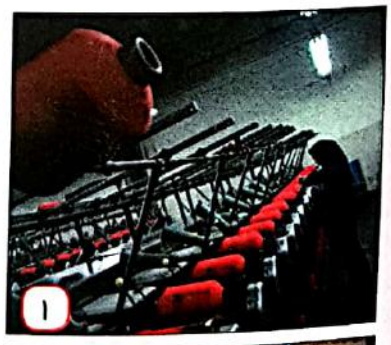
۱

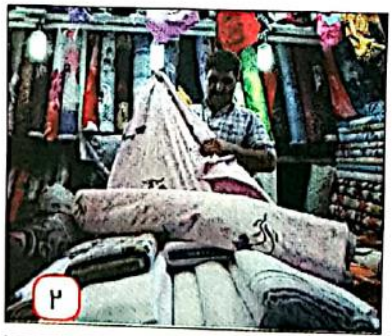
۲

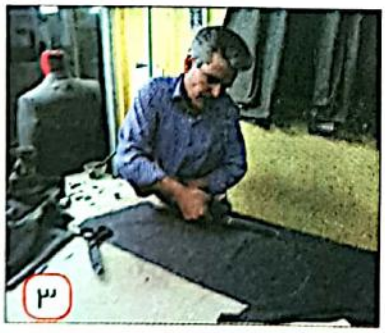
۳

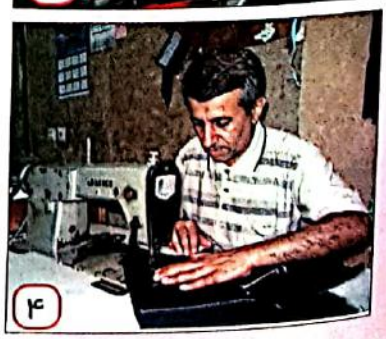
۴

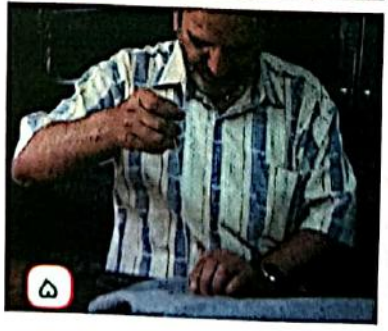
۵

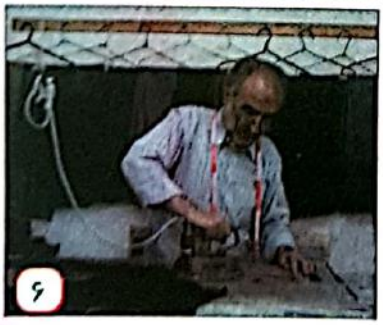
۶

Scanned by CamScanner

برای دانلود گام به گام های دروس دیگربه Hamkelasi.ir مراجعه کنید

در پایان، یک نفر درزهای لباس و جای دوخت‌ها را اتو می‌کند.

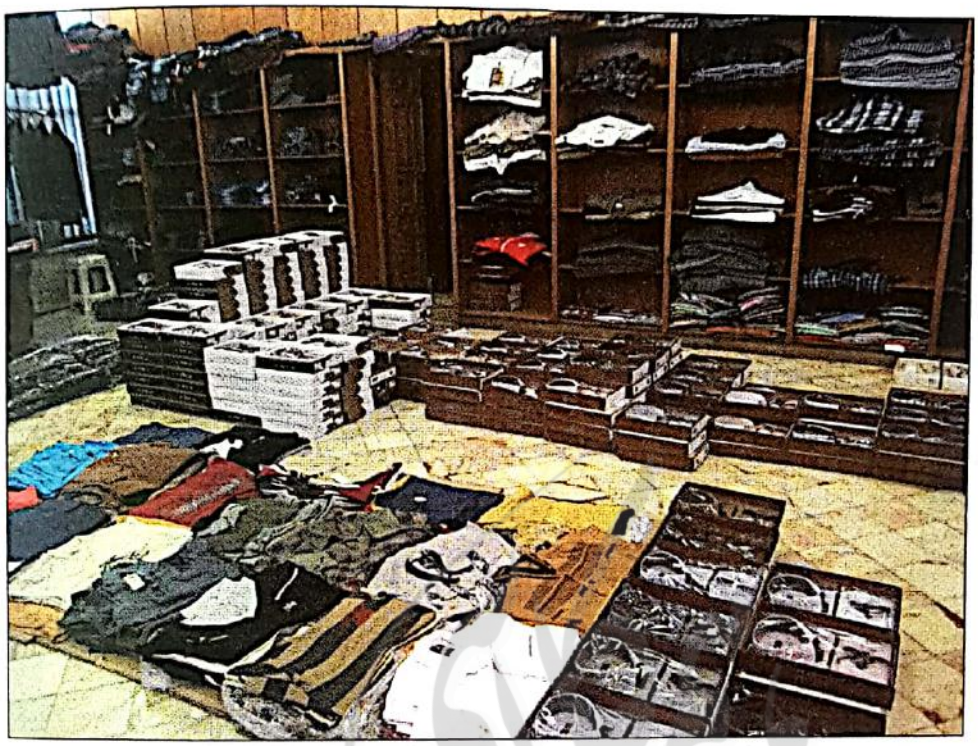

بدین ترتیب در کارگاه همه با یکدیگر همکاری می‌کنند و هر بخش، قسمتی از کار تولید را انجام می‌دهد تا کالا به‌صورت نهایی آماده شود. به مجموعه‌ی این بخش‌ها «**خطّ تولید**» گفته می‌شود.

بدین‌ترتیب در یک کارگاه تولیدی ممکن است روزانه ده‌ها دست لباس دوخته شود.

سپس صاحب کارگاه لباس‌های دوخته شده را به فروشگاه‌ها و مغازه‌ها می‌فروشد و صاحبان فروشگاه‌ها نیز دوباره به کارگاه تولیدی سفارش دوخت می‌دهند.

فعّالیت ۲

مغازه‌دارها، لباس‌ها را با مبلغی بیشتر از آنچه از کارگاه تولیدی خریده‌اند به مردم می‌فروشند؛ چرا؟

این سود برای تامین هزینه‌های نظیر اجاره مغازه، حقوق کارکنان، پرداخت قبوض آب و برق و گاز، و خرج اداره زندگی مزد مغازه دار است.

فعّالیت ۳

فعالیت کاربرگه‌ی شماره‌ی ۲۰ را انجام دهید.

فعّالیت ۴

به همراه معلّم و همکلاسی‌ها از یک کارگاه تولید پوشاک بازدید کنید و گزارشی در این باره بنویسید.

Scanned by CamScanner

برای دانلود گام به گام های دروس دیگربه Hamkelasi.ir مراجعه کنید

خرید لباس

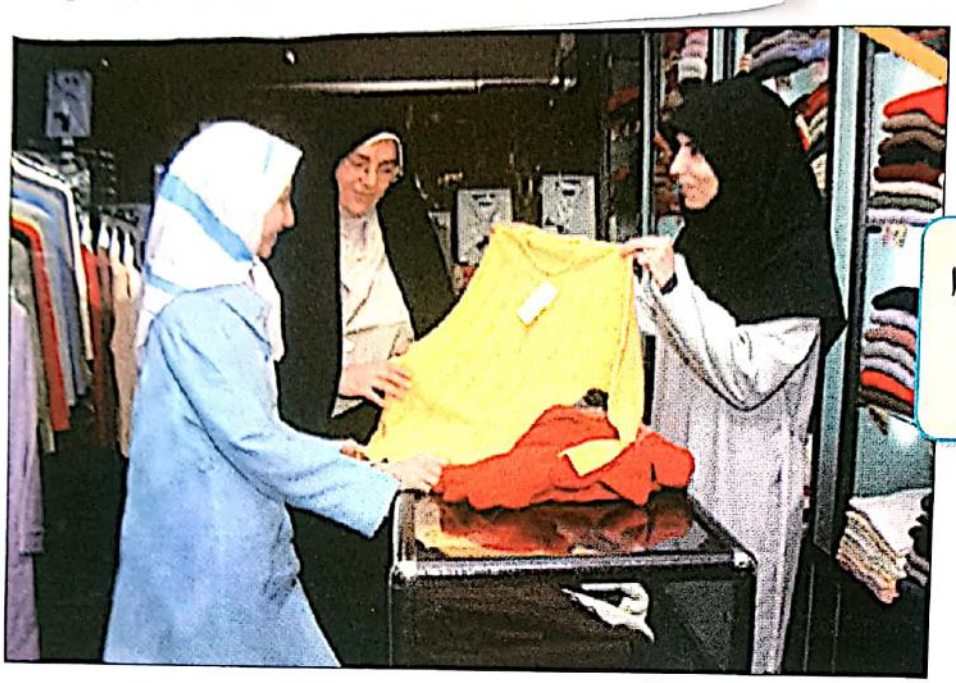

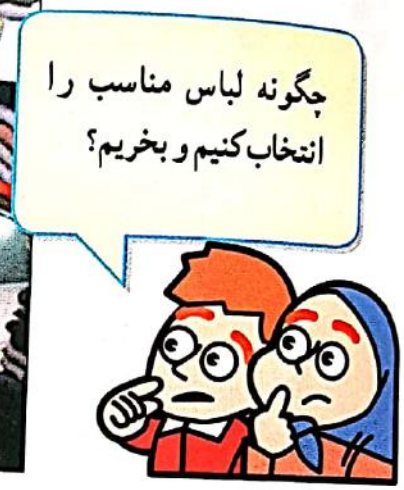

لباسی که انتخاب می‌کنیم، باید با باورهای دینی ما تناسب داشته باشد.

همان‌طور که ما در موقعیت‌های مختلف مانند منزل، مدرسه، محلّ کار، ورزش و مراسم گوناگون، لباس‌های مختلف می‌پوشیم، موقع حضور افراد نامحرم نیز باید لباس مناسب به تن داشته باشیم. **لباس باید پوشش مناسب را برای زن یا مرد مسلمان فراهم کند.** رعایت حجاب و عفاف، موجب وقار و متانت شخص می‌شود.

فعالیت ۵

با راهنمایی معلّم درباره‌ی موضوع حجاب و پوشش مناسب در کلاس گفت‌وگو کنید.

لباسی را که انتخاب می‌کنیم، باید کیفیت خوب و قیمت مناسب داشته باشد.

هنگام خرید باید لباسی را انتخاب کنیم که هم جنس آن خوب باشد و هم از نظر قیمت مناسب باشد؛ یعنی با بودجه‌ی ما تناسب داشته باشد. همان‌طور که در سال چهارم خواندید بودجه یعنی درآمد و هزینه.

بنابراین باید ببینیم مقدار پولی که می‌توانیم برای انجام یک کار یا خرید یک چیز بپردازیم چقدر است. هنگام خرید لباس باید هم پرس‌و جو و قیمت‌ها را با هم مقایسه کنیم و هم ببینیم خانواده چقدر می‌تواند برای لباس مورد نظر ما پول بپردازد.

اکنون به نظر بچّه‌ها درباره‌ی خرید لباس توجّه، و در کلاس گفت‌وگو کنید. نظر شما چیست؟

Scanned by CamScanner

برای دانلود گام به گام های دروس دیگربه Hamkelasi.ir مراجعه کنید

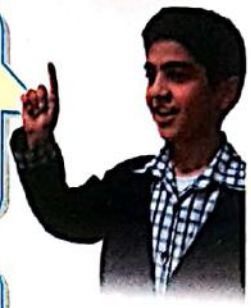

برای خرید لباس دلخواه هم مانند چیزهای دیگر می‌توانیم پول توجیبی‌مان را پس‌انداز کنیم.

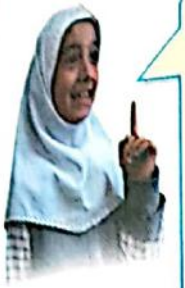

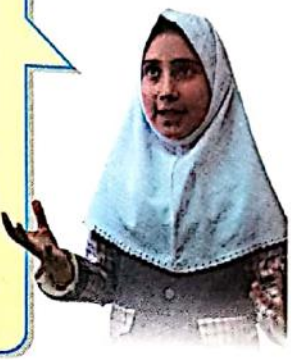

بعضی وقت‌ها هیچ ضرورتی ندارد که لباس نو بخریم. اگر لباس‌های قدیمی هنوز قابل استفاده است چه اشکالی دارد که آنها را بپوشیم؟ ما می‌توانیم حتّی لباس‌های قدیمی را تعمیر کنیم. من امسال روپوش سال گذشته‌ام را پوشیدم و فقط دگمه‌هایش را عوض کردم.

من فکر می‌کنم آراستگی و تمیز بودن لباس مهم است نه پیروی از مد.

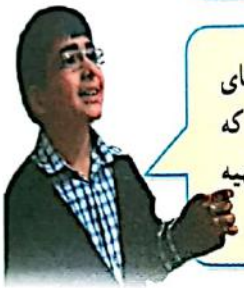

ضمناً ما باید در پاکیزگی و شستن لباس‌هایمان با خانواده همکاری کنیم. من هر شب جوراب‌هایم را می‌شویم.

من ترجیح می‌دهم لباس‌های ایرانی بپوشم؛ یعنی پوشاکی که تولیدکنندگان کشور ما آن را تهیه کرده‌اند.

فعّالیت ۶

در کلاس گفت‌وگو کنید. بعضی بچّه‌ها بدون در نظر گرفتن میزان درآمد خانواده، تقاضای لباس‌های جدید یا گران قیمت می‌کنند. آیا به نظر شما این کار درست است؟ چگونه باید تصمیم‌گیری کرد؟

خیر، زیرا باستی با در نظر گرفتن شرایط موجود و میزان درآمد پدر و مادر و همچنین تقسیم بندی هزینه های مختلف خانواده مثل غذا - مخارج تحصیلات و استاط و ... هزینه‌ای را برای پوشاک قرار داد

فعّالیت ۷

اگر هر یک از کارهای زیر را تاکنون انجام داده‌اید در کلاس تعریف کنید.

- پس‌انداز برای خرید لباس
- همکاری در شست‌وشوی لباس‌هایتان
- استفاده از لباس‌های قدیمی و نخریدن لباس جدید

فعّالیت ۸

فرض کنید مبلغ ۳۰ هزار تومان پس‌انداز کرده‌اید تا با آن پوشاک بخرید؛ با این پول چه می‌خرید و در موقع خرید به چه نکاتی توجّه می‌کنید؟ لباس هایی که ضرورت و اولویت خرید با آن هاست. سعی می‌کنم از طراحی یا offer های مغازه ها یا مدل استفاده کنم، از نظر جنس و کیفیت هم مناسب باشد.

پاسخ را هفته‌ی آینده به کلاس بیاورید.

اکنون که این فصل را به پایان رساندید، روی یک کاغذ بنویسید چه سؤال‌های دیگری درباره‌ی پوشاک دارید؟

Scanned by CamScanner

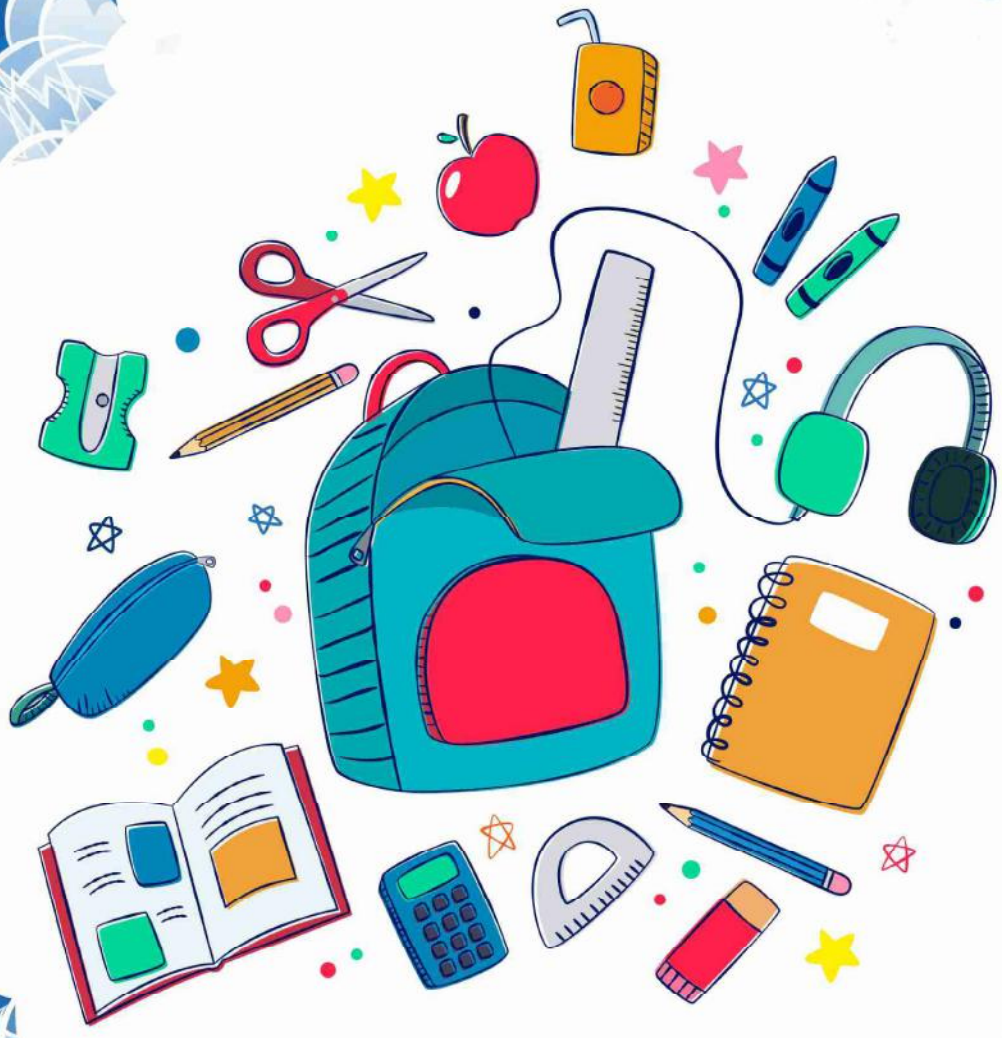

هم کلاسی

Hamkelasi.ir

برای دانلود گام به گام های دروس دیگربه Hamkelasi.ir مراجعه کنید

۸

فصل هشتم

حوزه‌های موضوعی

منابع و فعّالیت‌های اقتصادی

فرهنگ و هویت

زمان، تداوم، تغییر

نظام اجتماعی

مکان و فضا

پوشاک ما

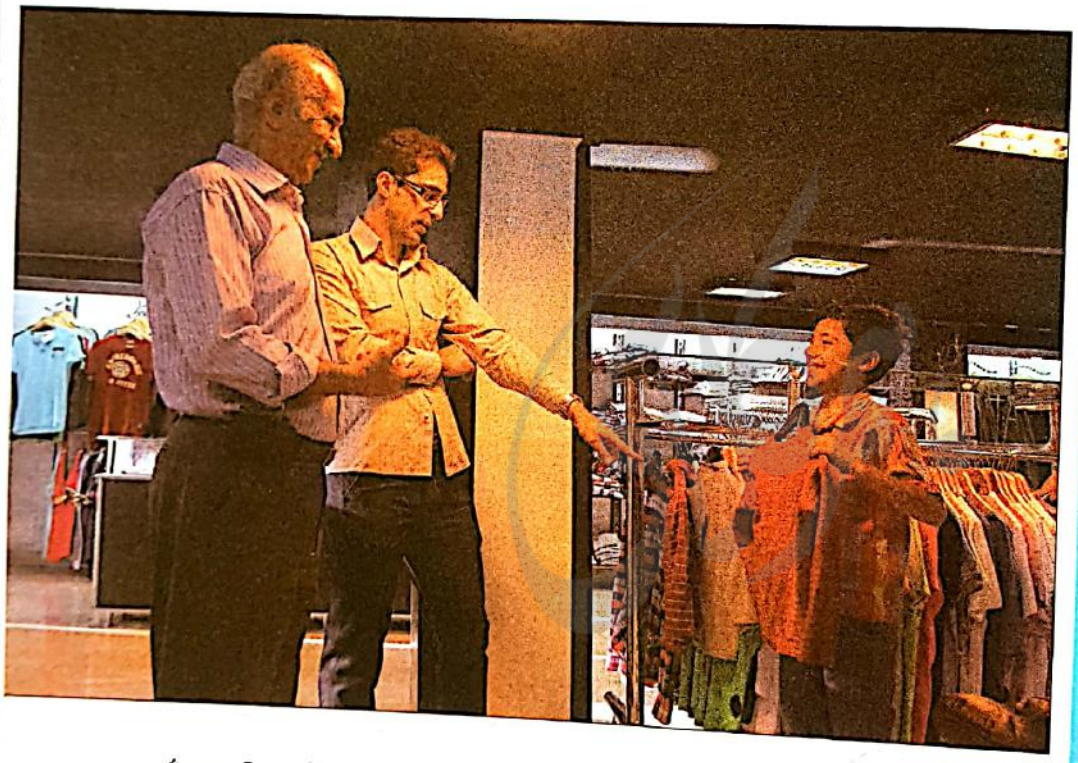

آیا شما برای رفتن به مدرسه لباس مخصوصی به تن می‌کنید؟ روپوش یا لباس مدرسه‌ی شما چه رنگی است و چه مشخّصاتی دارد؟ آیا گروه‌های اجتماعی دیگری را می‌شناسید که لباس مخصوصی داشته باشند؟

وقتی با پدر و مادر و یا دیگر اعضای خانواده برای خرید لباس به فروشگاه می‌روید، چگونه لباس مورد نظر خودتان را انتخاب می‌کنید؟ راستی پوشاک مورد نیاز ما چگونه تولید می‌شود و به دست ما می‌رسد؟

موضوع این فصل کتاب، پوشاک است. امید است شما با آموختن مطالب این فصل و انجام‌دادن فعّالیت‌های آن، پاسخ پرسش‌های خودتان را پیدا کنید.

Scanned by CamScanner

درس ۱۵

انواع لباس

گروه‌ها، فعّالیت‌های اجتماعی و انواع لباس

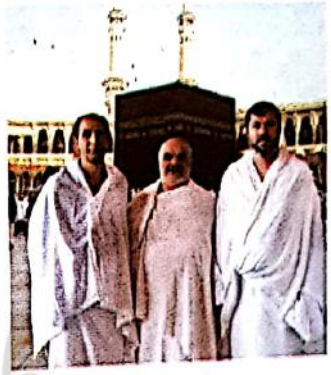

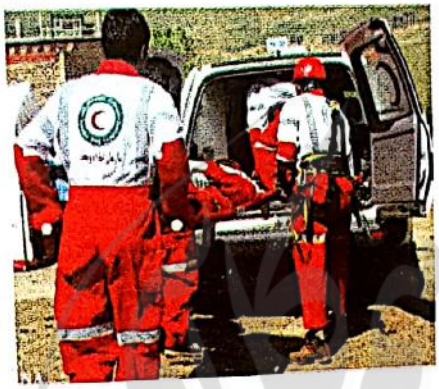

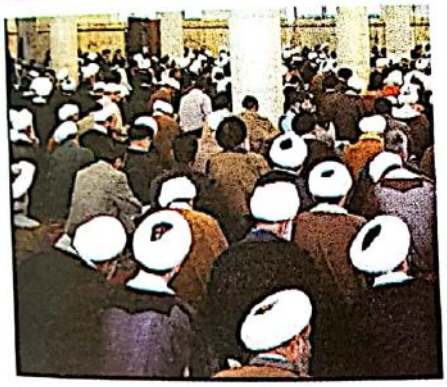

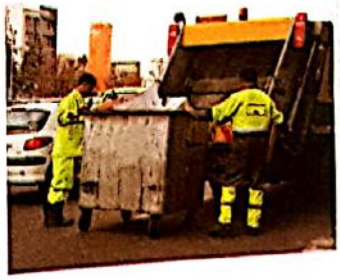

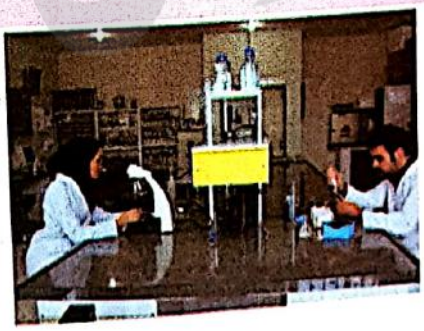

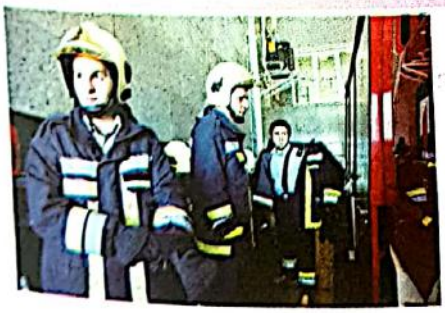

به این عکس‌ها توجّه کنید. هر یک از این لباس‌ها، کدام گروه اجتماعی یا شغلی یا کدام فعّالیت‌ها یا مراسم را نشان می‌دهد؟

گروه اجتماعی

گروه شغلی

برای دانلود گام به گام های دروس دیگر به Hamkelasi.ir مراجعه کنید.

آیا تاکنون دقّت کرده‌اید که ما در موقعیت‌های مختلف، لباس‌های مختلفی به تن می‌کنیم؟ برای مثال لباس منزل ما با لباس مدرسه و با لباسی که در مهمانی می پوشیم، فرق دارد. وقتی می‌خواهیم ورزش کنیم از لباس‌های ورزشی یا لباس‌های راحت استفاده می‌کنیم. بعضی از لباس‌ها را نیز در مراسم مختلف اجتماعی می‌پوشیم؛ برای مثال در مراسم عزاداری برای حضرت اباعبدالله امام حسین (ع) لباس سیاه بر تن می‌کنیم.

گروه‌های مختلف اجتماعی و شغلی نیز لباس‌های بخصوصی به تن می‌کنند. لباس‌های این گروه‌ها بسته به کار و نقش آنها در اجتماع، متفاوت است. ما می‌توانیم از روی لباس این گروه‌ها پی ببریم که شغل و حرفه‌ی این افراد چیست یا چه خدمتی به اجتماع می‌کنند.

Scanned by CamScanner

برای دانلود گام به گام های دروس دیگربه Hamkelasi.ir مراجعه کنید

فعالیت ۱

همفکری کنید و به جز مواردی که در تصویرها می‌بینید، سه گروه اجتماعی یا شغلی دیگر نام ببرید که لباس مخصوصی به تن می‌کنند و بگویید لباس‌های هر گروه چه ویژگی‌هایی دارد.

نیروهای انتظامی و ارتش - آشپزها و گارسون‌ها و رستوران‌ها - مهمانداران هواپیماها - خلبان‌ها - ملوان‌ها -

آب و هوا و انواع لباس

لباس‌های هر گروه بنا به استفاده و کاربرد آن‌ها طراحی شده همچنین رنگ و جنس آن‌ها نیز در نوع فعالیت آن‌ها تاثیر دارند.

در فصل‌های مختلف سال نیز لباس‌های ما متفاوت است. در زمستان بیشتر چه نوع لباس‌هایی می‌پوشیم؟ پوشاک ما در تابستان و زمستان چه تفاوت‌هایی با هم دارد؟ با توجه به گرم یا سرد بودن هوا لباس‌ها از لحاظ رنگ، جنس متفاوت هستند.

چرا در زمستان بیشتر از رنگ‌های تیره و در تابستان از رنگ‌های روشن استفاده می‌کنیم؟ به علت جذب نور خورشید

پوشاک مردم در نواحی مختلف آب و هوایی از نظر شکل، جنس و رنگ با هم فرق می‌کند. در سال‌های گذشته خواندید که در کشور عزیز و پهناورمان ایران، تنوّع آب‌وهوایی وجود دارد؛ یعنی نوع آب و هوا در همه جا یکسان نیست. در بعضی جاها آب و هوا گرم و خشک، در بعضی جاها سرد، در بعضی مکان‌ها گرم و مرطوب و در بعضی نواحی معتدل است.

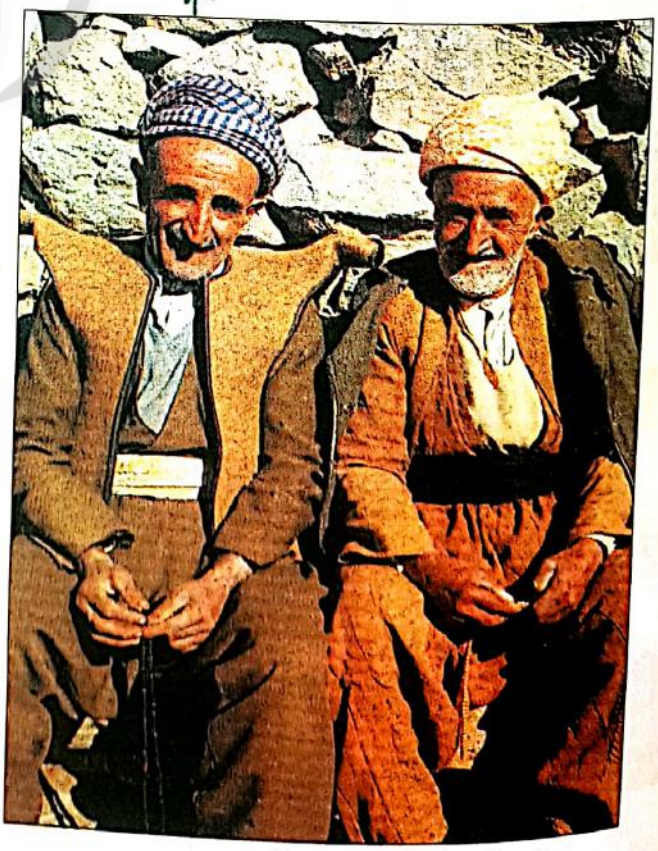

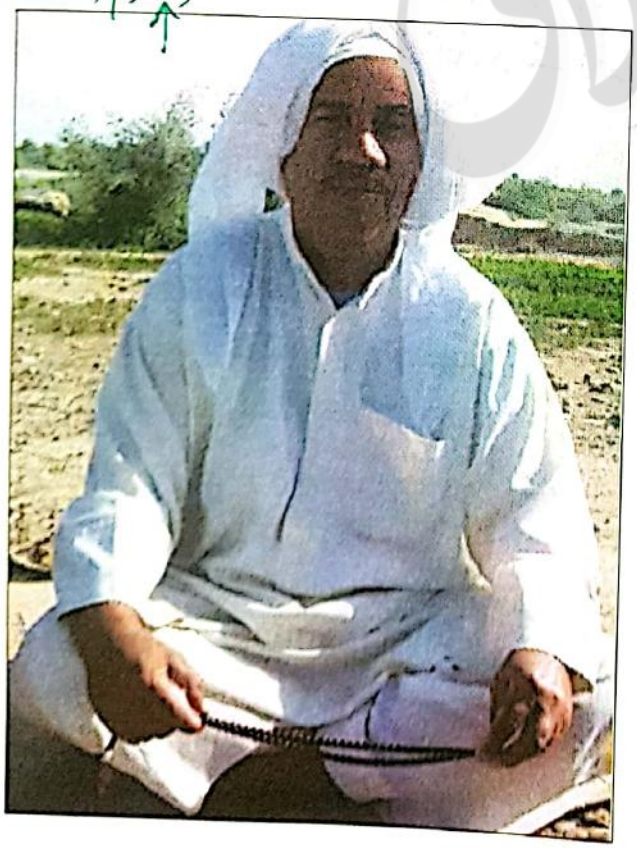

به این عکس‌ها توجّه کنید. آیا می‌توانید با توجّه به نوع پوشاک، حدس بزنید که آب‌وهوای ناحیه‌ای که این افراد در آن زندگی می‌کنند، چگونه است؟

کوهستانی و سرد است

گرم و خشک است

Scanned by CamScanner

برای دانلود گام به گام های دروس دیگر به Hamkelasi.ir مراجعه کنید

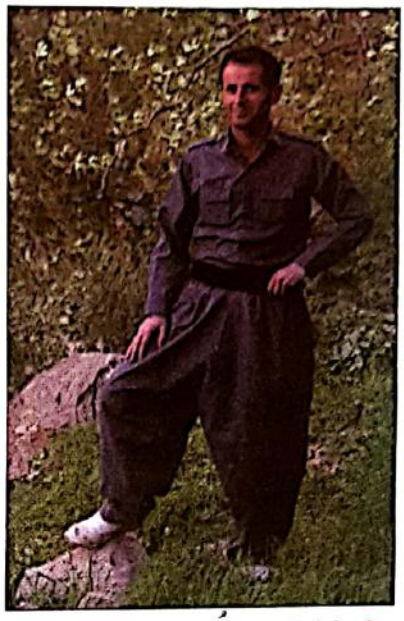

لباس مرد کُرد

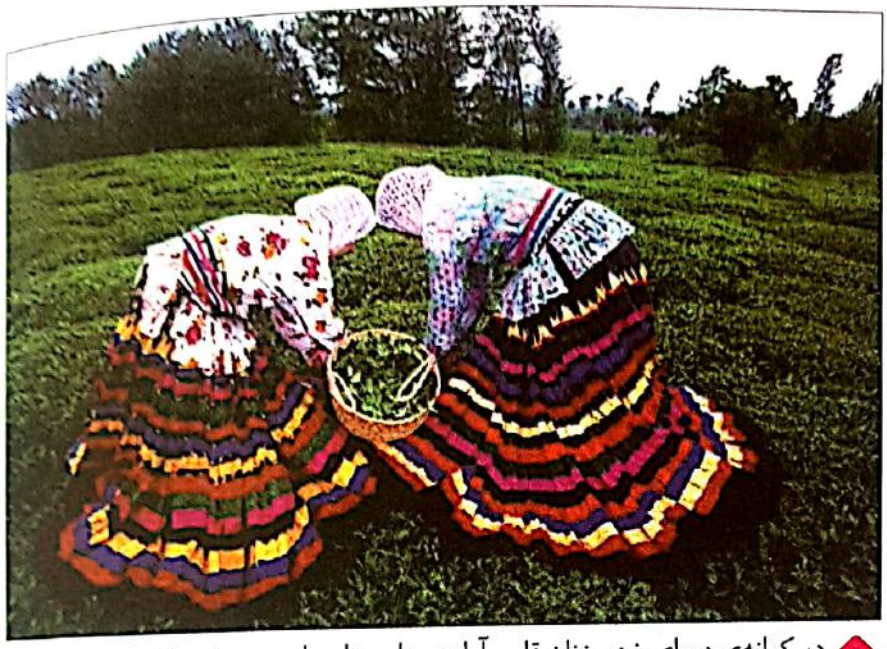

در کرانه‌ی دریای خزر، زنان قاسم‌آبادی، دامن‌های بلند می‌پوشند که تا روی کفش می‌افتد و با نوارهای رنگی تزیین شده است. پهنای دامن گاه بیش از ده متر است.

لباس‌های محلّی

در کشور پهناور ما اقوام مختلفی مانند فارس، ترک، لر، گیلک، کرد، بلوچ و . . . زندگی می‌کنند. هر یک از این اقوام لباس‌های مخصوص به خود دارند.

لباس‌های محلّی اقوام ایرانی بسیار زیبا است. البتّه این لباس‌ها در گذشته بیشتر مورد استفاده قرار می‌گرفته است به‌طوری که در قدیم هر کس از روی شکل لباس فرد دیگر می‌توانست حدس بزند که او اهل کدام منطقه‌ی ایران است.

امروزه لباس‌های محلّی اغلب در مراسم یا جشن‌های خاص پوشیده می‌شوند. این عکس‌ها، چند نمونه از لباس‌های محلّی اقوام مختلف را نشان می‌دهد.

اگر روزی سری به یک «**موزه‌ی مردم‌شناسی**» بزنید در آنجا می‌توانید انواع لباس‌های محلّی را مشاهده کنید.

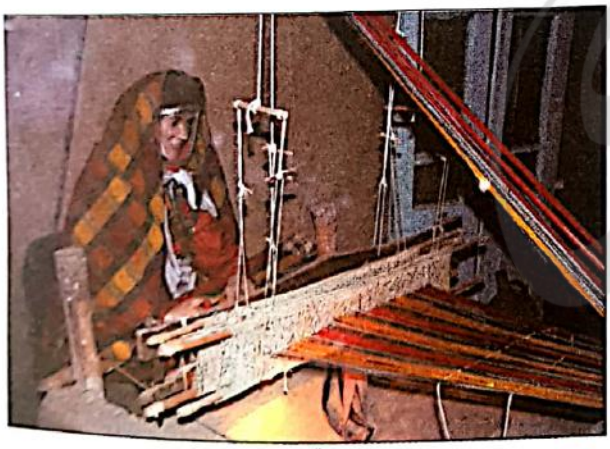

مجسّمه‌ای با لباس‌محلّی در موزه‌ی مردم‌شناسی

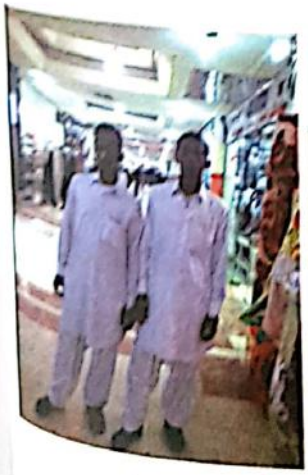

لباس مرد بلوچ

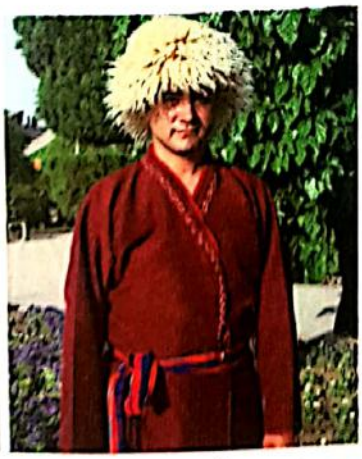

لباس‌محلّی مردم ترکمن

Scanned by CamScanner

برای دانلود گام به گام های دروس دیگربه Hamkelasi.ir مراجعه کنید

فعّالیت ۲

شما در کدام استان زندگی می‌کنید؟ از بزرگ‌ترها درباره‌ی لباس محلّی استان خودتان پرس‌وجو کنید و بگویید لباس مردان و زنان چه ویژگی‌هایی دارد؟ اگر لباس محلّی استان خود یا عکس آن را دارید به کلاس بیاورید.

فعّالیت ۳

به نظر شما چرا لباس‌های محلّی را در موزه‌ی مردم‌شناسی حفظ و نگهداری می‌کنند؟ زیرا نشان دهنده فرهنگ، ملیت و قومیت و تمدن مردم کشور ما هستند، فرهنگ گذشته و تاریخ مملکت ما

پوشاک ایرانیان در گذشته

در دوره‌های مختلف تاریخی، پوشاک مردم تغییراتی کرده است. البتّه در زمان‌های گذشته نیز گروه‌های مختلف اجتماعی مانند شاهزادگان، روحانیون، نظامیان و . . . لباس‌های مخصوص به خود می‌پوشیدند.

این عکس‌ها چند نمونه لباس را در دوران‌های مختلف تاریخی نشان می‌دهد. برخی از جلوه‌های لباس‌ها طیّ زمان همچنان ثابت مانده، و برخی از آنها تغییراتی کرده‌اند.

برای مثال اگر در تصاویر دوره‌های مختلف تاریخی دقّت کنیم، می‌بینیم که مردان همواره سرپوش داشته‌اند و این سرپوش تاج، انواع کلاه، عمّامه، دستار و مانند آن بوده است.

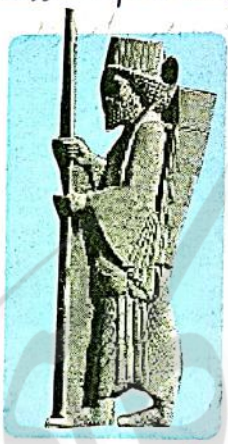

لباس مردان در دوره‌ی هخامنشی

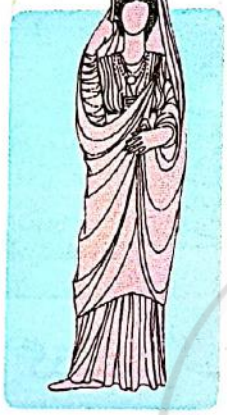

طرحی از پیراهن‌های زنان در دوره‌ی اشکانی

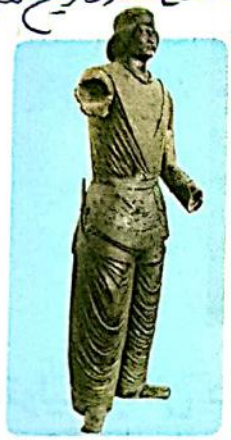

مجسّمه‌ی مرد اشکانی با کلاه و شلوار گشاد تا روی پا

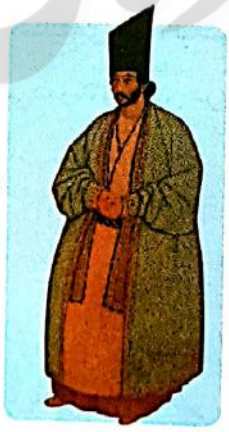

تصویر مردی با کلاه نادری

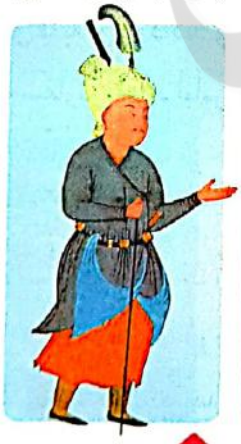

لباس مردان در دوره‌ی صفویه

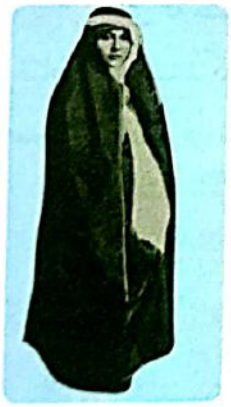

لباس زنان در دوره‌ی قاجار

فعّالیت ۴

کاربرگه‌ی شماره‌ی ۱۹ «بررسی لباس‌های تاریخی» را در منزل انجام دهید.

Scanned by CamScanner

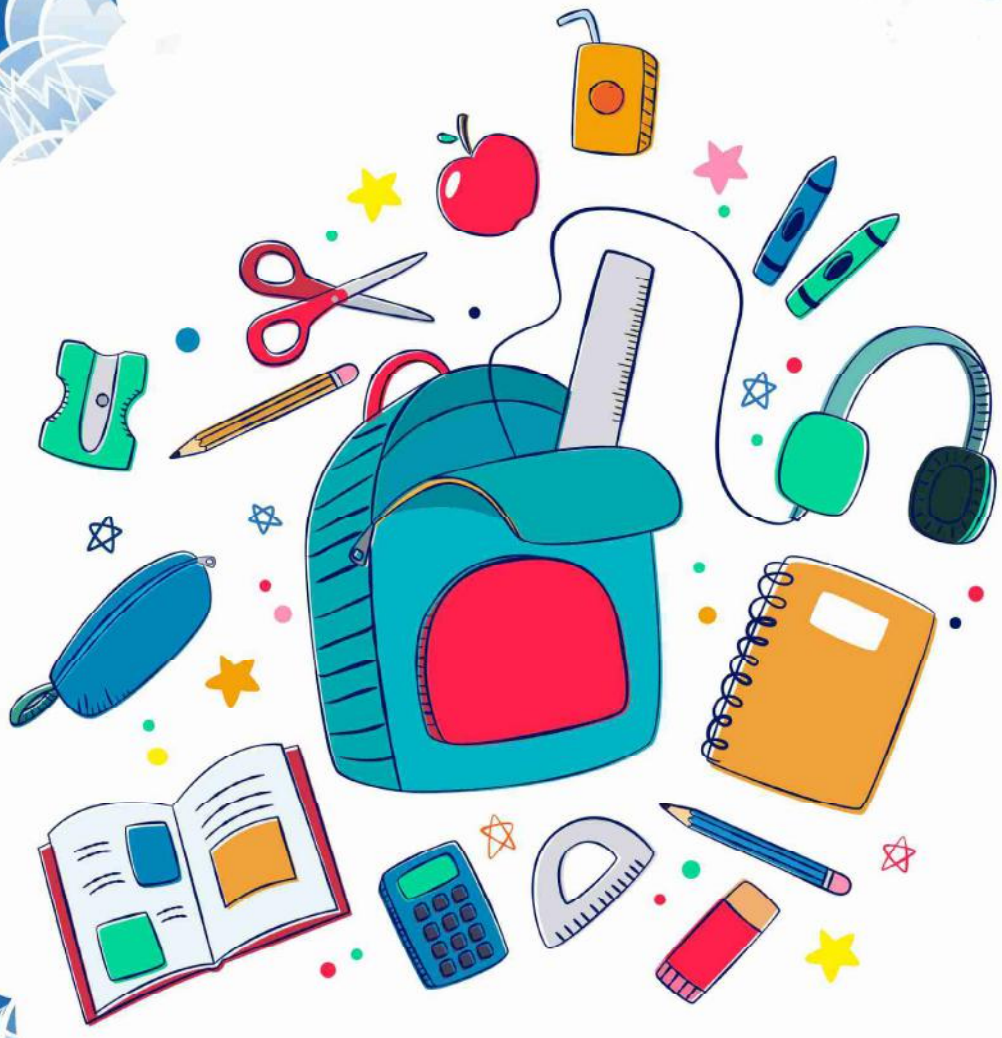

هم کلاسی

Hamkelasi.ir

درس ۱۶

لباس از تولید تا مصرف

برای دانلود گام به گام های دروس دیگر به Hamkelasi.ir مراجعه کنید

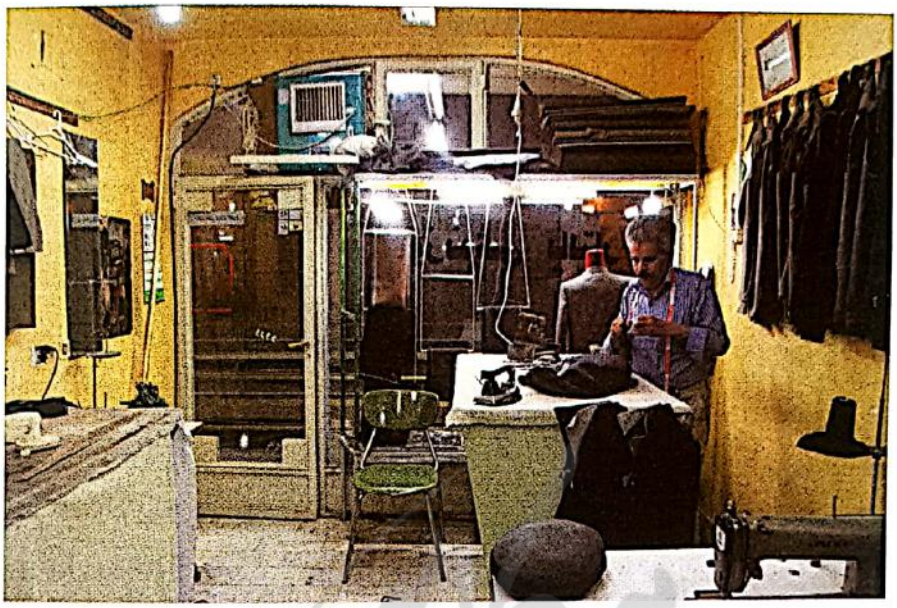

تولید لباس در گذشته و حال

در گذشته‌ی نه چندان دور، بیشتر مردم برای تهیه‌ی لباس به خیّاط مراجعه می‌کردند و خیّاط نیز اندازه‌ی آنها را می‌گرفت و با پارچه‌ای که مشتری‌ها به او می‌دادند و به سلیقه‌ی آنها، لباسی برایشان می‌دوخت. اگرچه امروزه نیز در هر شهری، خیّاط‌هایی هستند که به سفارش افراد لباس می‌دوزند و مزدی دریافت می‌کنند، بیشتر مردم، پوشاک مورد نیاز خود را به صورت آماده از فروشگاه‌های مختلف می‌خرند.

با گذشت زمان و افزایش جمعیت، چون دیگر یک یا چند خیّاط نمی‌توانستند نیازهای تعداد زیادی از مردم را برآورده کنند، کم کم کارگاه‌های تولید لباس به‌وجود آمد. در این کارگاه‌ها انواع لباس به تعداد زیاد تولید می‌شود.

به تولید یک کالا به یک شکل و به تعداد زیاد، «**تولید انبوه**» می‌گویند. امروزه کارگاه‌های تولید لباس، تولید انبوه دارند. به عکس‌های صفحه‌ی بعد توجّه کنید.

محصولات کشاورزی - کفش - لوازم آشپزخانه و منزل (مثل سفالی)

فعالیت ۱

فکر کنید و چند کالا یا محصول دیگر نام ببرید که در گذشته به تعداد کم و توسّط یک نفر تولید می‌شد؛ امّا امروزه به صورت انبوه در کارگاه‌ها و کارخانه‌ها تولید می‌شود.

Scanned by CamScanner

برای دانلود گام به گام های دروس دیگربه Hamkelasi.ir مراجعه کنید

تولید انبوه

یک کارگاه تولیدی برای دوختن لباس به پارچه نیاز دارد. پارچه از نخ درست می‌شود. نخ ممکن است طبیعی یا مصنوعی باشد. پس از تولید نخ در کارخانه‌های نخ‌ریسی، نخ‌ها به کارخانه‌ی پارچه‌بافی (نسّاجی) فرستاده می‌شود.

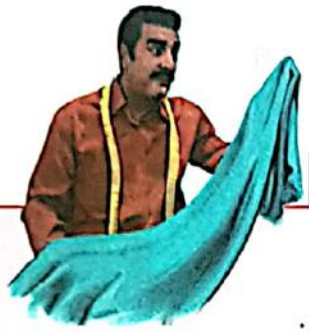

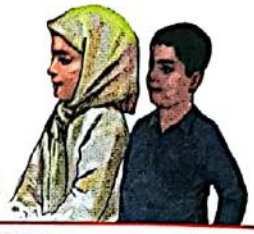

در ایران، تعداد زیادی کارخانه‌ی نسّاجی وجود دارد. بخش دیگری از پارچه‌های مورد نیاز از خارج از کشور وارد می‌شود.

این همه لباس چگونه تولید می‌شود و چگونه به دست ما می‌رسد؟

صاحبان کارگاه‌های تولید لباس، پارچه را از «**عمده‌فروشان**» خریداری می‌کنند.

در هرکارگاه تولیدی لباس، تعدادی افراد مشغول به کار هستند. تعداد کارکنان کارگاه‌های کوچک کمتر است امّا کارگاه‌های بزرگ ممکن است ده‌ها نفر نیروی کار داشته باشند. در این کارگاه‌ها هر یک از افراد مهارت خاصّی دارند و بخشی از کار تولید را انجام می‌دهند.

«برش کار» از روی الگوهایی که دارد، پارچه‌ها را می‌برد. الگو در اندازه‌های مختلف تهیّه می‌شود. اندازه‌ها معمولاً با شماره مشخّص شده است. اندازه‌های کوچک، بزرگ و متوسّط برای افراد با قد و اندازه‌های مختلف به کار می‌رود.

سپس هر یک از خیّاط‌هایی که در کارگاه هستند، یک بخش از لباس را می‌دوزند؛ برای مثال یک نفر فقط آستین می‌دوزد و لباس‌ها را به دیگری می‌دهد. نفر بعدی یقه‌ها را متّصل می‌کند. فرد دیگری دگمه و زیپ به لباس می‌دوزد.

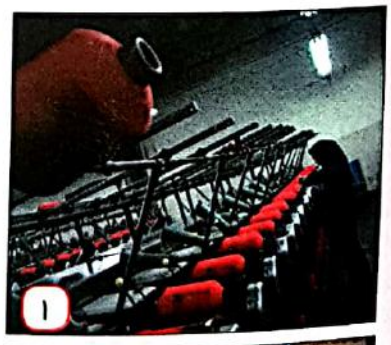
۱

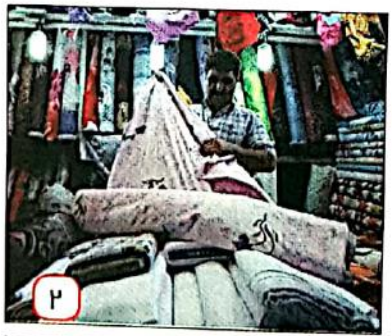
۲

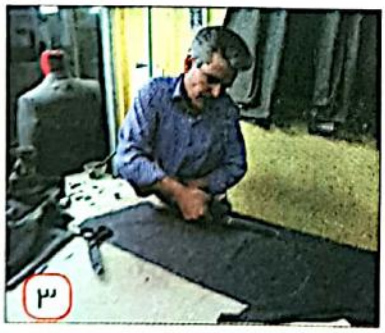
۳

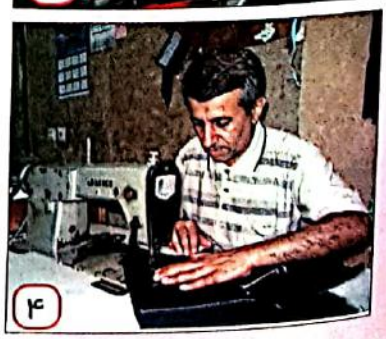
۴

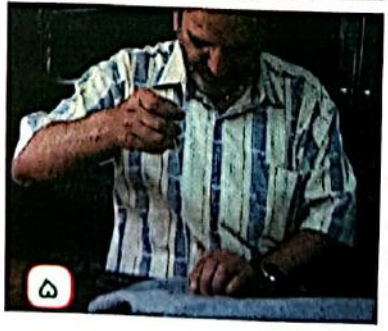
۵

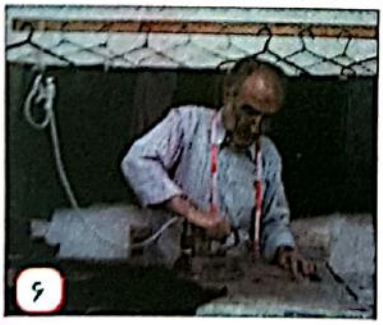
۶

Scanned by CamScanner

برای دانلود گام به گام های دروس دیگربه Hamkelasi.ir مراجعه کنید

در پایان، یک نفر درزهای لباس و جای دوخت‌ها را اتو می‌کند.

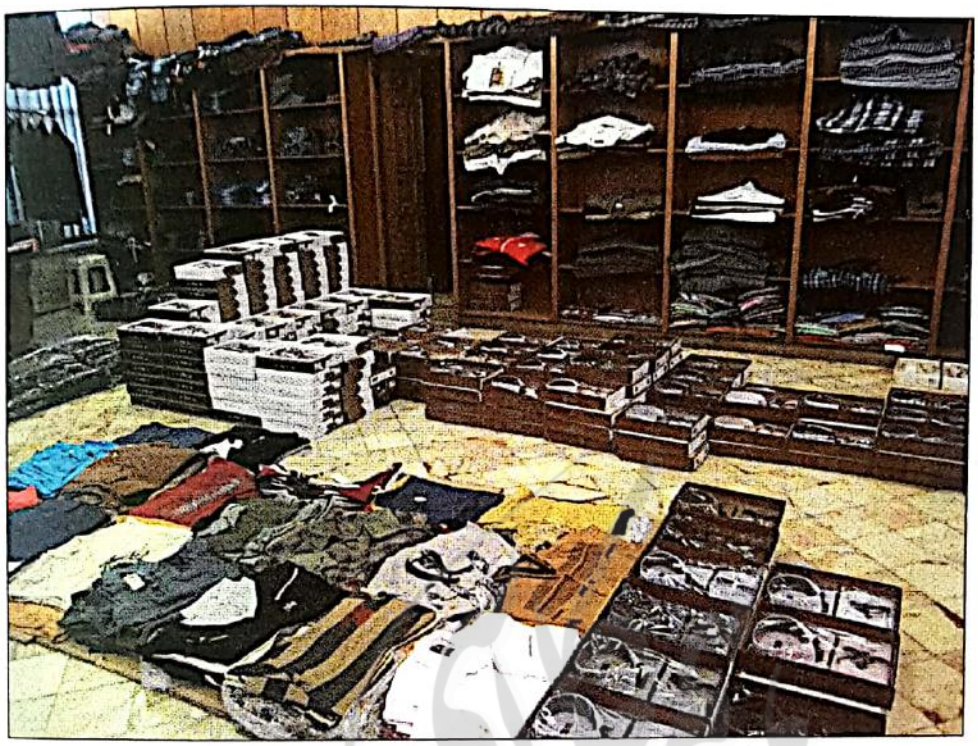

بدین ترتیب در کارگاه همه با یکدیگر همکاری می‌کنند و هر بخش، قسمتی از کار تولید را انجام می‌دهد تا کالا به‌صورت نهایی آماده شود. به مجموعه‌ی این بخش‌ها «**خطّ تولید**» گفته می‌شود.

بدین‌ترتیب در یک کارگاه تولیدی ممکن است روزانه ده‌ها دست لباس دوخته شود.

سپس صاحب کارگاه لباس‌های دوخته شده را به فروشگاه‌ها و مغازه‌ها می‌فروشد و صاحبان فروشگاه‌ها نیز دوباره به کارگاه تولیدی سفارش دوخت می‌دهند.

فعّالیت ۲

مغازه‌دارها، لباس‌ها را با مبلغی بیشتر از آنچه از کارگاه تولیدی خریده‌اند به مردم می‌فروشند؛ چرا؟

این سود برای تامین هزینه‌های نظیر اجاره مغازه، حقوق کارکنان، پرداخت قبوض آب و برق و گاز، و خرج اداره زندگی مزد مغازه دار است.

فعّالیت ۳

فعالیت کاربرگه‌ی شماره‌ی ۲۰ را انجام دهید.

فعّالیت ۴

به همراه معلّم و همکلاسی‌ها از یک کارگاه تولید پوشاک بازدید کنید و گزارشی در این باره بنویسید.

Scanned by CamScanner

برای دانلود گام به گام های دروس دیگربه Hamkelasi.ir مراجعه کنید

خرید لباس

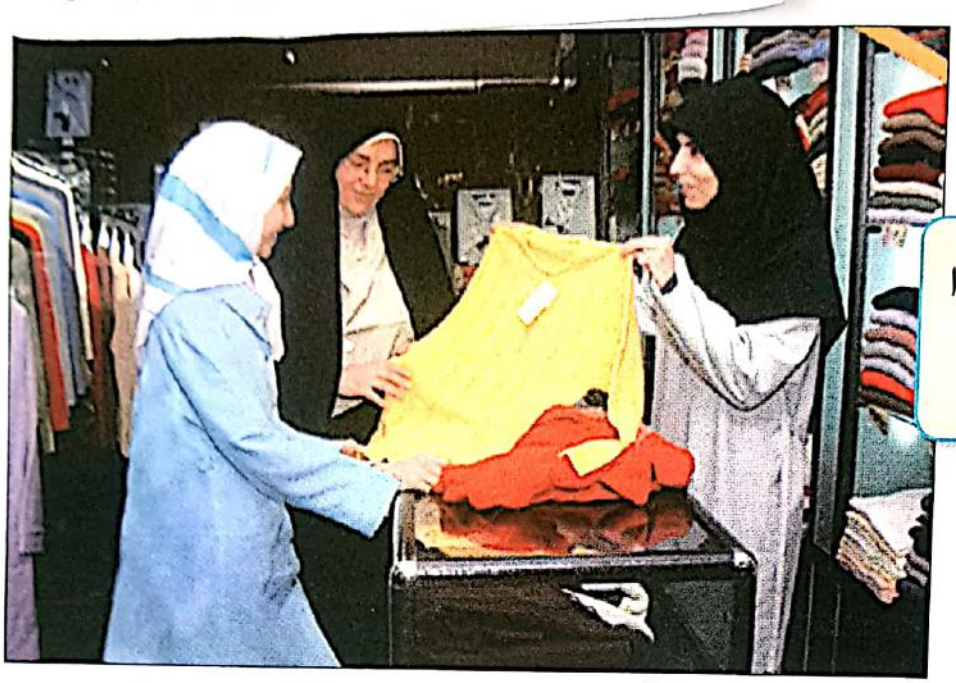

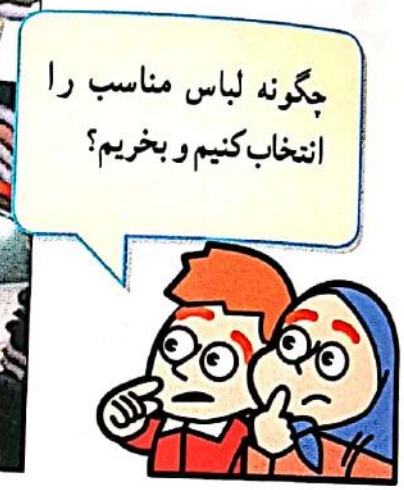

لباسی که انتخاب می‌کنیم، باید با باورهای دینی ما تناسب داشته باشد.

همان‌طور که ما در موقعیت‌های مختلف مانند منزل، مدرسه، محلّ کار، ورزش و مراسم گوناگون، لباس‌های مختلف می‌پوشیم، موقع حضور افراد نامحرم نیز باید لباس مناسب به تن داشته باشیم. **لباس باید پوشش مناسب را برای زن یا مرد مسلمان فراهم کند.** رعایت حجاب و عفاف، موجب وقار و متانت شخص می‌شود.

فعالیت ۵

با راهنمایی معلّم درباره‌ی موضوع حجاب و پوشش مناسب در کلاس گفت‌وگو کنید.

لباسی را که انتخاب می‌کنیم، باید کیفیت خوب و قیمت مناسب داشته باشد.

هنگام خرید باید لباسی را انتخاب کنیم که هم جنس آن خوب باشد و هم از نظر قیمت مناسب باشد؛ یعنی با بودجه‌ی ما تناسب داشته باشد. همان‌طور که در سال چهارم خواندید بودجه یعنی درآمد و هزینه.

بنابراین باید ببینیم مقدار پولی که می‌توانیم برای انجام یک کار یا خرید یک چیز بپردازیم چقدر است. هنگام خرید لباس باید هم پرس‌و جو و قیمت‌ها را با هم مقایسه کنیم و هم ببینیم خانواده چقدر می‌تواند برای لباس مورد نظر ما پول بپردازد.

اکنون به نظر بچّه‌ها درباره‌ی خرید لباس توجّه، و در کلاس گفت‌وگو کنید. نظر شما چیست؟

Scanned by CamScanner

برای دانلود گام به گام های دروس دیگربه Hamkelasi.ir مراجعه کنید

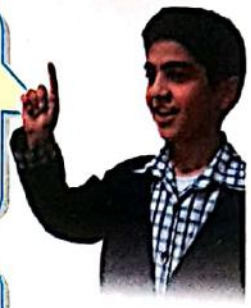

برای خرید لباس دلخواه هم مانند چیزهای دیگر می‌توانیم پول توجیبی‌مان را پس‌انداز کنیم.

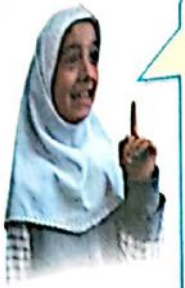

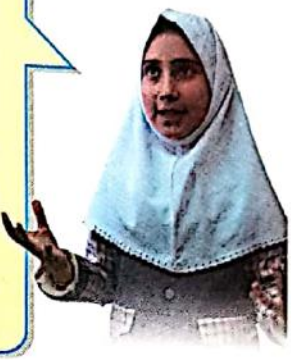

بعضی وقت‌ها هیچ ضرورتی ندارد که لباس نو بخریم. اگر لباس‌های قدیمی هنوز قابل استفاده است چه اشکالی دارد که آنها را بپوشیم؟ ما می‌توانیم حتّی لباس‌های قدیمی را تعمیر کنیم. من امسال روپوش سال گذشته‌ام را پوشیدم و فقط دگمه‌هایش را عوض کردم.

من فکر می‌کنم آراستگی و تمیز بودن لباس مهم است نه پیروی از مد.

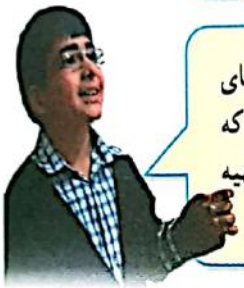

ضمناً ما باید در پاکیزگی و شستن لباس‌هایمان با خانواده همکاری کنیم. من هر شب جوراب‌هایم را می‌شویم.

من ترجیح می‌دهم لباس‌های ایرانی بپوشم؛ یعنی پوشاکی که تولیدکنندگان کشور ما آن را تهیه کرده‌اند.

فعّالیت ۶

در کلاس گفت‌وگو کنید. بعضی بچّه‌ها بدون در نظر گرفتن میزان درآمد خانواده، تقاضای لباس‌های جدید یا گران قیمت می‌کنند. آیا به نظر شما این کار درست است؟ چگونه باید تصمیم‌گیری کرد؟

خیر، زیرا باستی با در نظر گرفتن شرایط موجود و میزان درآمد پدر و مادر و همچنین تقسیم بندی هزینه های مختلف خانواده مثل غذا - مخارج تحصیلات و استاط و ... هزینه‌ای را برای پوشاک قرار داد

فعّالیت ۷

اگر هر یک از کارهای زیر را تاکنون انجام داده‌اید در کلاس تعریف کنید.

- پس‌انداز برای خرید لباس
- همکاری در شست‌وشوی لباس‌هایتان
- استفاده از لباس‌های قدیمی و نخریدن لباس جدید

فعّالیت ۸

فرض کنید مبلغ ۳۰ هزار تومان پس‌انداز کرده‌اید تا با آن پوشاک بخرید؛ با این پول چه می‌خرید و در موقع خرید به چه نکاتی توجّه می‌کنید؟ لباس هایی که ضرورت و اولویت خرید با آن هاست. سعی می‌کنم از طراحی یا offer های مغازه ها یا مدل استفاده کنم، از نظر جنس و کیفیت هم مناسب باشد.

پاسخ را هفته‌ی آینده به کلاس بیاورید.

اکنون که این فصل را به پایان رساندید، روی یک کاغذ بنویسید چه سؤال‌های دیگری درباره‌ی پوشاک دارید؟

Scanned by CamScanner

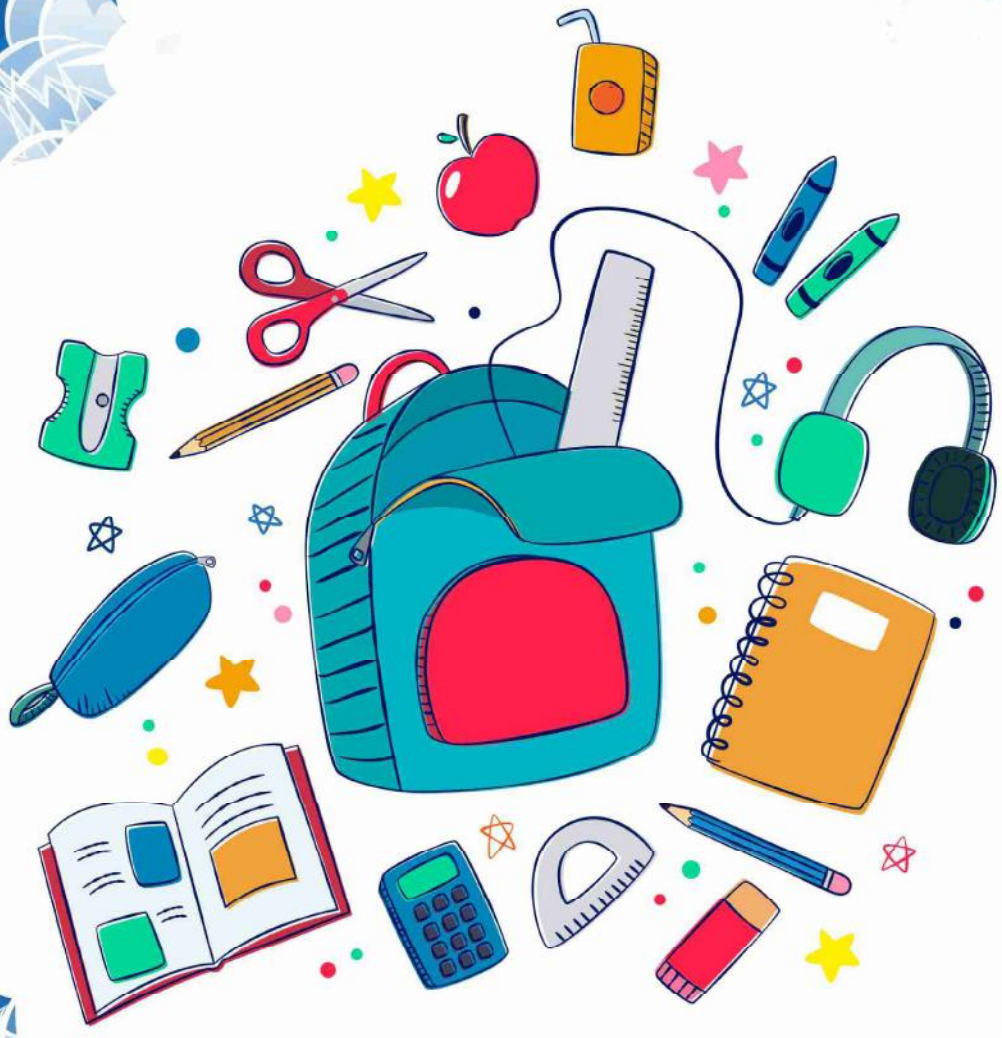

هم کلاسی

Hamkelasi.ir

۹

فصل نهم

دریاهای ایران

برای دانلود گام به گام های دروس دیگربه Hamkelasi.ir مراجعه کنید

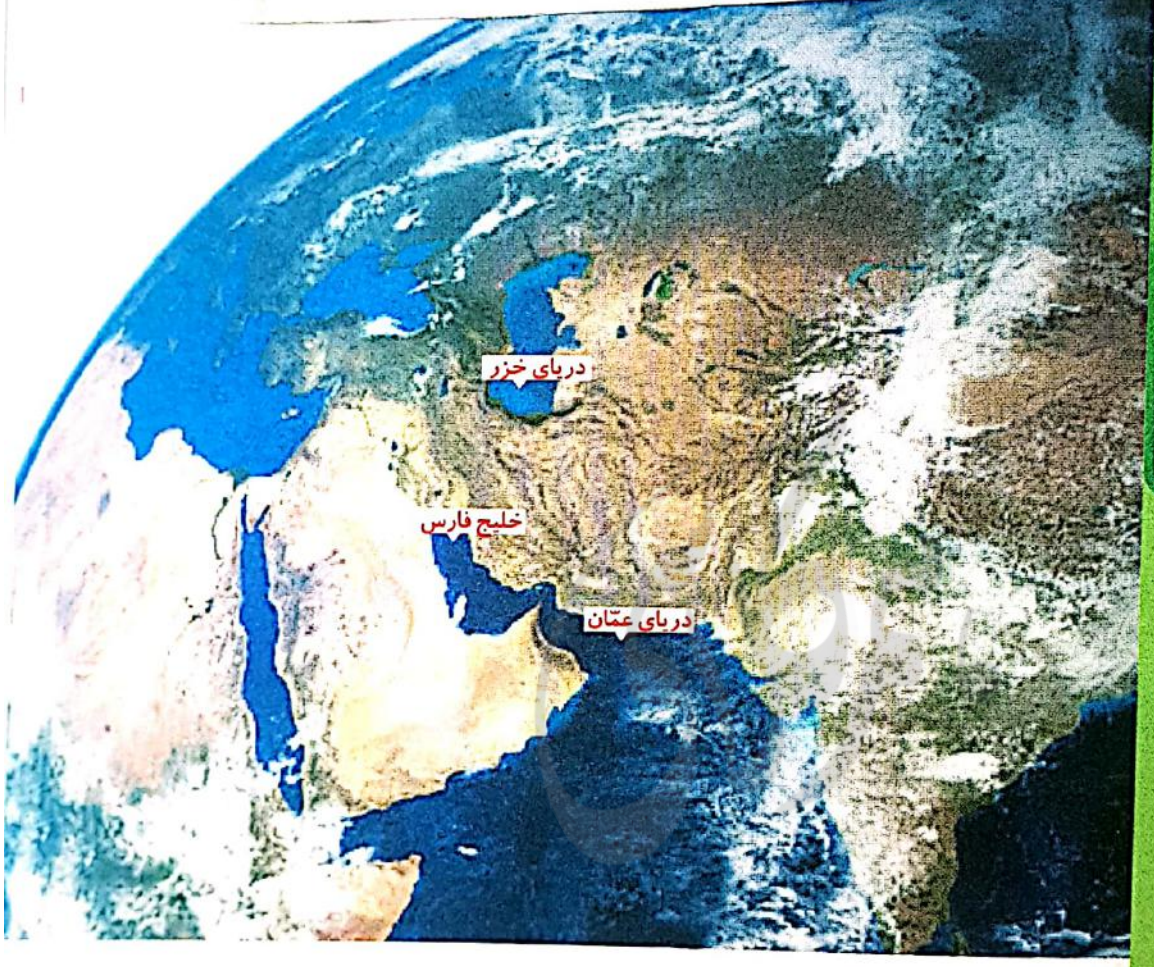

حوزه‌های موضوعی
مکان و فضا
منابع و فعّالیت‌های اقتصادی
فرهنگ و هویت

بخشی از جمعیت کشور ما در سواحل دریا زندگی می کنند. آیا شما جزءِ این گروه هستید؟ شاید هم شما در کنار دریا ساکن نباشید؛ امّا به کنار دریا سفر کرده باشید یا بخواهید در آینده سفر کنید.

خداوند به کشور ما ثروت ها و نعمت های زیادی بخشیده است. یکی از این ثروت ها دسترسی به دریا است. ایران از شمال و جنوب به دریا راه دارد. راستی چرا دریا برای هر کشور، ثروت به حساب می آید؟ دریاهای ایران چه ویژگی هایی دارند و ما از این منبع ثروت چه استفاده هایی می کنیم؟

موضوع این فصل دریاهای ایران است. امید است شما با آموختن مطالب و انجام دادن فعّالیت‌ها پاسخ پرسش‌های خود را پیدا کنید.

Scanned by CamScanner

برای دانلود گام به گام های دروس دیگربه Hamkelasi.ir مراجعه کنید

درس ۱۷

ویژگی‌های دریاهای ایران

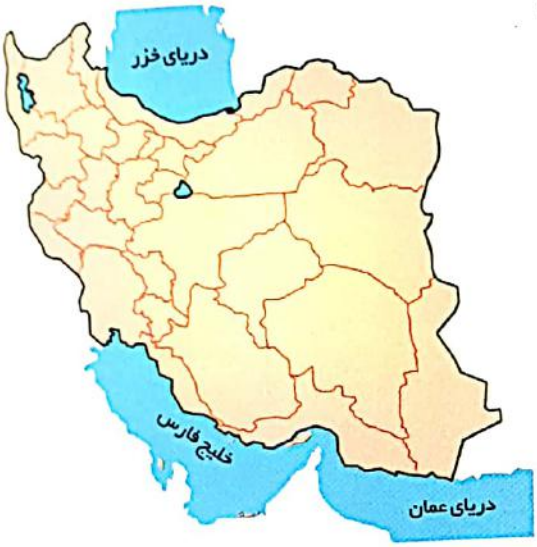

در سال‌های گذشته آموختید که ایران از شمال و جنوب به دریاها دسترسی دارد.

دریاها گودال‌های پر از آبی هستند که به اقیانوس‌ها راه دارند.

اقیانوس‌ها پهنه‌های بسیار بزرگ آبی کره‌ی زمین هستند.

با کمک معلّم، یک کره ی جغرافیایی را به کلاس بیاورید و دریاها و اقیانوس‌ها را روی آن پیدا کنید و نشان دهید.

Scanned by CamScanner

دریای خزر

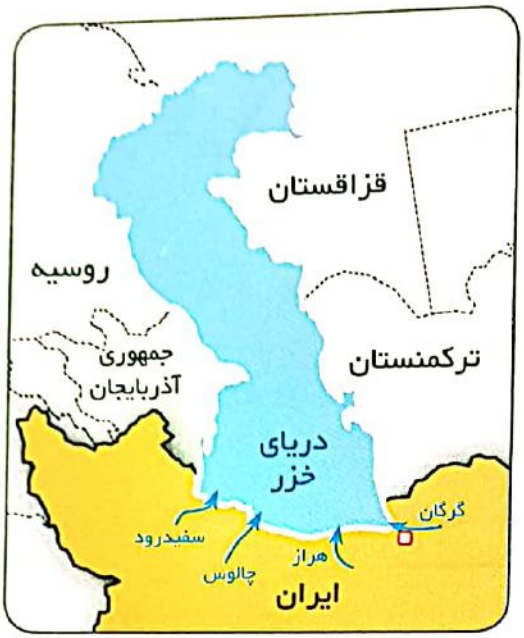

دریای خزر در واقع یک دریاچه است؛ امّا به آن دریا می‌گویند آیا می‌دانید چرا؟

دریای خزر در طول تاریخ، نام‌های گوناگونی مانند دریای گیلان، دریای مازندران، دریای قزوین و دریای گرگان و . . . داشته است. در نقشه‌های خارجی این دریا کاسپین نامیده می‌شود.

عمق دریای خزر در نواحی شمالی آن بسیار کم است به طوری که در بعضی نواحی به کمتر از ۱۰ متر می‌رسد امّا در نواحی جنوبی نزدیک به ایران، عمق آن بیش از ۱۰۰۰ متر است. میزان شوری آب دریای خزر از دیگر دریاها و اقیانوس‌ها کمتر است. رودهایی که از ایران به این دریا می ریزند، جلگه‌ی حاصلخیزی را در طول ساحل دریا به‌وجود آورده‌اند.

به نقشه توجّه کنید و پاسخ دهید :

ـ چند رود که به دریای خزر می ریزند، نام ببرید.

ـ دریای خزر، ایران را به کدام کشورها مربوط می‌کند؟

برای دانلود گام به گام های دروس دیگربه Hamkelasi.ir مراجعه کنید

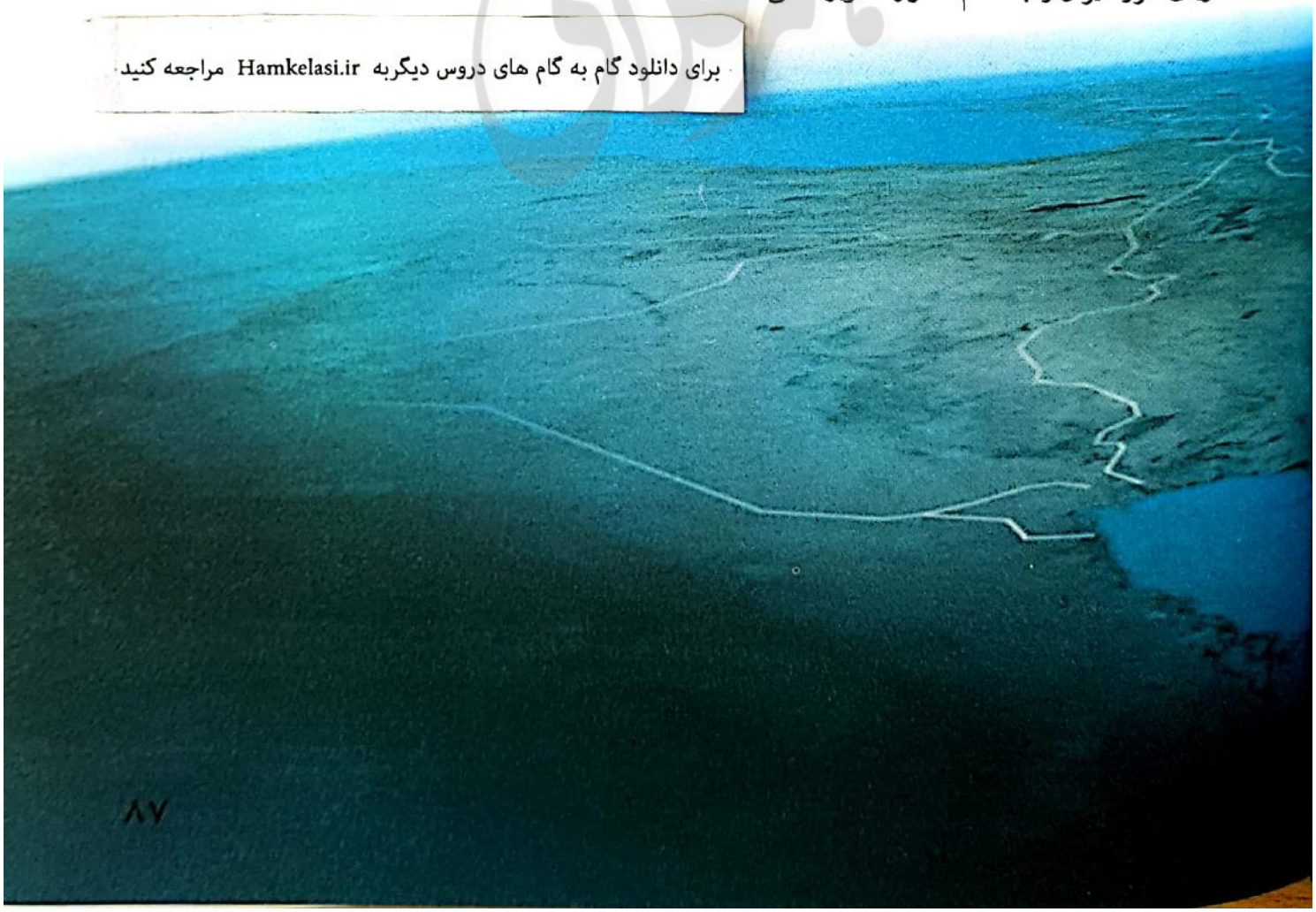

Scanned by CamScanner

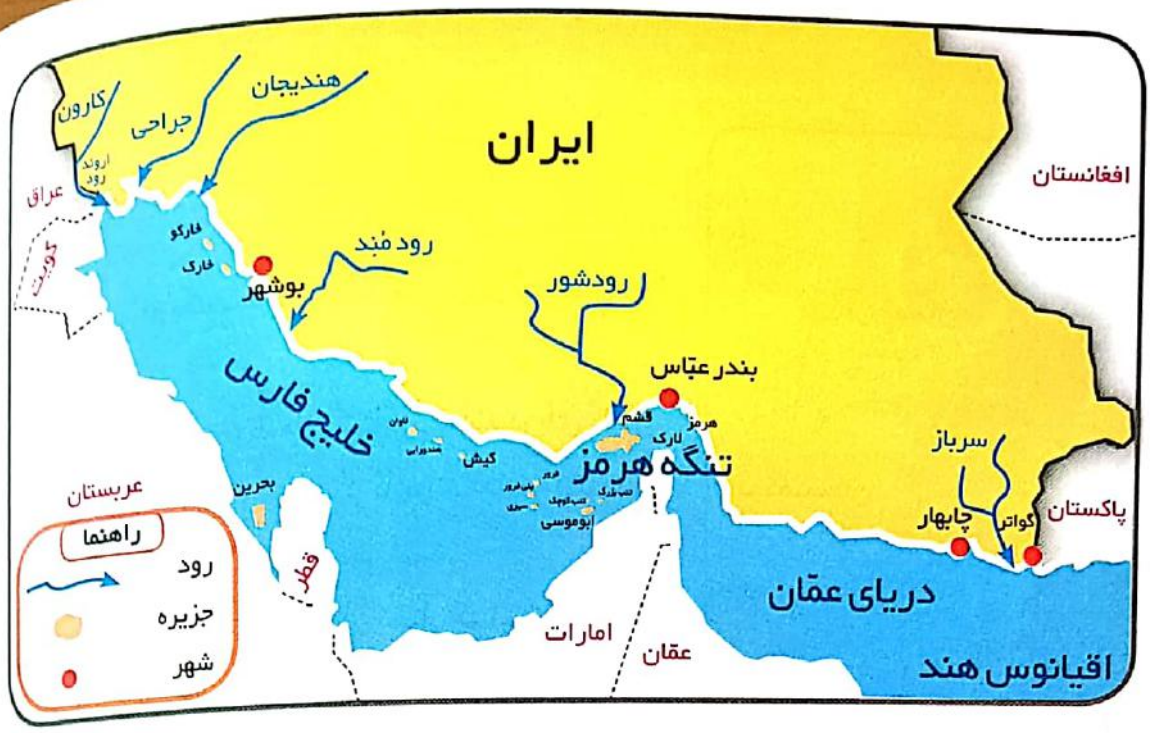

خلیج فارس

به پیشروی آب دریا ها در خشکی **خلیج** می گویند. به نقشه دقّت کنید؛ خلیج فارس، پیشروی آب دریای عمّان و اقیانوس هند در خشکی‌های ایران و عربستان است. ساحل خلیج فارس از دهانه‌ی اروند رود تا بندرعبّاس امتداد یافته است.

در کناره‌های خلیج فارس بریدگی‌های عمیقی وجود دارد که ساکنان اطراف به آنها **خور** می‌گویند. خورها برای ایجاد بندر و پهلو گرفتن کشتی ها بسیار مناسب هستند.

شوری آب خلیج فارس از دریای عمّان بیشتر است؛ امّا عمق خلیج فارس از دریای عمّان بسیار کمتر است و به طور متوسّط ۳۰ متر عمق دارد. در خلیج فارس جزیره‌های بزرگ و کوچکی سر از آب بیرون آورده‌اند که بسیاری از آنها متعلّق به ایران هستند.

دریای عمّان

ساحل دریای عمّان از بندرعبّاس تا بندر گواتر امتداد دارد. دریای عمّان به اقیانوس هند راه دارد.

عمق این دریا به سمت اقیانوس بیشتر می‌شود و در اطراف چابهار به حدود ۳۰۰۰ متر می رسد. خلیج فارس از طریق یک آبراهه به دریای عمّان وصل می‌شود.

ـ به آبراهه‌ای که دو دریا را به هم وصل می کند، **تنگه** می گویند.

به نقشه توجّه کنید و پاسخ دهید:

ـ تنگه‌ای که خلیج فارس را به دریای عمّان مربوط می کند؟

ـ چند رود که به دریاهای جنوب می‌ریزند؟

ـ جزیره‌های کشور ما در خلیج فارس و بزرگ‌ترین جزیره را نشان دهید و نام ببرید.

برای دانلود گام به گام های دروس دیگر به Hamkelasi.ir مراجعه کنید.

Scanned by CamScanner

خلیج‌فارس و دریای عمّان، کشور ما را به همسایگان جنوبی مربوط می‌کنند.

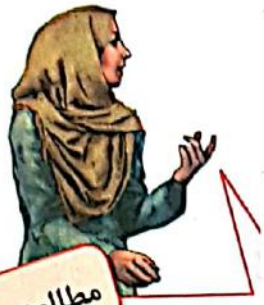

ـ ایران از طریق خلیج‌فارس با کدام کشورها همسایه است؟

ـ فعّالیت ۲ را انجام دهید.

برای دانلود گام به گام های دروس دیگربه Hamkelasi.ir مراجعه کنید

مطالعه برای انجام فعّالیت

نام خلیج فارس

خلیج‌فارس یکی از مهم‌ترین مناطق کره‌ی زمین است. از گذشته‌های بسیار دور مردمان این منطقه به تجارت و دریانوردی مشغول بوده‌اند. قوم پارس این دریا را **دریای پارس** نامیدند. در کتیبه‌ای که از داریوش، پادشاه هخامنشی به‌دست آمده از این محل به نام دریای پارس یاد شده است. بعدها بسیاری از دانشمندان وجغرافی‌دانان مسلمان چون ابوریحان بیرونی نیز در کتاب‌هایشان نام خلیج فارس و دریای پارس را آورده‌اند. روی نقشه‌های اروپاییان هم که از عصر اکتشافات جغرافیایی به‌جا مانده است، نام خلیج‌فارس مشاهده می‌شود.

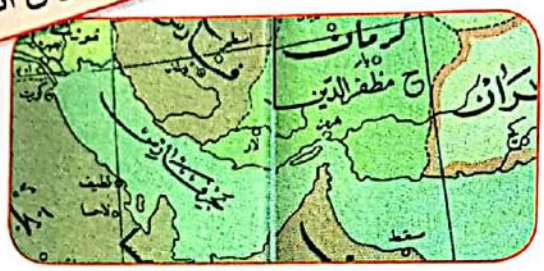

نقشه‌ی خلیج فارس در قرن هشتم هجری

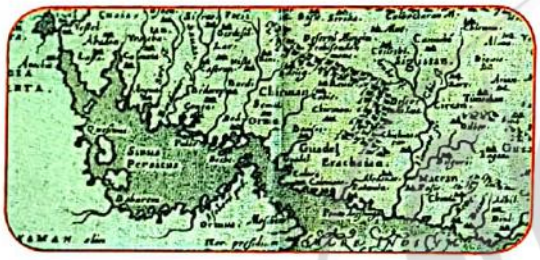

نقشه‌ی خلیج فارس در دوره‌ی صفویه

فعّالیت ۱

روز ۱۰ اردیبهشت در تقویم، روز ملّی خلیج فارس نامیده شده است. علّت چیست؟ پرس و جو کنید.

در چنین روزی در زمان شاه عباس صفوی نیروهای دلاور ایرانی توانستند پرتغالی‌ها را که از طریق خلیج فارس به ایران حمله کرده بودند شکست داده و آن‌ها را بیرون برانند برای گرامی داشت آنان این روز را نامیدند.

فعّالیت ۲

کاربرگه‌ی شماره‌ی ۲۱، ۲۲ و ۲۳ را انجام دهید.

فعّالیت ۳ (اختیاری)

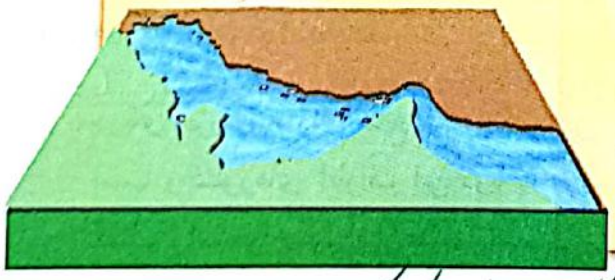

به طور گروهی و با راهنمایی معلّم و با استفاده از چوب یا کاغذ مقوّا، گچ و مانند آنها، یک مدل خلیج فارس و دریای عمّان بسازید. جزیره‌ها و بندرها را روی آن نشان دهید.

خارک - لاوان - قشم - کیش - تنب بزرگ - تنب کوچک - ابوموسی

Scanned by CamScanner

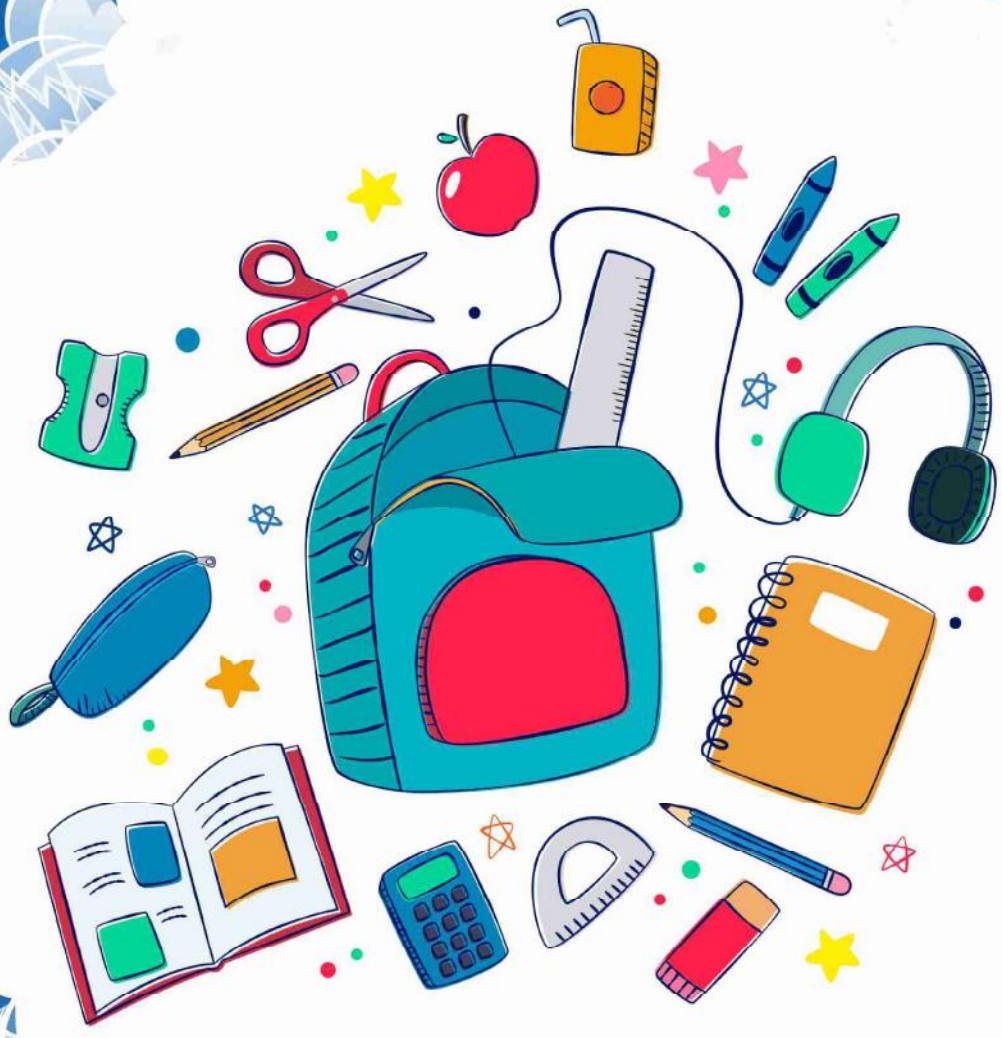

هم کلاسی

Hamkelasi.ir

برای دانلود گام به گام های دروس دیگربه Hamkelasi.ir مراجعه کنید

درس ۱۸

دریا، نعمت خداوندی

و او(خداوند) کسی است که دریا را برای شما رام کرد تا از آن،گوشت تازه بخورید و زیوری برای پوشیدن (مانند مروارید) از آن استخراج کنید و کشتی‌ها را می‌بینی که سینه‌ی دریا را می‌شکافند تا شما از فضل خدا بهره گیرید ؛ شاید شکر نعمت‌های او را به‌جا آورید. (سوره‌ی نحل، آیه‌ی ۱۴)

فعّالیت ۱

یک کره‌ی جغرافیایی یا نقشه‌ی جهان‌نما به کلاس بیاورید و به کمک معلّم، مسیر کشتیرانی از خلیج‌فارس و تنگه‌ی هرمز تا اقیانوس‌ها را دنبال کنید. کشورهای مهمّ نفت‌خیز اطراف خلیج‌فارس را به یکدیگر نشان دهید.

دریا و منابع انرژی

یکی از مهم‌ترین دلایل اهمّیت خلیج‌فارس، وجود منابع سرشار نفت و گاز است. مقدار این منابع در خلیج‌فارس آن‌قدر زیاد است که به این منطقه «**انبار نفت جهان**» می‌گویند. نفت و گاز از کف خلیج‌فارس در ناحیه‌ی کم‌عمق نزدیک به ساحل استخراج می‌شود.

همه‌روزه نفتکش‌های عظیمی از خلیج‌فارس و تنگه‌ی هرمز عبور می‌کنند و نفت کشورهای نفت‌خیز را به سایر کشورهای جهان انتقال می‌دهند.

فعّالیت ۲

چرا خلیج‌فارس از دیرباز مورد توجّه کشورهای قدرتمند بوده است و آنها همواره در پی نفوذ به این منطقه هستند ؟ در کلاس گفت‌وگو کنید.

زیرا خلیج فارس دارای منابع سرشار نفت و گاز است. همچنین همه روزه نفت کش ها از

از طریق خلیج فارس و تنگه هرمز نفت کشورهای نفت خیز را به سایر کشورهای جهان انتقال می دهند.

دریای خزر نیز دارای منابع نفت و گاز است و کشورهای اطراف این دریا به کشف و استخراج نفت از آن مشغول‌اند.

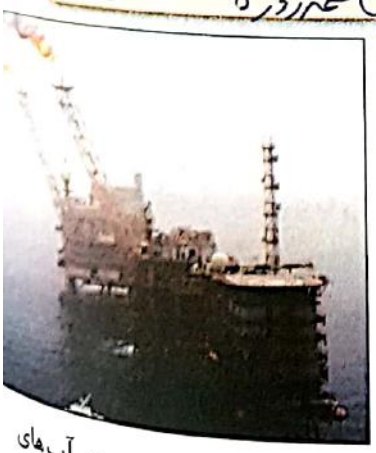

سکّوی استخراج نفت در آب‌های خلیج فارس

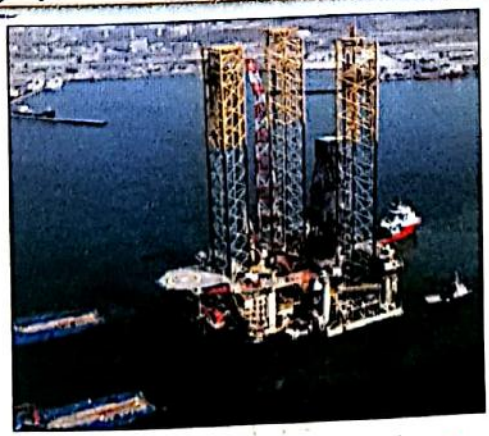

سکّوی نفتی در سواحل دریای خزر

کشتی های تجاری نیز در پی این نفوذ ۹۰ برای انتقال کالاهای خود استفاده می کنند. همه کشورها در پی نفوذ به آن هستند.

Scanned by CamScanner

برای دانلود گام به گام های دروس دیگربه Hamkelasi.ir مراجعه کنید

دریا و منابع غذایی

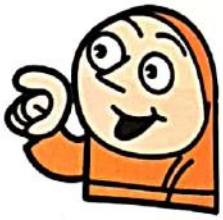

در دریاهای ایران صدها نوع ماهی زندگی می‌کنند که هر یک ارزش غذایی و طعم خاصّی دارند و بعضی هم زینتی هستند.

شما تا به حال کدام نوع ماهی شمال یا جنوب را مصرف کرده‌اید؟ خانواده ی شما دوست دارند بیشتر از کدام نوع ماهی بخرند؟ شما دوست دارید کدام نوع ماهی جدول مقابل را امتحان کنید؟

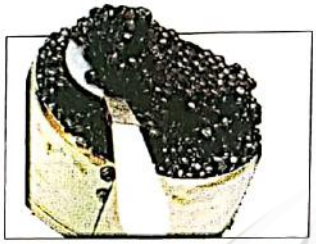

میگو یکی از آبزیان مهمّ دریاهای جنوب است.

با نزدیک شدن به ماه مهر، ماهیگیران جنوب، خود را برای صید میگو آماده می‌کنند.

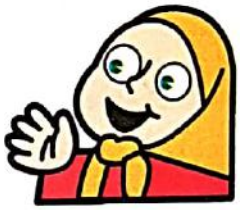

خاویار

دریای خزر بزرگ‌ترین منبع ماهیان خاویاری در جهان است. خاویار یا تخم ماهیان خاویاری دریای خزر به مروارید سیاه مشهور و از گران‌ترین غذاهای جهان است.

ایران همه‌ساله، مقدار زیادی میگو و خاویار به کشورهای دیگر صادر می‌کند و از این راه درآمدی به دست می‌آورد.

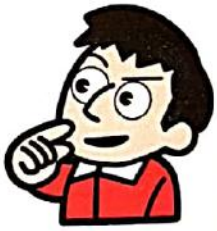

صید ماهی در دریا قوانین و مقرّراتی دارد؛ برای مثال صید ماهی در دریای خزر از اوایل بهار تا اوایل پاییز ممنوع است. آیا می‌دانید چرا؟

هرچند برای ماهیگیری در آب‌های اطراف سواحل از کشتی‌ها و لنج‌های کوچک استفاده می‌شود امّا صیادان برای ماهیگیری در آب‌های عمیق به کشتی‌های مجهز نیاز دارند.

در این کشتی‌ها لوازم پیشرفته‌ی ماهیگیری و سردخانه وجود دارد. به نظر شما چرا کشتی‌ها و کامیون‌های حمل ماهی باید یخچال و سردخانه داشته باشند؟

دریای خزر	خلیج‌فارس و دریای عمان
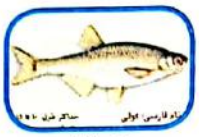 ماهی کولی	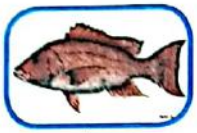 سرخو
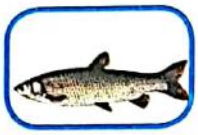 ماهی سفید	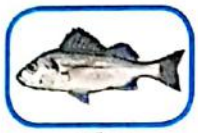 سنگسر
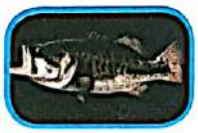 سوف	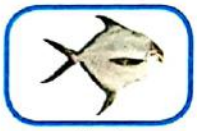 زبیده
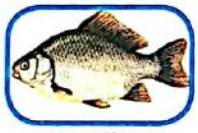 کپور	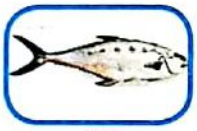 قباد
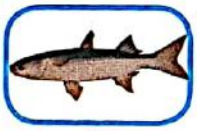 کفال	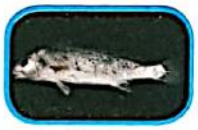 شوریده
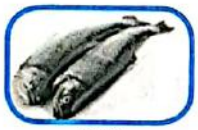 کیلکا	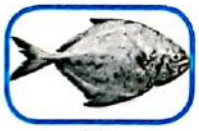 حلوا
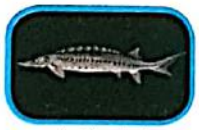 ماهیان خاویاری (تاس ماهی، اوزون‌برون، دراکول، فیل ماهی)	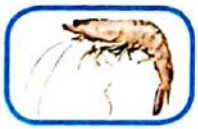 میگو
	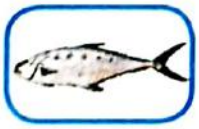 ماهی شیر

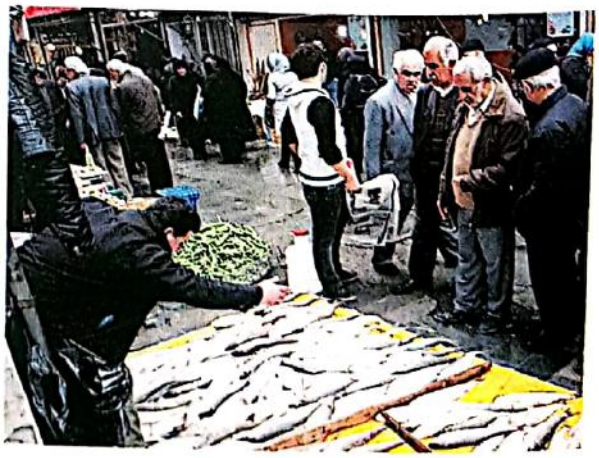

بازار ماهی‌فروشان در شمال

Scanned by CamScanner

برای دانلود گام به گام های دروس دیگربه Hamkelasi.ir مراجعه کنید

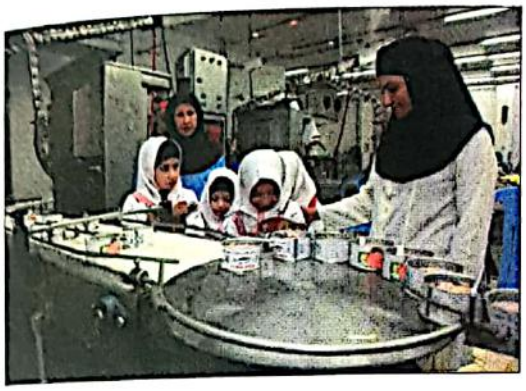

بخشی از ماهی‌های صید شده به کارخانه‌های کنسروسازی منتقل می‌شوند.

دانش‌آموزان از یک کارخانه‌ی تولید کنسرو در بندرعبّاس دیدن، و با کارشناسان و کارگران گفت‌وگو کردند.

یکی از کارشناسان توضیح داد : بچّه‌ها، ماهی‌ها را پس از صید با کامیون‌های یخچال‌دار به اینجا حمل می‌کنند. در اینجا ماهی را به قطعات بزرگ برش می‌دهند و در دیگ‌های مخصوص می‌ریزند تا در مدّت معیّنی بپزد. بعد دستگاه خودکار، تکّه‌های پخته شده را درون قوطی می‌ریزد و نمک و روغن به آن اضافه می‌کند.

هوای قوطی‌ها خارج می‌شود تا فاسد نشوند. . . .

فعّالیت ۳

یک کنسرو ماهی را به کلاس بیاورید و با راهنمایی معلّم برچسب مشخّصات (تاریخ مصرف، نوع ماهی، طریقه‌ی مصرف، محلّ تولید و ...) آن را بررسی کنید.

چگونه می‌توانیم کنسرو ماهی فاسد شده را تشخیص بدهیم ؟ برای گندی سرو تی کنسرو نشانه‌ی فساد آن است و باید به تاریخ تولید و انقضای آن توجه کنیم.

دریا و بازرگانی

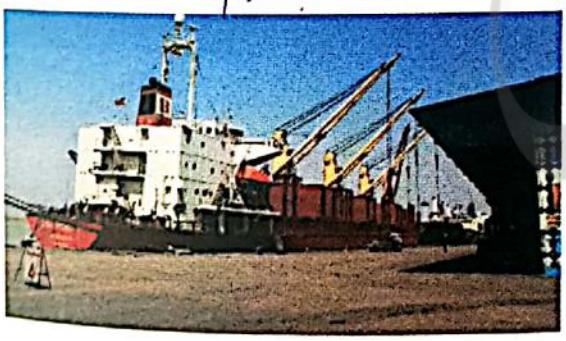

بارگیری کشتی‌ها در خلیج فارس

بخش عمده‌ای از صادرات و واردات کشور ما از طریق بندرها صورت می‌گیرد.

در شهرهای بندری، عدّه‌ای از مردم به بارگیری و باراندازی کالاهای کشتی‌ها مشغول‌اند. در این مناطق انبارهایی نیز برای نگهداری کالاها به‌وجود آمده است و برخی از مردم به شغل انبارداری مشغول‌اند.

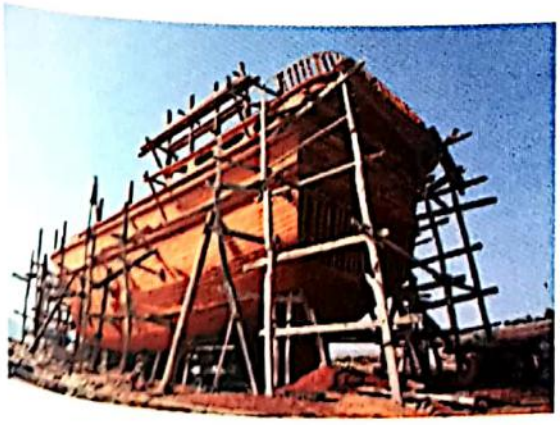

کارگاه کشتی سازی در جنوب

با توجّه به تنوّع فعّالیت‌ها در دریا، انواع کشتی‌های ماهیگیری، تفریحی، تجاری و نفتکش در کارخانه‌های کشتی‌سازی تولید می‌شود. کارخانه‌های کشتی‌سازی و لنج سازی در اطراف بندرعبّاس، بوشهر و چابهار در جنوب و نکا در سواحل دریای خزر نمونه‌ای از این مراکز هستند. در این نواحی، مراکزی نیز برای تعمیر کشتی‌ها به‌وجود آمده است. در نتیجه دریا شغل های گوناگونی را برای مردم به‌خصوص ساحل نشینان فراهم آورده است .

Scanned by CamScanner

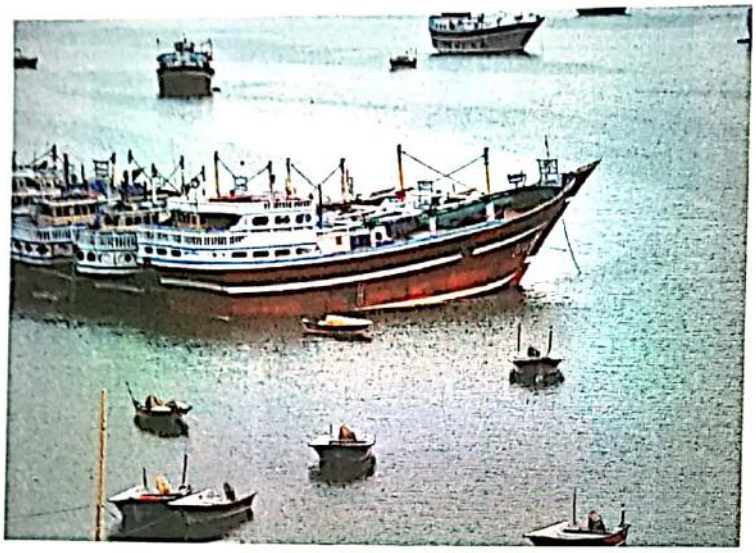

قایقرانی در چابهار

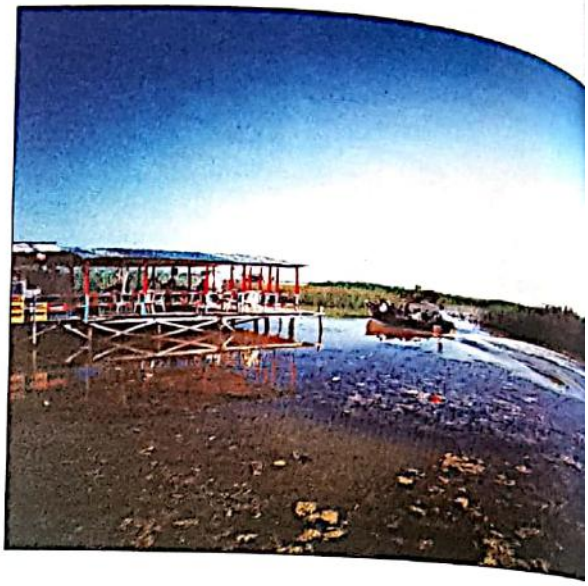

اوقات فراغت در کنار دریای خزر

برای دانلود گام به گام های دروس دیگربه Hamkelasi.ir مراجعه کنید

دریا و گردشگری

همه ساله عدّه‌ی زیادی از مردم کشور ما برای تفریح و گذراندن تعطیلات تابستان به سواحل شمالی ایران سفر می‌کنند. سواحل زیبای جنوبی ایران و جزایر کیش، قشم، بندرعبّاس و چابهار نیز برای گردشگری در فصل زمستان مناسب هستند و مسافران از دریا، بناهای تاریخی و بازارهای این نواحی دیدن می‌کنند.

ماهیگیری - قایقرانی - کشتی سازی - ملوانی - کشورسازی - غواصی
کاردرسکوها - نفتی - شیلات
آموزش شنا - کاردربنادر - انبارداری بنادر

فعالیت ۴

همفکری کنید و ده شغل را فهرست کنید که با دریا سر و کار دارد.

یکی از دو فعّالیت زیر را انتخاب کنید و پاسخ دهید:

فعالیت ۵

الف – فرض کنید شما و دوستانتان برنده‌ی جایزه‌ی سفر دو روزه به دریا شده‌اید؛ امّا محلّ دقیق آن را باید خودتان انتخاب کنید. با همفکری یکدیگر مکانی را روی نقشه انتخاب کنید و برای نظر خود دلیل بیاورید.

ب – به این دو تصویر، توجّه و پرس‌وجو کنید هر یک از این سازمان‌ها چه وظیفه‌ای دارند و در چه زمینه‌ای فعّالیت می‌کنند؟

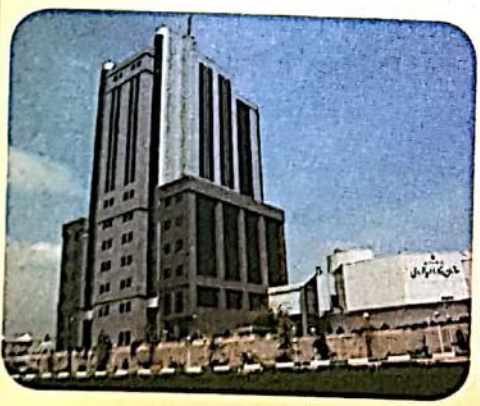

سازمان بنادر و دریانوردی

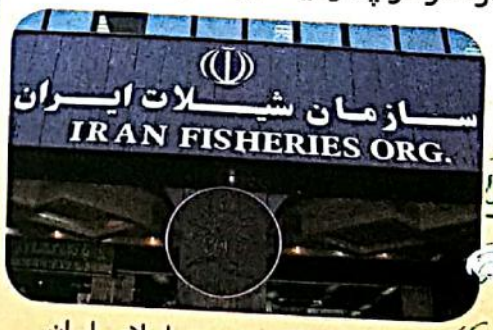

سازمان شیلات جمهوری اسلامی ایران

سازمان شیلات جمهوری اسلامی ایران در امور مربوط به ماهیگیری و صید در دریا، خرید کشتی‌های ماهیگیری، آموزش ماهیگیری و امور مربوط به قایق‌های ماهیگیری، تولید کشتی و ... فعالیت می‌کند. سازمان بنادر و دریانوردی در امور جدول پاکسازی و لایروبی بنادر، احداث اسکله‌ها و حمل کشتی‌ها

Scanned by CamScanner

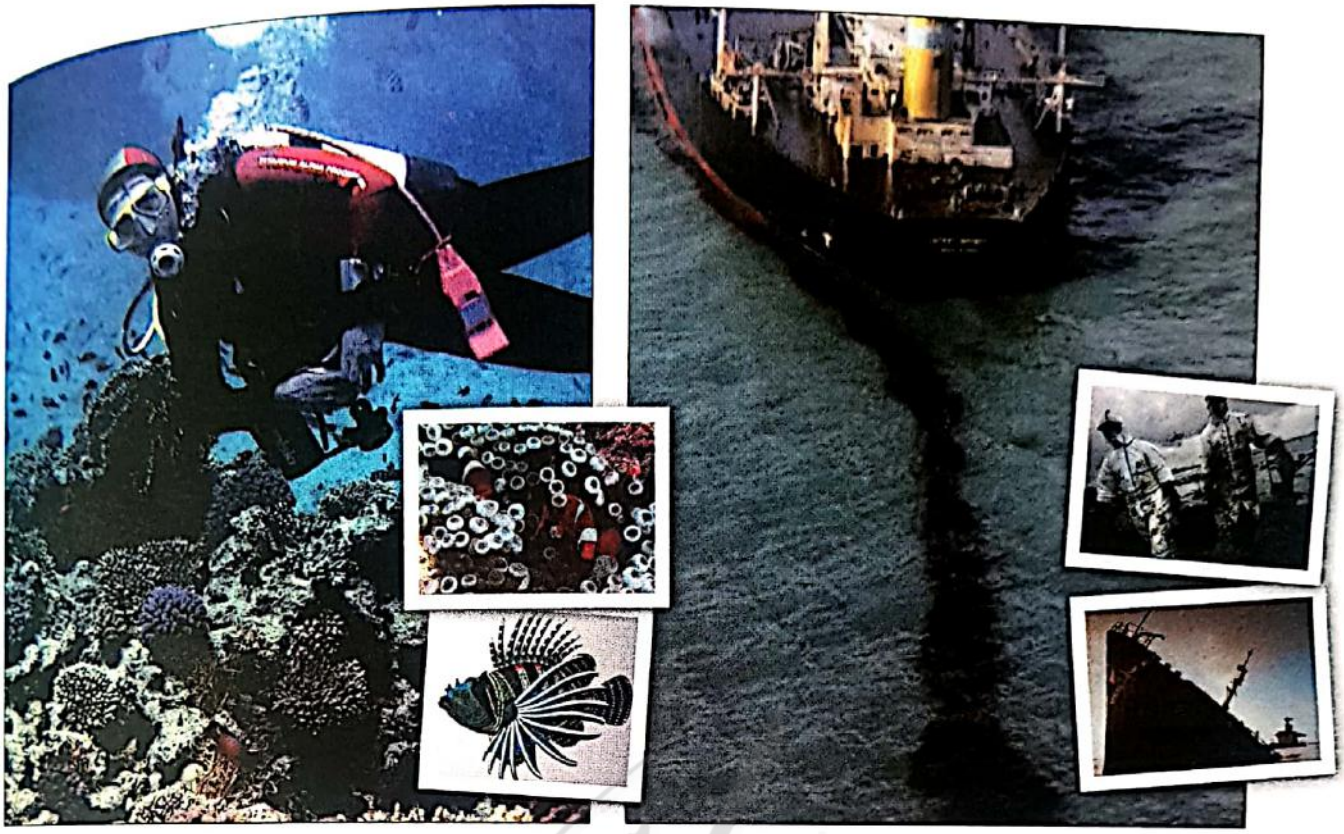

نفتکش و خروج نفت

اعماق آب‌های خلیج فارس

از دریا حفاظت کنیم

برای دانلود گام به گام های دروس دیگربه Hamkelasi.ir مراجعه کنید

خلیج‌فارس و دریای عمّان از بزرگ‌ترین زیستگاه‌های موجودات دریایی هستند. ماهی‌های تزیینی، مرجان‌ها، صدف‌ها و لاک پشت‌های کمیاب و پستاندارانی چون دلفین‌ها و نهنگ‌ها در آنها زندگی می‌کنند. دریای خزر نیز محلّ زندگی انواع ماهیان و پرندگان مهاجر است. متأسّفانه این موجودات در معرض خطر نابودی قرار گرفته‌اند و هر ساله تعداد آنها کاهش می‌یابد؛ چرا؟

فعّالیت ۶

یکی از دو فعّالیت زیر را انتخاب کنید و انجام دهید.

الف – با راهنمایی معلّم و به‌طور گروهی پوستری درباره‌ی حفاظت از دریا طرّاحی و رنگ‌آمیزی کنید و روی آن یک پیام هشدار بنویسید.

ب – همفکری کنید و فعّالیت‌هایی را که به محیط زیست دریا آسیب می‌رساند، بیان کنید. اگر شما مسئول یک منطقه‌ی ساحلی بودید برای حفظ دریا – این نعمت خداوندی – چه کارهایی می‌کردید؟

اکنون که این فصل را به پایان رساندید، روی یک کاغذ بنویسید درباره‌ی دریا چه سؤال‌های دیگری دارید؟

Scanned by CamScanner

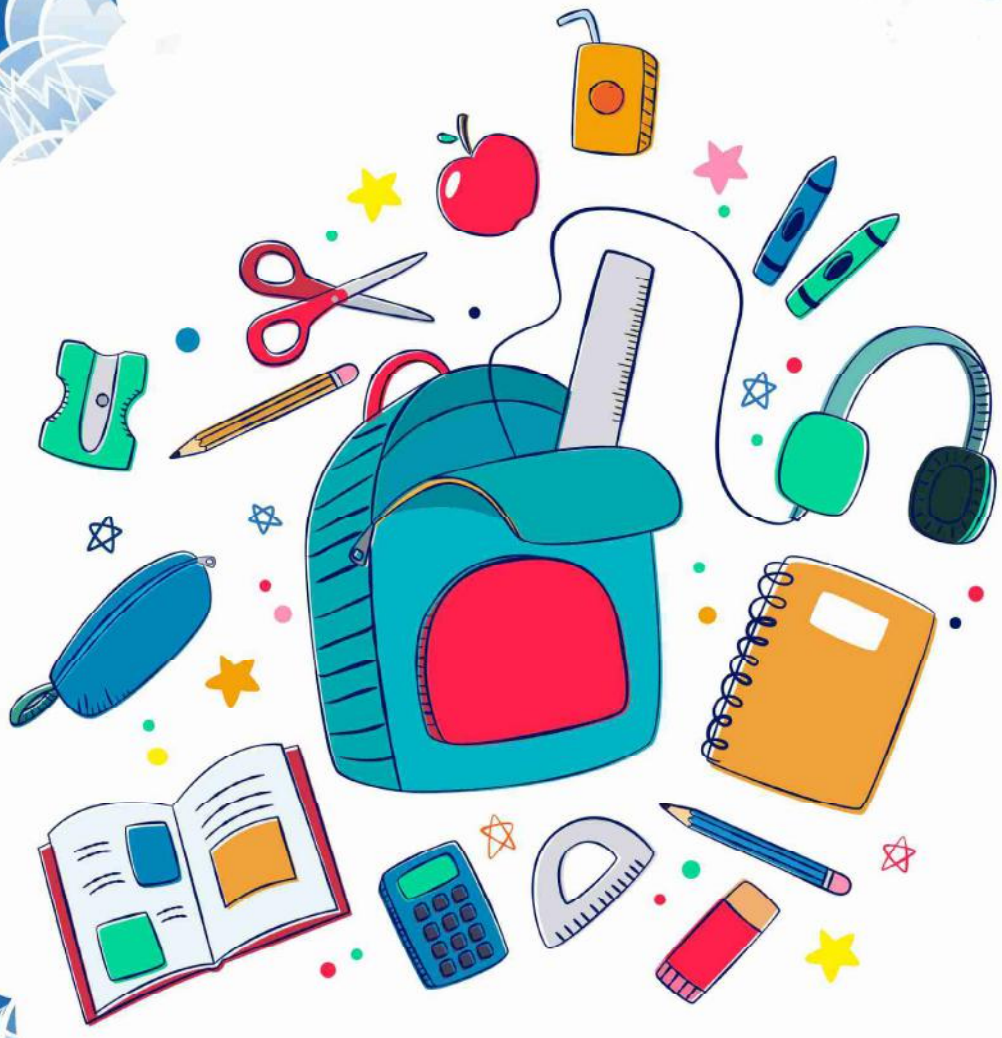

هم کلاسی

Hamkelasi.ir

برای دانلود گام به گام های دروس دیگربه Hamkelasi.ir مراجعه کنید

۱۰

فصل دهم

حوزه‌های موضوعی

فضا و مکان

فرهنگ و هویت

نظام اجتماعی

ایران و همسایگان

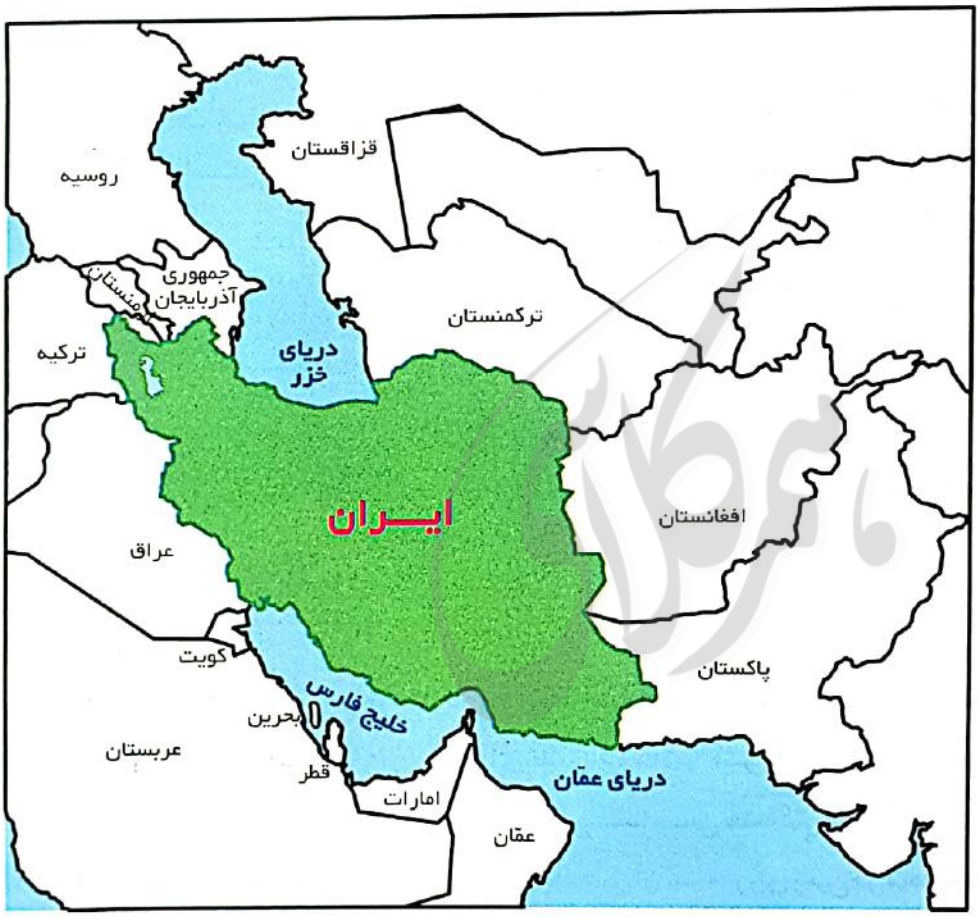

سال گذشته آموختید که کشور ما با کشورهای دیگر همسایه است. به نقشه توجّه کنید. ما با ۱۵ کشور همسایه هستیم. برخی از این کشورها از طریق خشکی و برخی دیگر از طریق دریا با ما هم‌مرز هستند. آیا می‌دانید مرز چیست؟ مرز چگونه ایجاد می‌شود؟ راستی، ما چه روابطی با کشورهای همسایه داریم؟

موضوع این فصل ایران و همسایگان است. امید است شما با آموختن مطالب و انجام‌دادن فعّالیت‌ها پاسخ پرسش‌های خود را پیدا کنید.

Scanned by CamScanner

درس ۱۹

همسایگان ما

مرز چیست؟

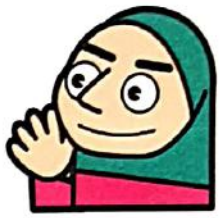

به این عکس‌ها توجّه کنید. چه چیزی این مزرعه را از مزرعه‌ی مجاور جدا می‌کند؟ بین این دو باغ چه چیزی وجود دارد؟

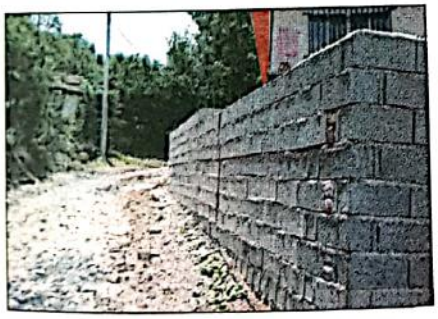

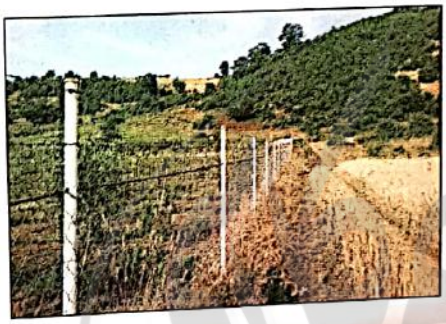

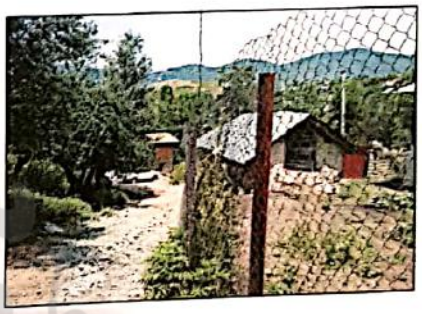

چرا بین این دو مزرعه یا باغ چنین مانعی ایجاد کرده‌اند؟ خانه‌ای که شما در آن زندگی می‌کنید، با دیوار از خانه‌ی همسایه جدا شده است. این مکان به شما تعلّق دارد و کسی نمی‌تواند بدون اجازه یا موافقت شما به خانه‌تان وارد شود.

تعیین مرز کشورها

برای دانلود گام به گام های دروس دیگربه Hamkelasi.ir مراجعه کنید.

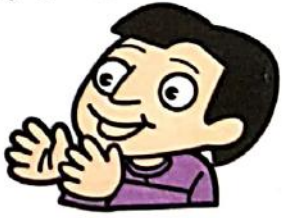

بین کشورها نیز مرز وجود دارد. مرز، خطّ مشخّصی است که کشوری را از کشور دیگر جدا می‌کند.

برای تعیین مرز، ابتدا کشورها بر سر خطوط مرزی به توافق می‌رسند و میان خود خطوطی را معیّن می‌کنند؛ سپس نقشه‌کش‌ها با دقّت نقشه‌هایی از مرزها ترسیم می‌کنند.

در مرحله‌ی بعد طبق آن نقشه، روی زمین در محلّ خطوط مرزی علامت‌گذاری می‌کنند. این علامت‌ها معمولاً میله‌ها یا تیرک‌هایی است که در زمین فرو می‌کنند.

در بعضی از مناطق مرزی، پاسگاه‌های مرزی مستقر می‌شوند. در این پاسگاه‌ها، افرادی مشغول دیده‌بانی و حفاظت از مرزها هستند تا عبور غیرقانونی از مرز صورت نگیرد. مرزبانان پرتلاش از این راه به کشور خدمت می‌کنند.

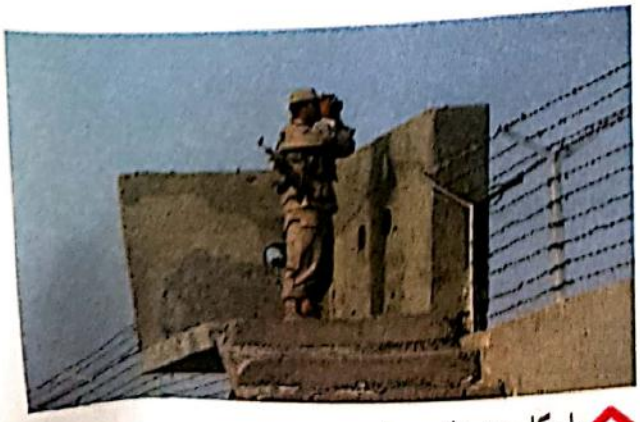

پاسگاه دیده‌بانی مرزی

Scanned by CamScanner

نکته

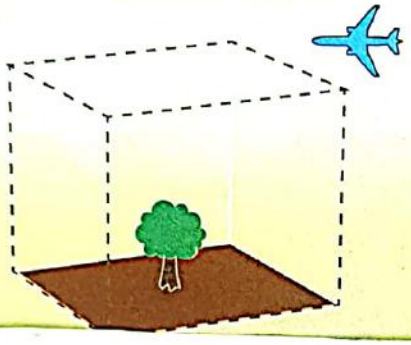

خطّ مرزی تنها روی زمین نیست؛ بلکه فضای بالای مرز زمینی هم جزء آن است؛ یعنی در بالای مرزهای زمینی، یک دیوار فرضی وجود دارد. خلبانان هنگام عبور از مرز هوایی یا آسمان هر کشور باید به آن کشور اطلاع بدهند و برای ورود از آنها اجازه بگیرند.

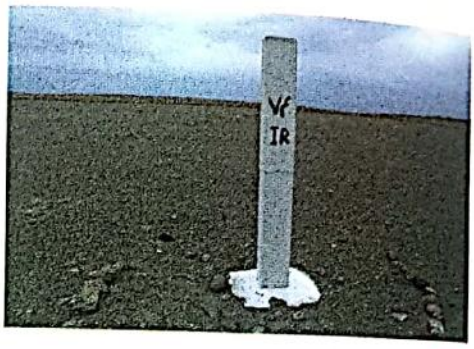

میله‌ی مرزی بر روی زمین

برای دانلود گام به گام های دروس دیگربه Hamkelasi.ir مراجعه کنید

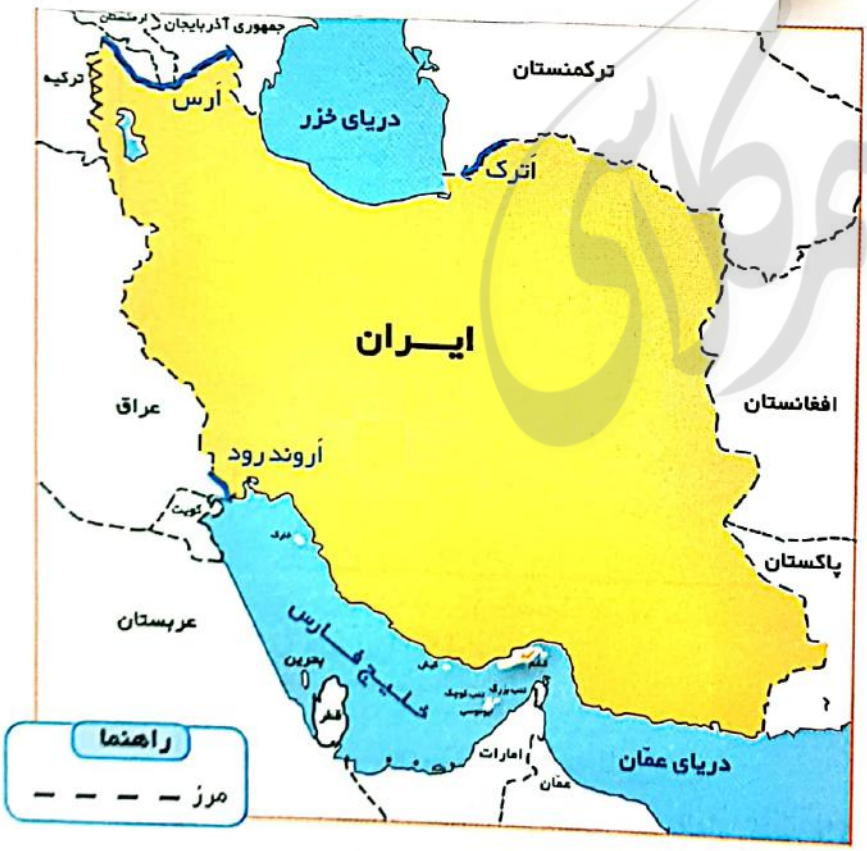

اکنون به نقشه توجّه کنید. این نقشه مرزهای خشکی ایران را با کشورهای همسایه نشان می‌دهد.

ایران با کدام کشور، طولانی‌ترین مرز را دارد؟

کوتاه‌ترین مرز ایران با کدام کشور است؟

گاهی یک پدیده‌ی طبیعی مانند رودخانه، کوه، بیابان و دریاچه بین دو کشور قرار دارد و از همان پدیده‌ها برای تعیین مرز استفاده می‌کنند؛ مثلاً کوه‌های آرارات بخشی از مرز ایران و ترکیه را تشکیل می‌دهد.

به نقشه توجّه کنید و چند رود مرزی ایران را نام ببرید. این رودها ایران را از کدام کشورها جدا می‌کنند؟

فعالیت ۱

کاربرگه‌ی شماره‌ی ۲۴ را در کلاس کامل کنید.

Scanned by CamScanner

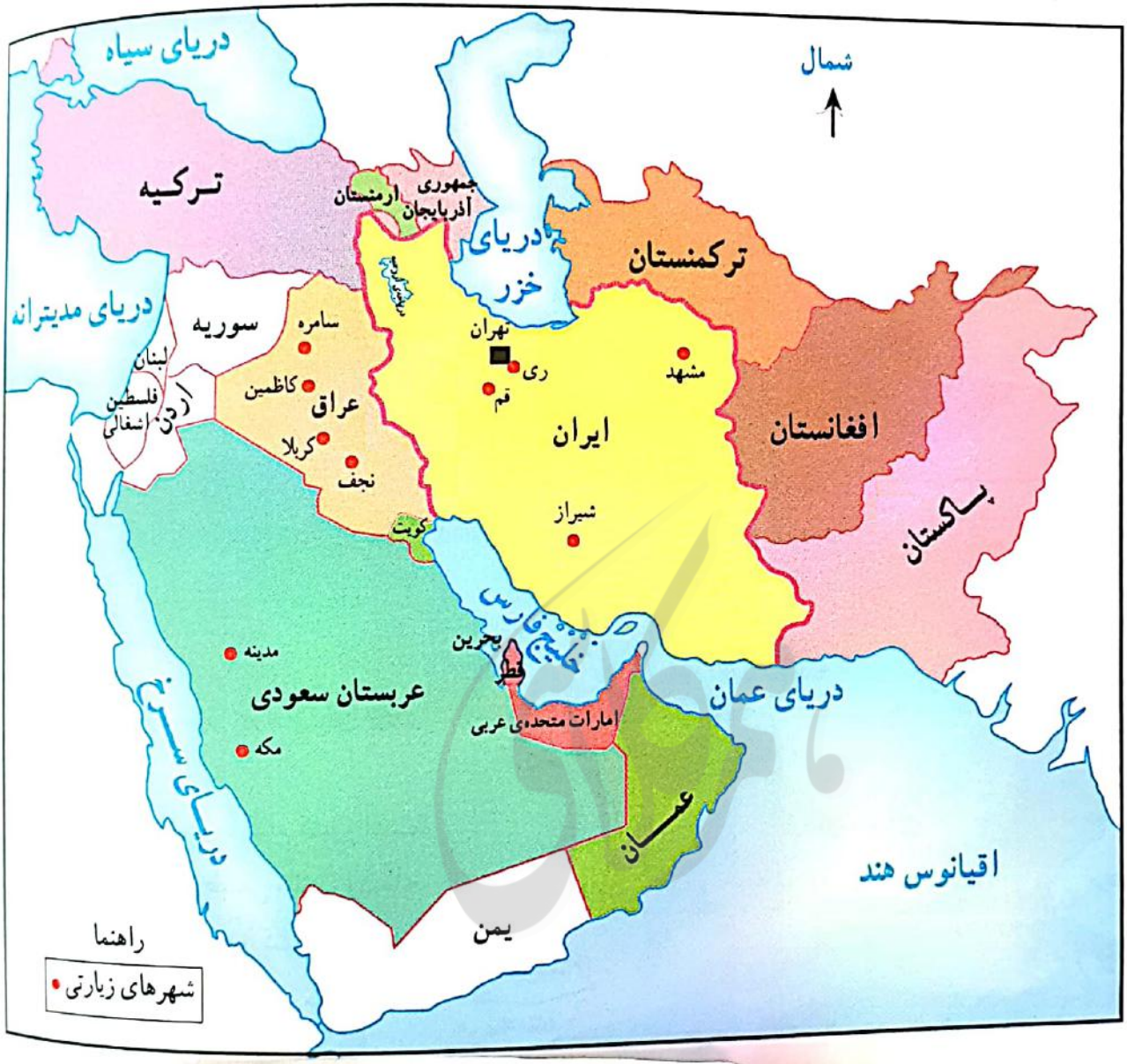

ما فقط به‌وسیله‌ی مرزهای خشکی از کشورهای همسایه جدا نمی‌شویم بلکه از طریق دریا نیز با بعضی کشورها همسایه هستیم. کدام کشورها از طریق دریا با ما همسایه هستند؟ نام ببرید.

برای دانلود گام به گام های دروس دیگربه Hamkelasi.ir مراجعه کنید.

روابط ما با همسایگان

ما با کشورهای همسایه‌ی خود روابط مختلفی داریم.

- بخشی از روابط ما روابط بازرگانی است؛ یعنی ما به این کشورها کالاهایی را صادر می‌کنیم و از آنها کالاهایی را می‌خریم.
- ما همچنین با کشورهای همسایه روابط فرهنگی داریم. همه‌ساله عدّه‌ی زیادی از مردم کشور ما برای زیارت خانه‌ی کعبه و مرقد مطهّر پیامبر گرامی اسلام (ص) به کشور عربستان سفر می‌کنند.

همچنین زائران حرم حضرت علی بن ابیطالب (ع)، امام حسین (ع) و حضرت ابوالفضل (ع) به کشور عراق سفر می‌کنند.

عدّه‌ای از مسلمانان کشورهای همسایه‌ی ایران نیز برای زیارت مرقد امام هشتم امام رضا (ع) و حضرت معصومه (س) به ایران سفر می‌کنند.

Scanned by CamScanner

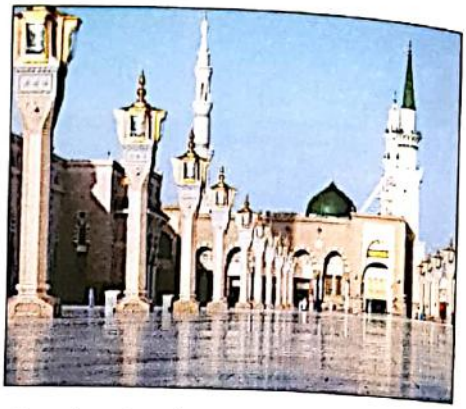

مدینه‌ی منوّره،مرقد مطهّر پیامبر اکرم (ص)

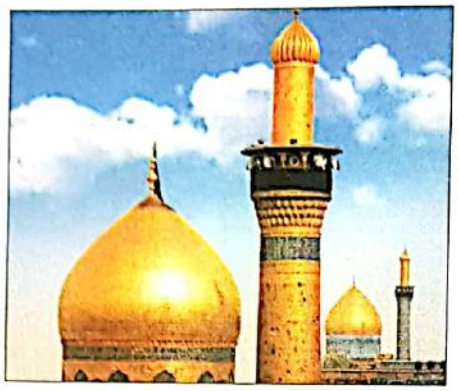

حرم مطهّر حضرت امام حسین (ع) و حضرت ابوالفضل (ع) در کربلا

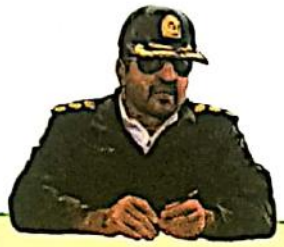

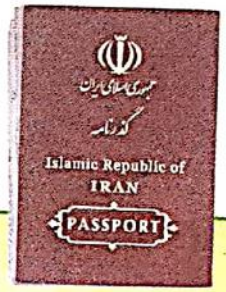

علاوه بر سفرهای زیارتی، عدّه‌ای از مردم کشورهای همسایه برای دیدن آثار و بناهای تاریخی و مناطق زیبای ایران به کشور ما سفر می‌کنند . مردم ایران هم به منظور بازدید آثار تاریخی و مناطق تفریحی به کشورهای همسایه سفر می‌کنند.

نکته

- برای اینکه یک فرد از کشور خارج بشود به «گذرنامه» یا پاسپورت نیاز دارد؛ برای مثال وقتی یک فرد ایرانی می‌خواهد به کشور دیگر برود، باید از دولت ایران گذرنامه بگیرد. گذرنامه مانند شناسنامه‌ی خارجی فرد است و در آن مشخّصات فرد و ایرانی بودن او ذکر شده است.
- برای مسافرت به کشور دیگر باید از سفارتخانه‌ی آن کشور اجازه گرفت. به این اجازه «روادید» یا ویزا می‌گویند. وقتی یک کشور به یک فرد ویزا می‌دهد به او اجازه یا پذیرش داده است تا به آنجا سفر کند.

فعّالیت ۲

خانه کعبه و حرم مطهر حضرت محمد (مدینه) در مکه در کشور عربستان

خانه‌ی کعبه؛ حرم مطهّر پیامبر گرامی اسلام (ص)؛ حرم حضرت علی‌بن ابیطالب (ع)؛ امام حسین (ع) و حضرت ابوالفضل (ع) در کدام شهرهای کشورهای همسایه قرار دارند؟ روی نقشه دور این شهرها خط بکشید.

حرم حضرت علی (نجف اشرف) و امام حسین و حضرت ابوالفضل در شهر (کربلا)

شباهت‌های ما و همسایگان

بین ما و کشورهای همسایه شباهت‌هایی وجود دارد. به برخی از این شباهت‌ها دقّت کنید.

دین : مردم همه‌ی کشورهای همسایه‌ی ایران به جز ارمنستان مسلمان هستند.

مردم کشور ارمنستان مسیحی هستند.

زبان : در کشوری مانند افغانستان زبان فارسی رایج است و مردم کشورهای افغانستان و پاکستان به زبان و ادبیات فارسی علاقه‌مندند.

برای دانلود گام به گام های دروس دیگربه Hamkelasi.ir مراجعه کنید.

Scanned by CamScanner

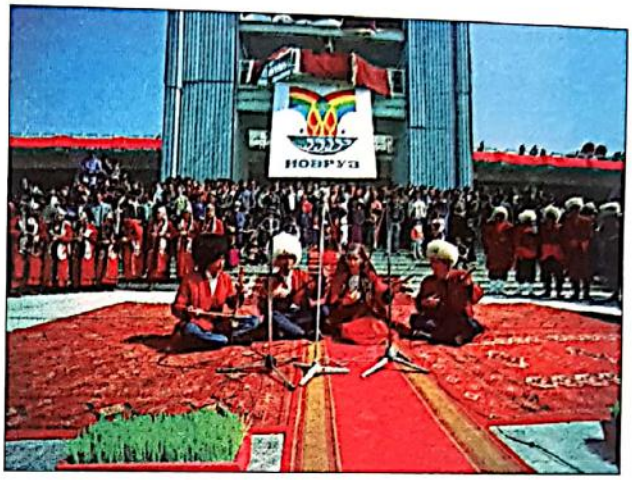

برگزاری جشن نوروز در یکی از کشورهای همسایه

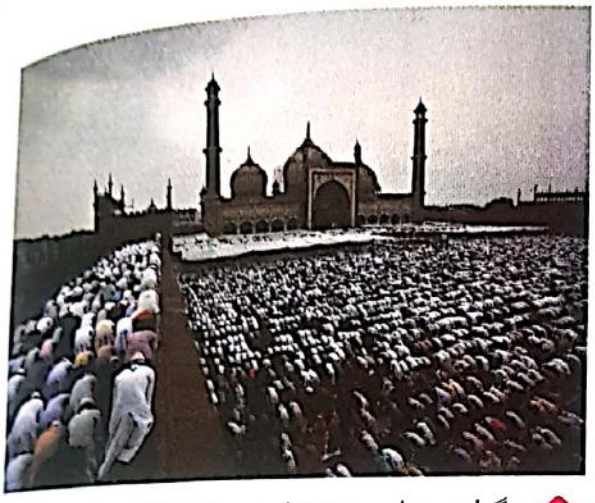

برگزاری مراسم عید فطر در یکی از کشورهای همسایه

جشن‌ها و اعیاد

برای دانلود گام به گام های دروس دیگربه Hamkelasi.ir مراجعه کنید

نوروز یکی از کهن‌ترین جشن‌های به جا مانده از دوران ایران باستان است که در کشورهای همسایه نیز جشن گرفته می‌شود. در افغانستان سال رسمی با نوروز شروع می‌شود. در بعضی کشورهای دیگر نوروز به عنوان آغاز فصل بهار جشن گرفته می‌شود. هنگام نوروز در ایران سفره‌ی هفت‌سین می‌چینند.

در کابل و مرزهای شمال افغانستان و برخی شهرهای پاکستان چیدن سفره‌ی هفت میوه رواج دارد. در جمهوری آذربایجان، روی سفره‌های نوروزی آجیل می‌گذارند. در پاکستان نوروز را «عالم افروز» می‌نامند. در ترکمنستان اجرای مراسم ورزشی و بازی‌های مختلف و طبیعت‌گردی هنگام نوروز رایج است. برخی از مردم شمال کشور ترکیه نیز نوروز را جشن می‌گیرند.

از آنجا که مردم کشورهای همسایه‌ی ما مسلمان هستند، مراسم و اعیاد دینی مانند عید فطر و عید قربان در همه‌ی این کشورها با شکوه برگزار می‌شود و این روزها تعطیل هستند.

فعالیت ۳

آیا تاکنون به یکی از کشورهای همسایه سفر کرده اید؟ اگر پاسخ شما بلی است در کلاس تعریف کنید

فعالیت ۴

اگر قرار باشد از یکی از کشورهای همسایه‌ی ایران دیدن کنید، کدام را انتخاب می‌کنید؟ دلایل شما برای سفر به آن کشور چیست؟

فعالیت ۵

فکر کنید چرا نوروز که یک جشن ایرانی است در کشورهای همسایه‌ی ما نیز وجود دارد؟

ایران در زمان گذشته بسیار وسیع تر از زمان کنونی بوده است و قسمت هایی از کشورهای همسایه جز قلمرو بوده است در نتیجه مراسم آداب و رسوم مشترکی دارند.

Scanned by CamScanner

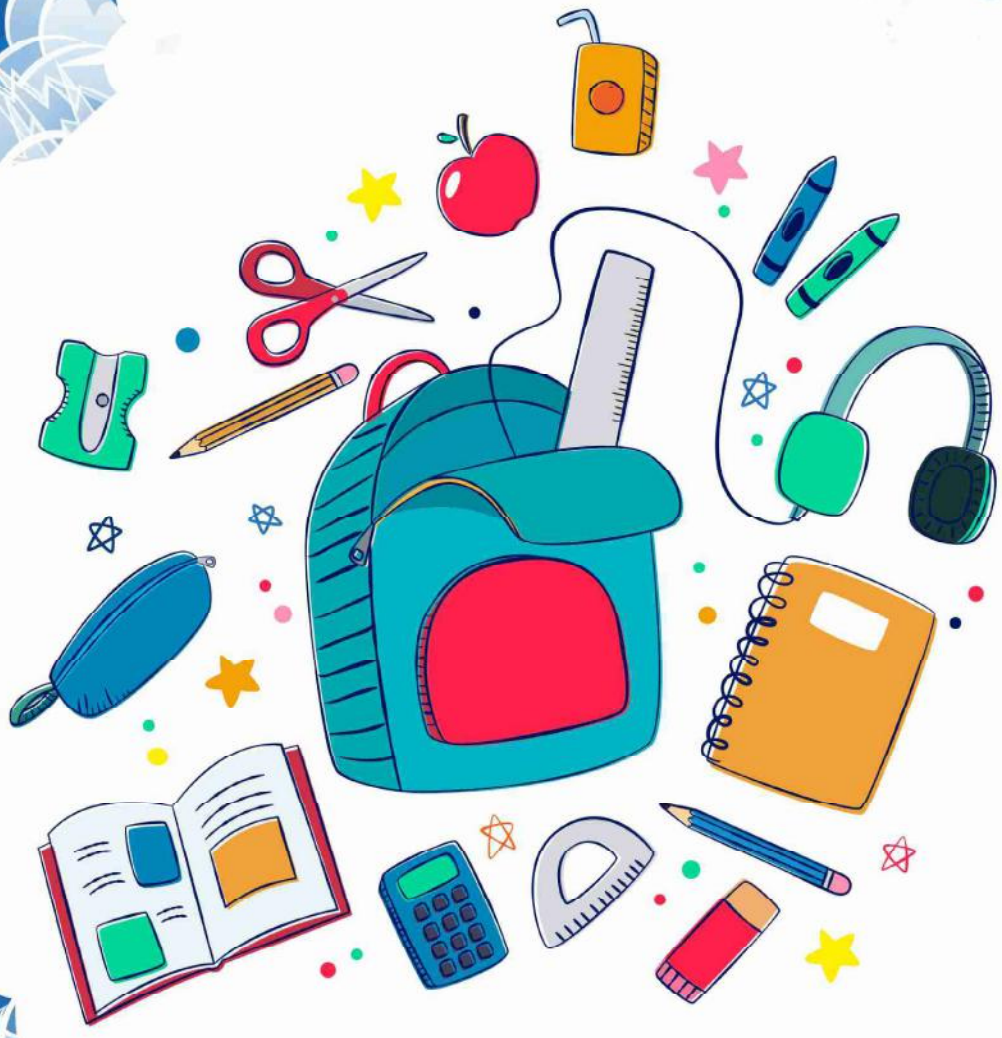

هم کلاسی

Hamkelasi.ir

برای دانلود گام به گام های دروس دیگربه Hamkelasi.ir مراجعه کنید

درس ۲۰

مطالعه‌ی موردی

همان طور که می دانید ایران با کشورهای مختلفی همسایه است. در این درس یک همسایه‌ی شرقی و یک همسایه‌ی غربی را برای مطالعه انتخاب کرده ایم. این مطالب را مطالعه کنید و به فعّالیت ها پاسخ دهید.

مطالعه برای انجام فعّالیت

(۱)

ترکیه

ترکیه در دوره‌های مختلف تاریخی، فراز و نشیب‌های زیادی داشته است. در گذشته‌های دور این سرزمین به تصرّف امپراتوری هخامنشی در آمده بود. ترکیه سال‌ها تحت نفوذ امپراتوری روم شرقی بود. بعدها در دوره‌ی اسلامی مرکز امپراتوری عثمانی شد. به همین دلیل در این کشور آثار و بناهای تاریخی زیادی از هر دوره به جا مانده است. مسجد ایاصوفیه که امروزه به موزه تبدیل شده است و مسجد سلطان احمد در استانبول از بناهای باشکوه این کشور هستند.

ترکیه از کشورهایی است که همه ساله، هم به دلیل مناطق طبیعی زیبا و سواحل آفتابی و هم بناهای تاریخی، گردشگران زیادی را از سراسر جهان جذب می کند.

این کشور از راه گردشگری درآمد زیادی به دست می‌آورد.

موقعیت مکانی: قسمت بیشتر آن در جنوب غربی آسیا و قسمت کوچکی از آن در قاره‌ی اروپا است.

ناهمواری: بیشتر نواحی آن کوهستانی و در کناره‌های دریاها، پست و جلگه‌ای است.

آب و هوا: در سواحل، ملایم و مرطوب و در نواحی داخلی نسبتاً خشک و در شمال و شمال شرقی کوهستانی

مساحت: ۷۸۲ هزار کیلومترمربع

جمعیت: ۷۳ میلیون نفر

۶۵ درصد شهرنشین

پایتخت: آنکارا

زبان رسمی: ترکی (استانبولی)

دین: اسلام

شهرهای مهم: استانبول، آنکارا، ازمیر، آدانا، بورسا

واحد پول: لیر

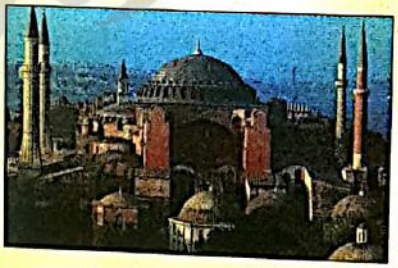

مسجد ایاصوفیه، استانبول

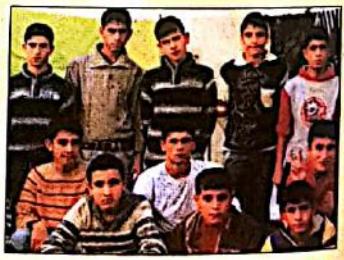

چهره‌ی نوجوانان ترکیه

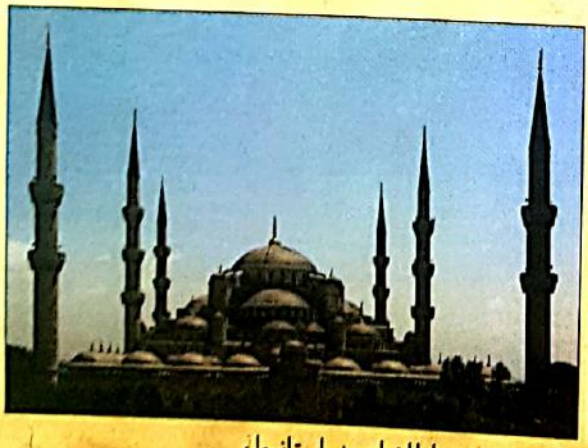

مسجد سلطان احمد، استانبول

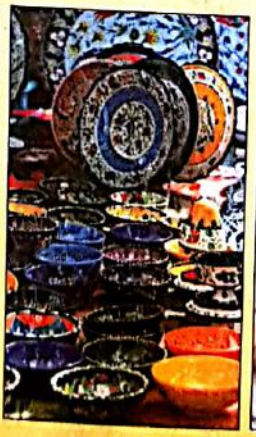

صنایع دستی

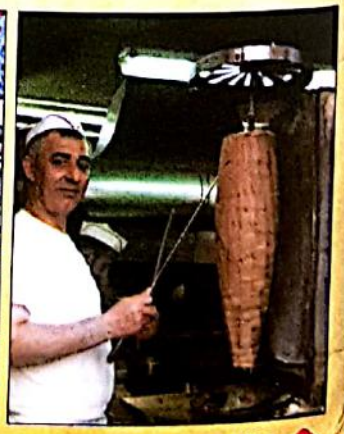

غذا: کباب ترکی

Scanned by CamScanner

برای دانلود گام به گام های دروس دیگربه Hamkelasi.ir مراجعه کنید

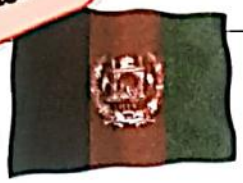

مطالعه برای انجام فعالیت

موقعیت مکانی : در آسیای میانه قرار دارد و محصور در خشکی است.

ناهمواری : بیشتر نواحی آن کوهستانی است.

آب و هوا : زمستان های سرد و تابستان‌های گرم (قاره ای)

مساحت : ۶۵۲ هزار کیلومترمربع

جمعیت : حدود ۳۰ میلیون نفر

۲۱ درصد شهرنشین

پایتخت : کابل

زبان رسمی : فارسی دری و پشتو

دین : اسلام

شهرهای مهم : کابل، قندهار، مزارشریف، جلال آباد

واحد پول : افغانی

(۲)

افغانستان

افغانستان از دیرباز به دلیل قرار گرفتن در مسیر جادّه‌ی ابریشم، محلّ پیوند فرهنگ‌های گوناگون بوده است. در این منطقه، شاعران و نویسندگان و دانشمندان بزرگی تحت‌تأثیر فرهنگ اسلامی نمایان شده‌اند.

در افغانستان بناهای تاریخی مهمّی وجود دارد که از نظر معماری بسیار باشکوه هستند. مسجد آبی در مزار شریف، درّه‌ی بامیان و مناره‌ی جم از مکان های تاریخی و دیدنی معروف در این کشور هستند.

از چند دهه‌ی پیش مردم افغانستان جنگ‌ها و مشکلات زیادی را تحمّل کرده‌اند. ابتدا ارتش شوروی این کشور را اشغال کرد. مجاهدان افغانی، اشغالگران را از خاک خود بیرون کردند؛ امّا حکومت طالبان روی کار آمد و خرابی‌های زیادی در این کشور به بار آورد. سپس این کشور به اشغال نظامی آمریکا درآمد. هم‌اکنون مردم افغانستان آرزو دارند و تلاش می‌کنند که مشکلات را از میان بردارند و کشورشان را بسازند.

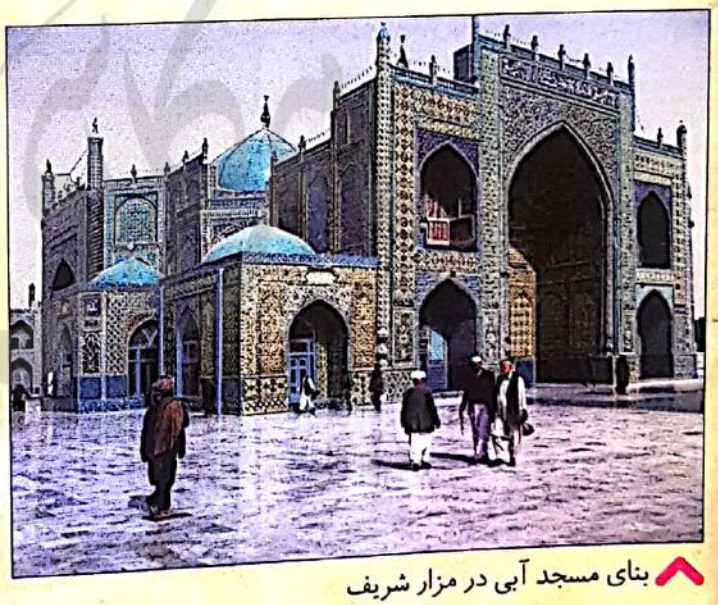

بنای مسجد آبی در مزار شریف

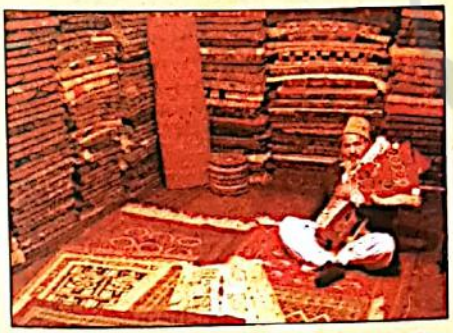

صنایع دستی

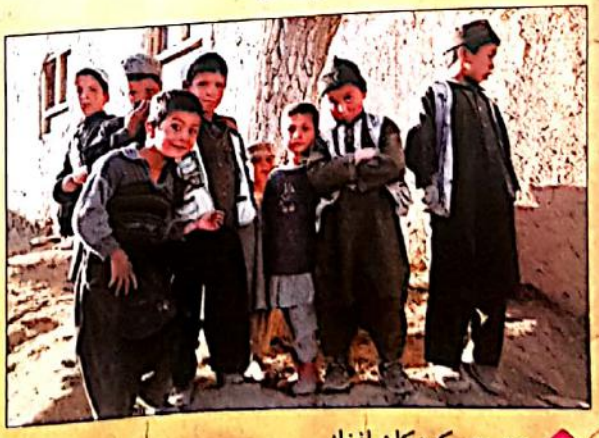

چهره‌ی کودکان افغانی

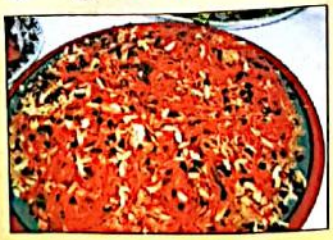

غذا: قابُلی پلو

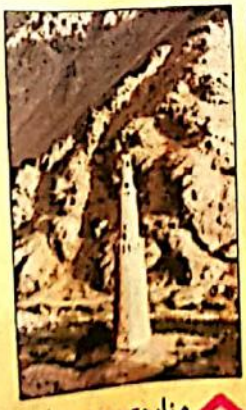

مناره‌ی جم

Scanned by CamScanner

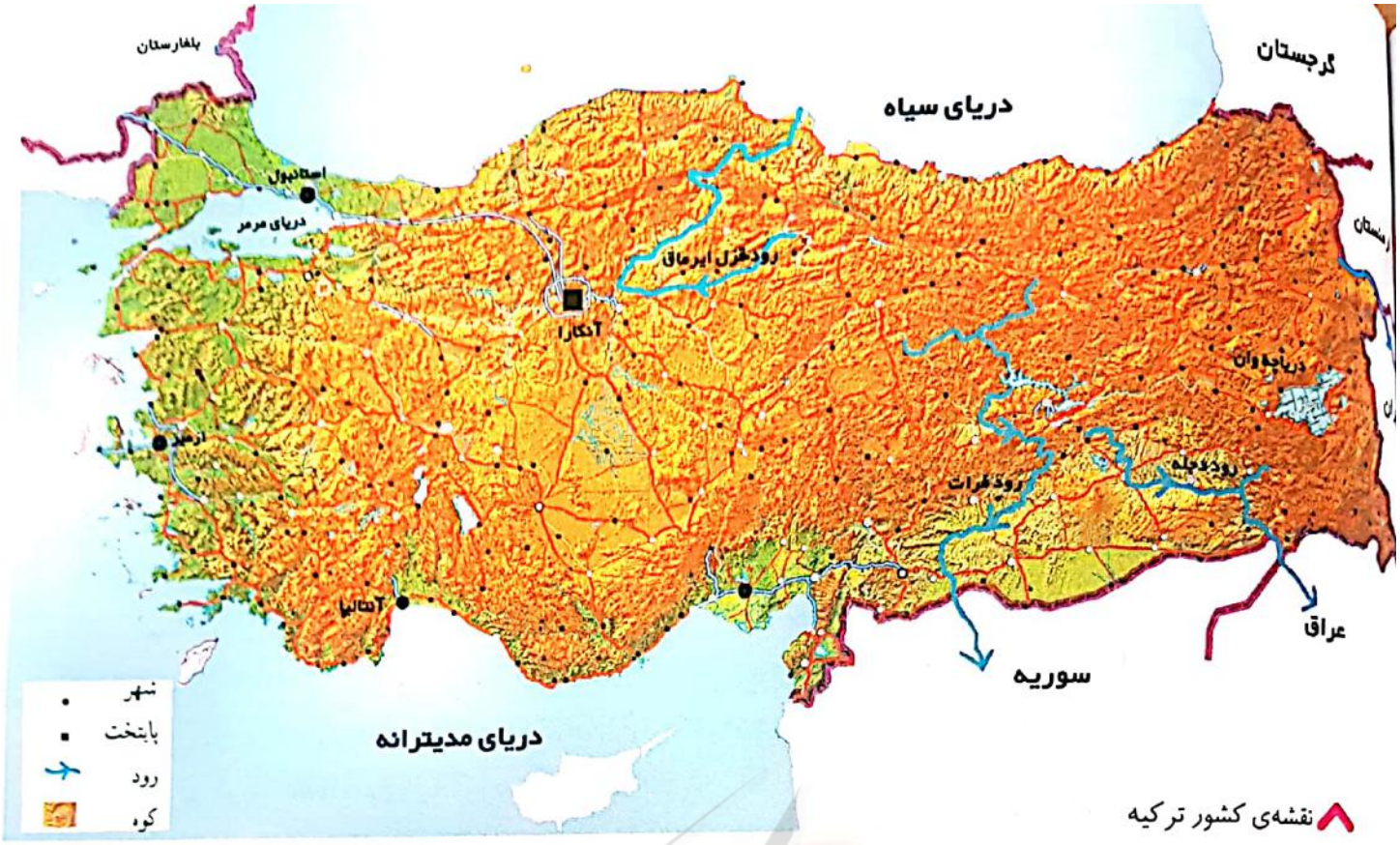

نقشه‌ی کشور ترکیه

برای دانلود گام به گام های دروس دیگربه Hamkelasi.ir مراجعه کنید

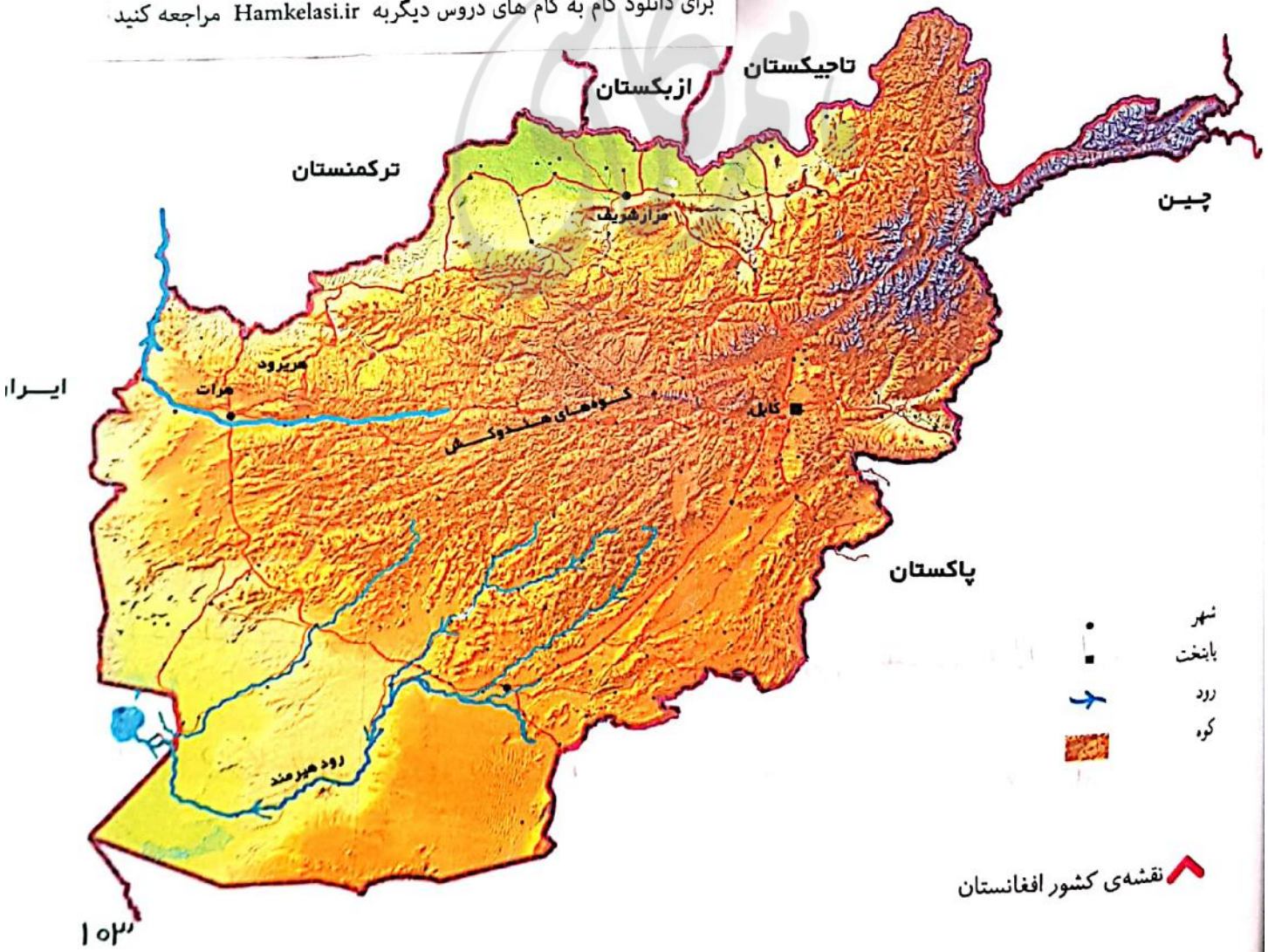

نقشه‌ی کشور افغانستان

Scanned by CamScanner

و پاکستان راه دارد.

فعالیت ۱

مقایسه کنید: افغانستان به دریا راه ندارد. اما به کشورهای ترکمنستان، تاجیکستان، چین، ازبکستان و همسایه نزدیک دارد و به کشورهای قرقیزستان - ایران - عراق - سوریه و بلغارستان راه دارد.

- ترکیه به کدام کشورها و دریاها دسترسی دارد؟ افغانستان چطور؟ راه دارد ترکیه دریای سیاه، مرمره
- به نظر شما کدام کشور، موقعیت مکانی بهتری دارد؟ چرا؟ دلیل بیاورید.
- آب و هوای ترکیه و افغانستان را با هم مقایسه کنید. ترکیه - به دریا راه دارد. آب و هوای ملایم چرا
- جمعیت ترکیه و افغانستان را با هم مقایسه کنید. اما افغانستان، زمستان سرد و تابستان نسبتاً داغ دارد
- ترکیه و افغانستان چه اشتراکاتی با هم دارند؟ ترکیه ۷۲ میلیون نفر - افغانستان ۳۰ میلیون نفر
- از نظر فرهنگی (دین، زبان، بناهای تاریخی) ترکیه و افغانستان را با هم مقایسه کنید. (دین اسلام و کوهستانی بودن آب و هوای خشک و
- چرا با اینکه در افغانستان بناهای تاریخی و مکان‌های دیدنی وجود دارد در این کشور گردشگری رونقی ندارد؟ عدم وجود امنیت و فضای جنگی - مشکلات به علت عدم امکانات برای گردشگری می‌شود
- چرا عدّه‌ای از مردم کشور افغانستان به کشورهای دیگر از جمله ایران مهاجرت کرده‌اند؟ شما برای مردم افغانستان چه آرزویی دارید؟

سال‌های طولانی جنگ، عدم وجود امنیت و نبود شغل - داشتن درآمد کافی - فقر، آرزوی صلح و آبادی کشور افغانستان

فعالیت ۲

یکی از دو فعّالیت زیر را انتخاب کنید و انجام دهید.

الف – فرض کنید دوستی در یکی از کشورهای همسایه دارید که می‌خواهد به ایران سفر کند و از شما خواسته است درباره‌ی ایران برایش توضیح دهید. نامه‌ای در کاربرگه‌ی شماره‌ی ۲۵ به او بنویسید و کشور خود را معرّفی کنید.

ب – به‌طور گروهی با کمک معلّم و استفاده از کتابخانه‌ی مدرسه یا سایر منابع درباره‌ی یکی از کشورهای همسایه، مطالبی جمع‌آوری و یک روزنامه‌دیواری درست کنید. در روزنامه‌ی خودتان نقشه و تصاویری از آن کشور به‌کار ببرید.

برای دانلود گام به گام های دروس دیگربه Hamkelasi.ir مراجعه کنید

اکنون که این فصل را به پایان رساندید، روی یک برگ کاغذ بنویسید چه سؤال‌های دیگری درباره‌ی همسایگان ایران دارید؟

ترکیه: دین اسلام - زبان ترکی استانبولی - مسجد ایا صوفیه - مسجد سلطان احمد

افغانستان: دین اسلام - دری و پشتو - مسجد آبی در مزار شریف - دره‌ی بامیان - مناره جام

Scanned by CamScanner

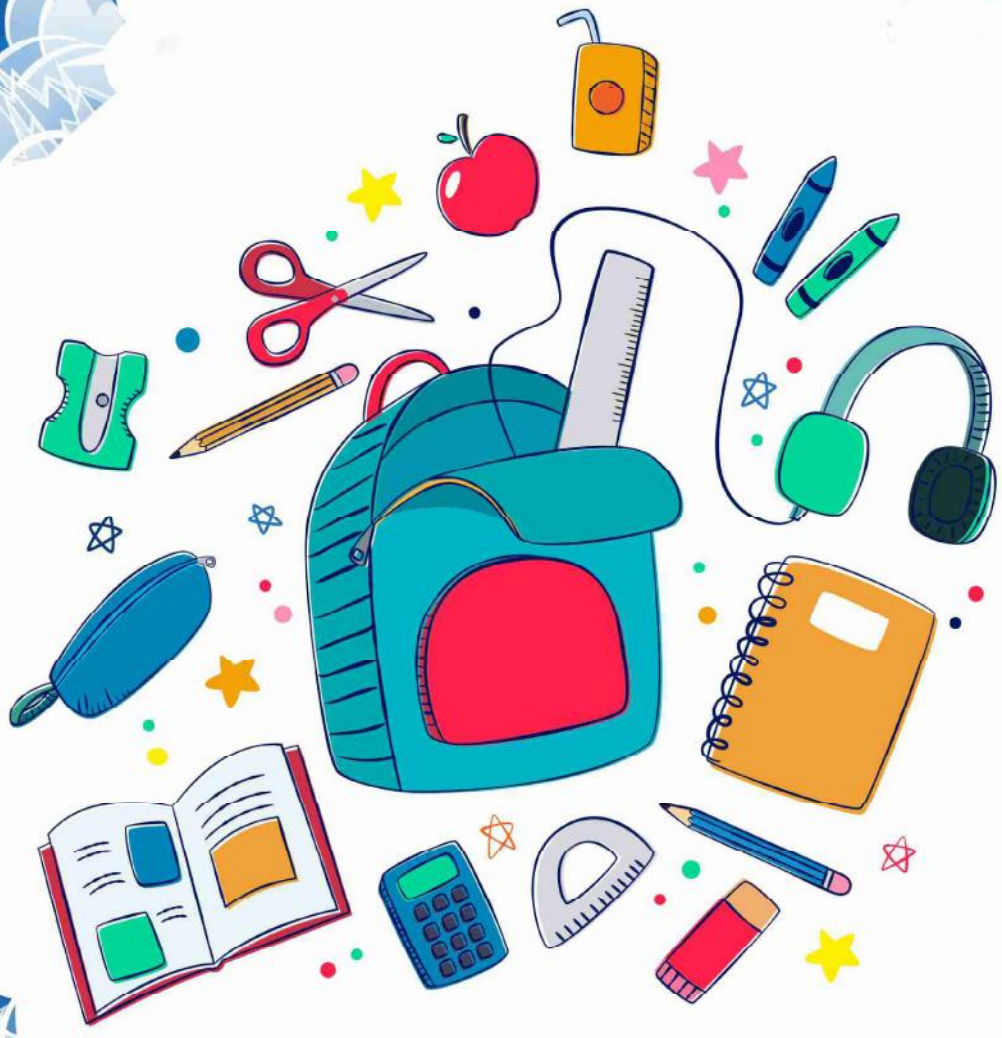

هم کلاسی

Hamkelasi.ir

برای دانلود گام به گام های دروس دیگربه Hamkelasi.ir مراجعه کنید

۱۱

فصل یازدهم

حوزه‌های موضوعی

زمان، تداوم و تغییر

مکان و فضا

فرهنگ و هویت

ایستادگی در برابر بیگانگان

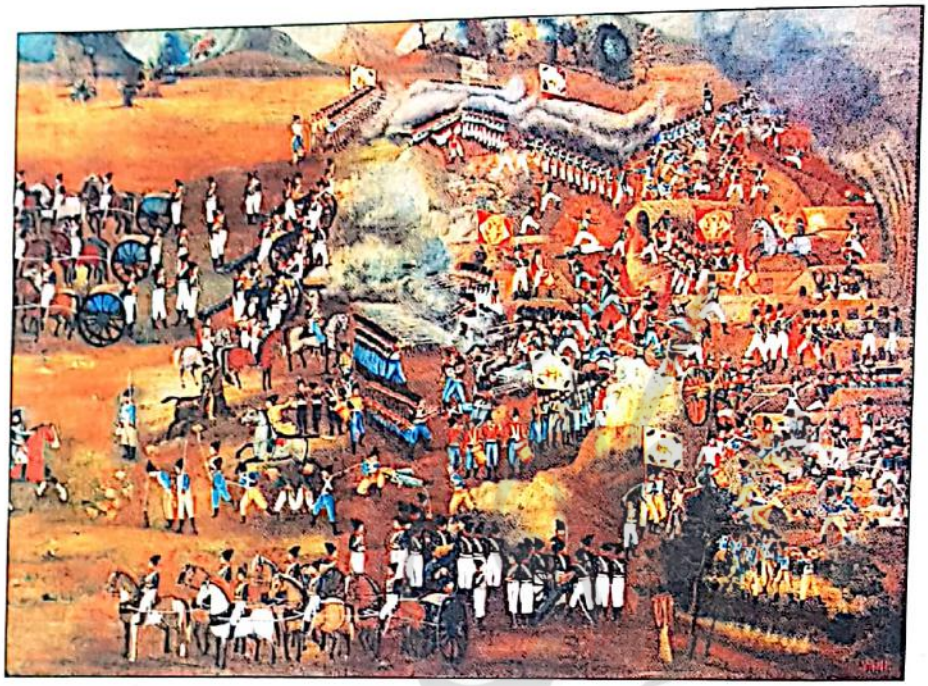

تابلوی نقّاشی از جنگ ایران و روس در عهد فتحعلی شاه قاجار

این بار ماشین زمان، شما را حدود صد سال به عقب برده است. شما در ایران هستید. مردم را پریشان و اندوهگین می‌بینید. با آنها گفت‌وگو می‌کنید. از سفرهای شاه و شاهزادگان به اروپا، رفت و آمد بیگانگان در دربار و دخالت آنها در امور کشور مطالبی می‌شنوید و می‌فهمید که نظامیان روسیه، شمال ایران را اشغال کرده‌اند و انگلیس‌ها از جنوب هجوم آورده‌اند. گروهی از مردم فداکار در حال مبارزه و جنگ با آنها هستند. فقر و بدبختی همه‌جا را گرفته... از خود می‌پرسید چرا بیگانگان به این کشور هجوم آورده‌اند؟ آنها چه می‌خواهند؟ چرا مردم در چنین وضعیتی زندگی می‌کنند؟ چه کسانی به استعمارگران اجازه می‌دهند تا در کشور دخالت کنند؟

موضوع این فصل استعمار و ایستادگی در برابر بیگانگان است. امید است شما با آموختن مطالب این فصل و انجام‌دادن فعّالیت‌های آن بتوانید پاسخ پرسش‌های خودتان را پیدا کنید.

Scanned by CamScanner

برای دانلود گام به گام های دروس دیگربه Hamkelasi.ir مراجعه کنید

درس ۲۱

استعمار چیست؟

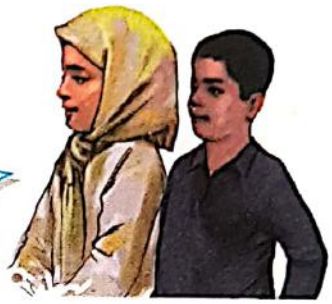

استعمار یعنی چه؟

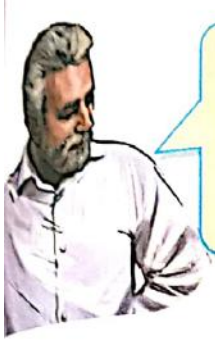

استعمارگر کیست؟

بچّه‌ها
برای اینکه با این موضوع آشنا شویم، بیایید قدری به عقب برگردیم...

تغییر و تحول در اروپا

در درس‌های گذشته خواندید در دوره‌ای که مسلمانان در عصر شکوفایی علم و فرهنگ زندگی می‌کردند، اروپاییان در عصر تاریکی به‌سر می‌بردند. به‌تدریج تغییر و تحوّلاتی در اروپا به‌وجود آمد و اروپاییان قدرتمند شدند. راستی چه عواملی موجب قدرتمندی آنها شد؟

۱ــ علوم و فنون از جهان اسلام به اروپا انتقال یافت.

حدود چهار قرن پیش، تجارت و داد و ستد میان اروپاییان و مسلمانان گسترش یافته بود. اروپاییان از طریق دریای مدیترانه و شمال آفریقا، محصولاتی نظیر شکر، قهوه، کاغذ، قطب‌نما، داروی گیاهی و ادویه را از مسلمانان خریداری می‌کردند. در این رفت و آمدها، علوم و فنون مسلمانان مورد توجّه آنها قرار می‌گرفت. اروپاییان کتاب‌های پزشکی جهان اسلام و بسیاری کتاب‌های دیگر علوم اسلامی را به زبان خودشان ترجمه کردند و توانستند از این علوم استفاده کنند. به‌تدریج علوم و فنون مسلمانان به شیوه‌های مختلف به اروپا انتقال یافت.

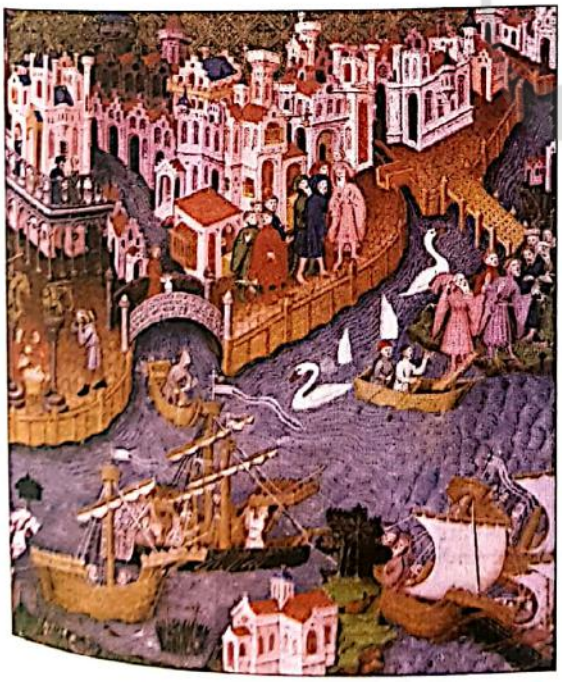

ساختن شهرها در اروپا

۲ــ تجارت و بازرگانی در اروپا رونق یافت.

تجارت موجب شد ثروت اروپاییان بیشتر شود. شهر و شهرنشینی رشد کرد و شکل زندگی مردم را تغییر داد. به‌تدریج کارگاه‌های صنعتی افزایش یافت.

Scanned by CamScanner

۳ـ اروپاییان در علم و هنر پیشرفت کردند.

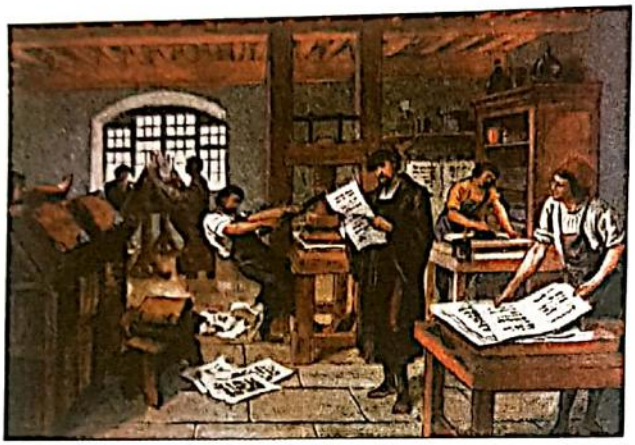

یک کارگاه چاپ در اروپا

اروپاییان در علوم و فنون پیشرفت‌هایی کردند. اختراع دستگاه چاپ به‌وسیله‌ی گوتنبرگ و تلسکوپ به‌وسیله‌ی گالیله، نمونه‌هایی از اختراعات آن دوره است.

از بین علومی که در آن دوره بسیار مورد علاقه‌ی اروپاییان قرارگرفت، جغرافیا و ستاره‌شناسی (نجوم) بود. این دو علم به شناخت سرزمین‌ها و راه‌های دریایی و تجارت کمک می‌کرد.

۴ـ اروپاییان با اکتشافات جغرافیایی، استعمارگری را آغاز کردند.

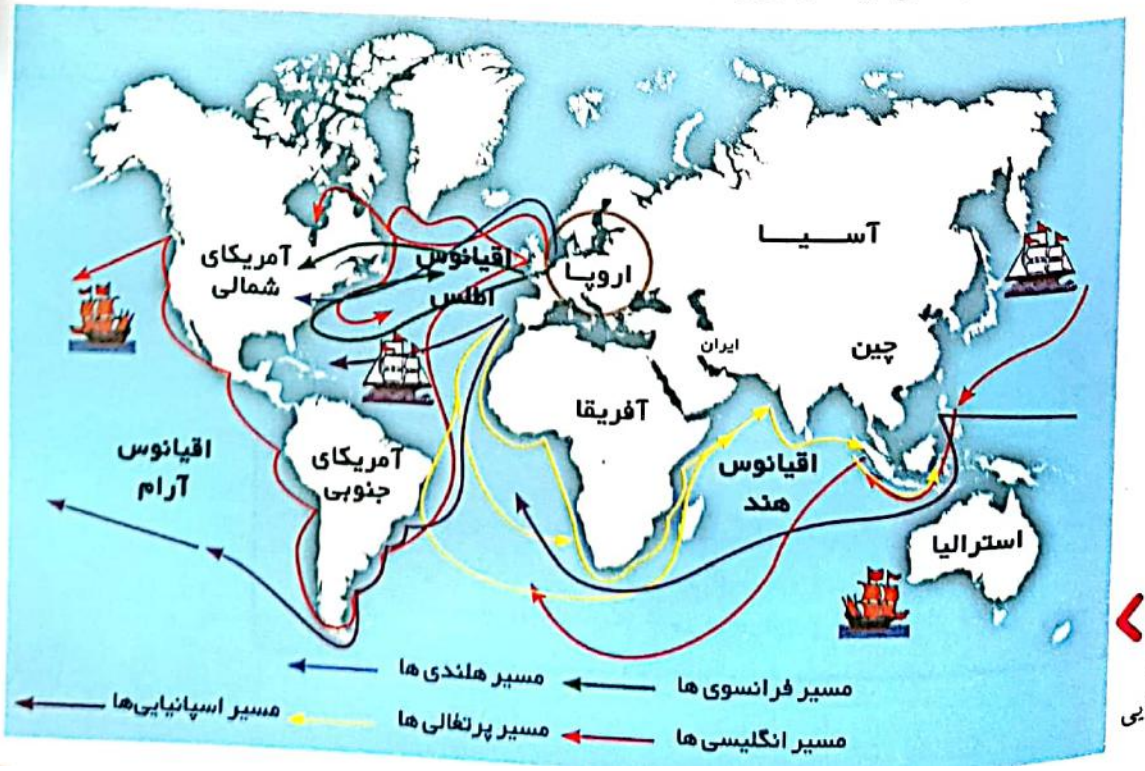

بشر امروز می‌داند که زمین کروی است. او همه‌ی قاره‌ها و سرزمین‌های کره‌ی زمین را می‌شناسد و می‌تواند به راحتی به همه جا سفر کند؛ امّا چهارصد سال پیش چنین چیزی نبود. انسان‌ها از سایر مناطق کره‌ی زمین اطّلاع اندکی داشتند. در آن زمان اروپاییان از نقشه‌هایی که جغرافی‌دانان مسلمان از جهان ترسیم کرده بودند، قطب‌نما و شیوه‌های کشتی‌سازی آنها استفاده کردند و توانستند کشتی‌های محکم‌تر و پرسرعت‌تری بسازند و در دریانوردی مهارت پیدا کنند. آنها به این فکر افتادند که سرزمین‌های جدیدی را کشف کنند. پرتغالی‌ها و اسپانیایی‌ها پیشگام بودند. آنها توانستند طیّ سال‌ها با کشتی‌های متعدّد، قاره‌ی آفریقا را دور بزنند. به شرق آسیا بروند و بعد قاره‌ی آمریکا را نیز کشف کنند.

وقتی دریانوردان، سرزمین‌های جدید را کشف می‌کردند، راه برای هجوم دولت‌های قدرتمند اروپایی به آن سرزمین‌ها باز می‌شد. آنها این سرزمین‌ها را میان خود تقسیم می‌کردند. ساکنان بومی آنها را می‌کشتند یا به‌صورت برده درمی‌آوردند و منابع و ثروت‌های آنها را غارت می‌کردند؛ بدین ترتیب استعمارگری آغاز شد.

نقشه‌ی مسیرهای اکتشافات جغرافیایی

برای دانلود گام به گام های دروس دیگربه Hamkelasi.ir مراجعه کنید

Scanned by CamScanner

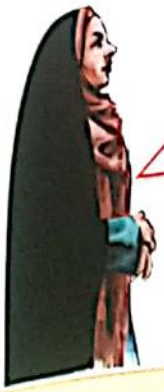

کلمه‌ی **استعمار** به معنی آباد کردن است؛ امّا اگر کشوری به بهانه‌ی آباد کردن در کشورهای دیگر دخالت و نفوذ کند تا منابع و ثروت آن کشور را غارت کند به آن کشور **استعمارگر** می‌گویند.
به سرزمین‌هایی که استقلال سیاسی و اقتصادی نداشته باشند و تابع حکومت استعمارگر باشند، **مستعمره** می‌گویند.

فعّالیت ۱

همفکری کنید و از روی نقشه مسیرهای دریایی را دنبال کنید و بگویید در هر مسیر، دریانوردان به کدام سرزمین‌ها یا قاره‌ها رسیده‌اند؟ کدام کشورها به دریانوردی و کشف سرزمین‌های جدید مشغول بودند؟ دریانوردان در طی سال ها توانستند قاره‌ی آفریقا را دور بزنند به شرق آسیا بروند و بعد قاره آمریکا را کشف کنند

فعّالیت ۲

* کشورهای پرتقال، اسپانیا، فرانسه، انگلیس و هلند

به‌طور گروهی کار برگه‌ی شماره‌ی ۲۶ را در کلاس کامل کنید.

نفوذ استعمار در ایران

برای دانلود گام به گام های دروس دیگربه Hamkelasi.ir مراجعه کنید

از آن زمان تاکنون استعمارگران در کشورهای دیگر از راه‌های مختلف نفوذ کرده‌اند :

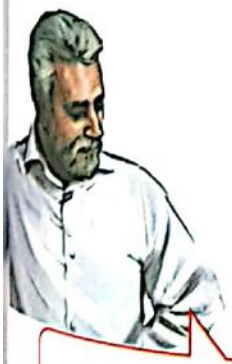

آنها گاهی به سرزمین‌های دیگر حمله‌ی نظامی، و آنها را اشغال کرده‌اند؛ سپس گفته‌اند که هدفشان آباد کردن این کشورها است درحالی که هدف اصلی آنها غارت منابع این کشورها است.
گاهی نیز سعی کرده‌اند از کشورهای دیگر امتیازاتی بگیرند یا روابطی با آنها برقرار کنند که به نفع خودشان باشد؛ به‌عبارت دیگر در آن کشورها نفوذ کنند.

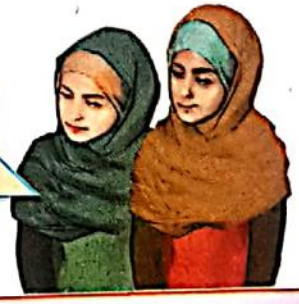

آیا استعمارگران به کشور ما هم نفوذ کردند؟

بچّه‌ها،
تا قبل از پیروزی انقلاب اسلامی، استعمارگران به شیوه‌های مختلف در کشور ما نفوذ کرده بودند.
انقلاب اسلامی دست بیگانگان را از کشور کوتاه کرد.
بیشتر نفوذ و دخالت بیگانگان در کشور ما در دوره‌ی حکومت‌های قاجاریه و پهلوی بوده است.

Scanned by CamScanner

مطالعه برای انجام فعّالیت

نمونه‌هایی از امتیازات و دخالت‌های بیگانگان در کشور ما در دوره‌ی قاجاریه و پهلوی

- طبق عهدنامه‌های گلستان و ترکمانچای، بخش‌هایی از شمال کشور ایران جدا و به روس‌ها داده شد؛ برای مثال، باکو، شیروان، نخجوان و قفقاز.
- طبق قرارداد رویترز حقّ احداث راه‌آهن و بهره‌برداری از معادن و منابع جنگل‌ها و قنات‌های ایران به مدّت ۷۰ سال به انگلیسی‌ها داده شد.
- طبق یک قرارداد، روسیه و انگلیس ایران را بین خود تقسیم کردند. مناطق شمال تا مرکز ایران تحت نفوذ روسیه و مناطق جنوبی تحت نفوذ انگلیس قرار گرفت.
- انگلیسی‌ها رضاخان را به قدرت رساندند و او را شاه کردند تا دست‌نشانده‌ی آنها باشد و هر کاری به او بگویند، انجام دهد.
- طبق قراردادهایی با دولت انگلیس، این کشور از نفت ایران بهره می‌برد و نفت متعلّق به خود ما نبود.
- آمریکا، محمّدرضا شاه پهلوی را به قدرت رساند تا او برنامه‌هایی را که آمریکا می‌خواست در ایران اجرا کند.

برای دانلود گام به گام های دروس دیگربه Hamkelasi.ir مراجعه کنید

فعّالیت ۳

بحث گروهی: متن بالا را بخوانید و بگویید چرا ایران مورد توجّه کشورهای استعمارگر بود. کدام کشورها در امور ایران دخالت می‌کردند؟ این امتیازات و دخالت‌ها چه ضررهایی به ایران وارد کرد؟ به‌نظر شما چرا شاهان قاجار و پهلوی به استعمارگران اجازه‌ی دخالت می‌دادند؟

کشورهای استعمارگر برای غارت منابع و معادن ایران آن را مورد توجه قرار می‌دادند
کشورهای انگلیس، روسیه و آمریکا در امور ایران دخالت می‌کردند.
این امتیازات و دخالت‌ها باعث غارت منابع و معادن ایران و جلوگیری از پیشرفت
کشور شد. شاهان قاجار و پهلوی به مردم اعتماد نداشتند و برای حفظ قدرت خود
به استعمارگران اجازه دخالت می‌دادند.

Scanned by CamScanner

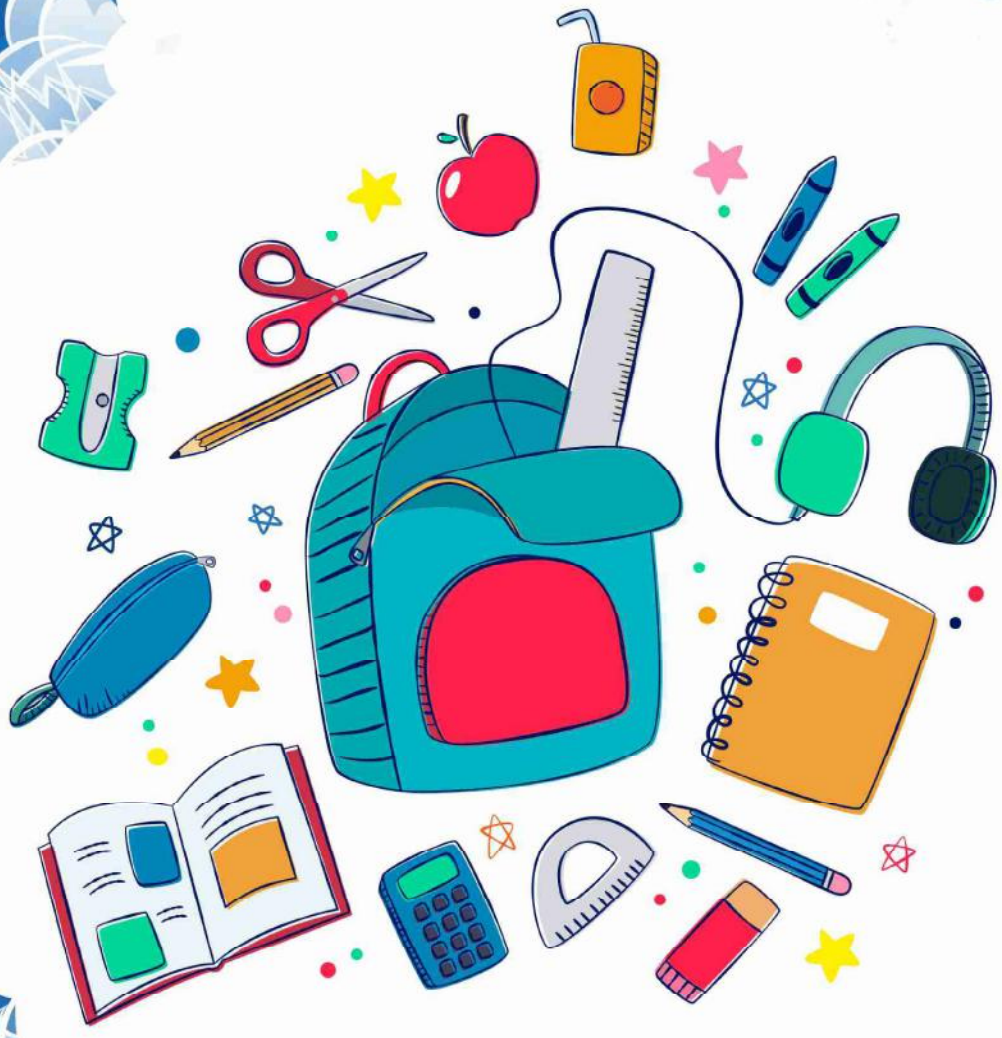

هم کلاسی

Hamkelasi.ir

برای دانلود گام به گام های دروس دیگربه Hamkelasi.ir مراجعه کنید

درس ۲۲

مبارزه‌ی مردم ایران با استعمار

در درس گذشته پی بردید که کشور ایران مورد توجّه استعمارگران بود. دولت‌های قدرتمند بر سر نفوذ در ایران با یکدیگر رقابت می‌کردند. اگرچه حکومت‌های نالایق در ایران به بیگانگان اجازه‌ی دخالت و نفوذ می‌دادند، مردم کشور ما همواره با استعمارگران مبارزه می‌کردند. از هر منطقه‌ی کشور ما انسان‌های بزرگ و فداکاری برخاستند و برای کوتاه کردن دست بیگانگان از کشور تلاش کردند و در این راه رنج زیادی را تحمّل کردند؛ حتّی از جان خود گذشتند.

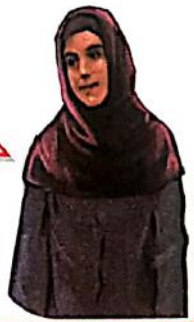

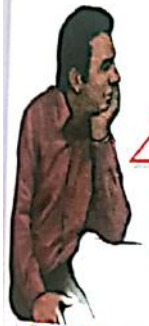

چه کسانی با استعمارگران مبارزه کردند؟

تعداد این شخصیت‌های بزرگ، زیاد و شرح کارهایشان مفصّل است. من چند نمونه برایت می‌گویم.

از خصوصیات مشترک این درس است.

عشق به وطن، شجاعت و جسارت، فداکاری و ایثار و مبارزه با دخالت بیگانگان

فعّالیت ۱

شرح حال شخصیت‌های این درس را بخوانید. چه ویژگی‌های مشترکی در همه‌ی آنها وجود دارد؟ فهرست کنید. گفت‌وگو کنید.

از مطالعه‌ی این سرگذشت‌ها چه نتیجه‌ای می‌گیرید؟ اگر در آن زمان به دنیا می‌آمدید، دوست داشتید در کنار کدام‌یک از این شخصیت‌ها قرار می‌گرفتید و چطور او را یاری می‌کردید؟

مطالعه برای انجام فعّالیت

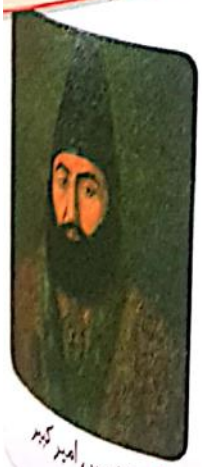

تندیس امیرکبیر

امیرکبیر، میرزا تقی‌خان فراهانی مشهور به امیرکبیر در روستایی در اراک به دنیا آمد. او صدراعظم یا نخست‌وزیر ناصرالدّین شاه بود. امیرکبیر وقتی به این مقام رسید، آرزو داشت ایران را به کشوری مستقل و آباد تبدیل کند. در زمان او دولت‌های روس و انگلیس به شدّت در امور کشور دخالت می‌کردند. امیرکبیر از دخالت شاهزادگان و درباریان در کشور جلوگیری نمود. او مدرسه‌ای تأسیس کرد تا افراد با علوم و فنون جدید آشنا شوند؛ روزنامه منتشر کرد و چندین کارخانه نیز تأسیس کرد. او از دخالت نمایندگان خارجی در امور داخلی ایران جلوگیری می‌کرد و می‌گفت: «نه به انگلیس امتیاز می‌دهیم و نه به روسیه». بیگانگان که فهمیده بودند با مردی روبه‌رو شده‌اند که نمی‌گذارد به اهدافشان برسند با بعضی از درباریان همدست شدند و آن‌قدر علیه او نزد شاه بدگویی کردند که شاه او را از صدراعظمی برکنار کرد و سپس با دستور ناجوانمردانه‌ی شاه، او را در فین کاشان به شهادت رساندند.

Scanned by CamScanner

برای دانلود گام به گام های دروس دیگربه Hamkelasi.ir مراجعه کنید

میرزاکوچک‌خان جنگلی : یونس معروف به میرزاکوچک در رشت دیده به جهان گشود. او چندی در مدارس علمیه به تحصیل علوم دینی مشغول شد. در اواخر دوره‌ی قاجار بخش‌هایی از کشور ما توسّط نظامیان روسیه و انگلیس اشغال شده بود. بیگانگان به مردم ستم می‌کردند و حکومت نیز ناتوان بود. در این شرایط میرزاکوچک‌خان که مردی مؤمن، شجاع و حامی مظلومان بود در گیلان قیام کرد و بسیاری از مردم به او پیوستند. پیروان میرزا هم با مأموران حکومتی و هم با قوای روسی و انگلیسی جنگیدند؛ امّا سرانجام بسیاری از آنها دستگیر شدند و میرزا کوچک‌خان به همراه دوستش در برف و سرمای کوهستان گرفتار شد و به شهادت رسید.

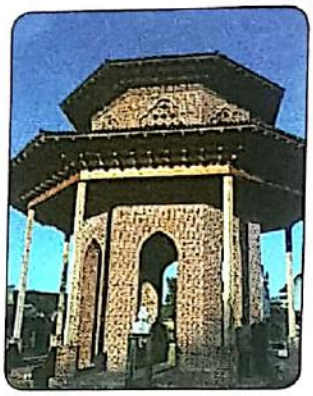

آرامگاه میرزا کوچک خان در رشت

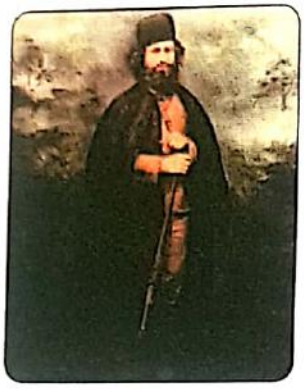

میرزاکوچک خان جنگلی

رئیس‌علی دلواری : رئیس‌علی دلواری در اطراف شهر بوشهر چشم به جهان گشود. رئیس‌علی مردی شجاع بود و ایمانی قوی داشت. او در تیراندازی و سوارکاری ماهر بود. با شروع جنگ جهانی اوّل، انگلیسی‌ها جنوب ایران به‌ویژه بوشهر را اشغال کرده، و پرچم خودشان را در آنجا افراشته بودند. او درباره‌ی اشغال نظامی ایران به چند تن از روحانیون بوشهر نامه نوشت و آنها نیز در جواب گفتند که جنگیدن با اشغالگران واجب است. رئیس‌علی و هوادارانش که به آنها دلیران تنگستان می‌گفتند، قهرمانانه با انگلیسی‌ها جنگیدند امّا در یکی از این نبردها، رئیس‌علی تیر خورد و به شهادت رسید.

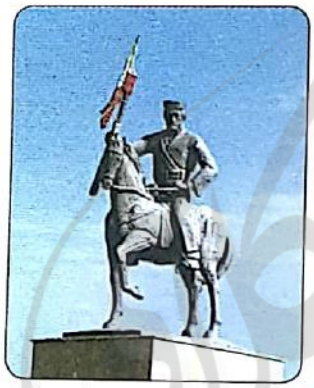

مجسّمه‌ی رئیس علی دلواری در بوشهر

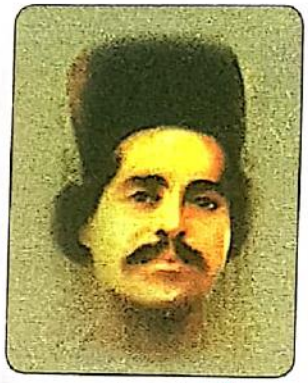

رئیس‌علی

دکتر محمّد مصدق و آیت‌الله سیدابوالقاسم کاشانی

از آغاز کشف و استخراج نفت در ایران، دولت انگلستان که از محصول نفت ایران درآمد زیادی کسب می‌کرد با بستن قراردادهایی منابع نفتی ما را غارت می‌کرد. دکتر محمّد مصدق که در زمان حکومت پهلوی نماینده‌ی مجلس بود، شجاعانه در مقابل استعمار انگلیس ایستاد و برای ملّی کردن نفت به مبارزه برخاست. در همان زمان آیت‌الله کاشانی نیز که از علمای مبارز و مخالف شدید استعمارگران بود از نهضت ملّی شدن نفت ایران حمایت کرد و در این کار نقش بسیار مهمّی داشت. سرانجام در اسفندماه سال ۱۳۲۹ شمسی مجلس شورای ملّی قانون ملّی شدن نفت را تصویب کرد تا دست بیگانگان را از نفت ایران کوتاه کند.

محمّدرضا شاه پهلوی با توطئه‌ی آمریکا و انگلیس، دکتر مصدق را به روستای احمدآباد تبعید، و او تا آخر عمر مانند یک زندانی زندگی کرد.

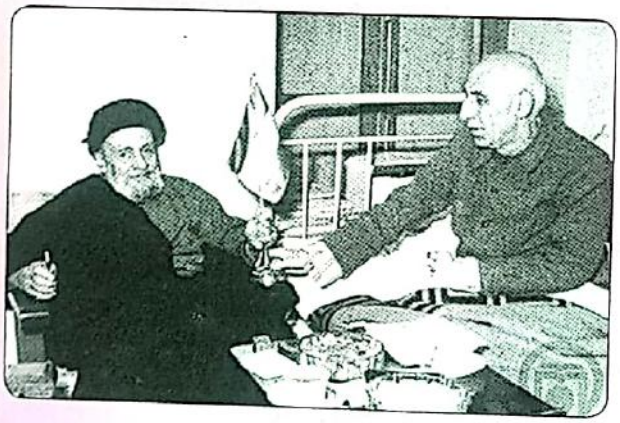

دکتر مصدق و آیت‌الله کاشانی

Scanned by CamScanner

برای دانلود گام به گام های دروس دیگربه Hamkelasi.ir مراجعه کنید

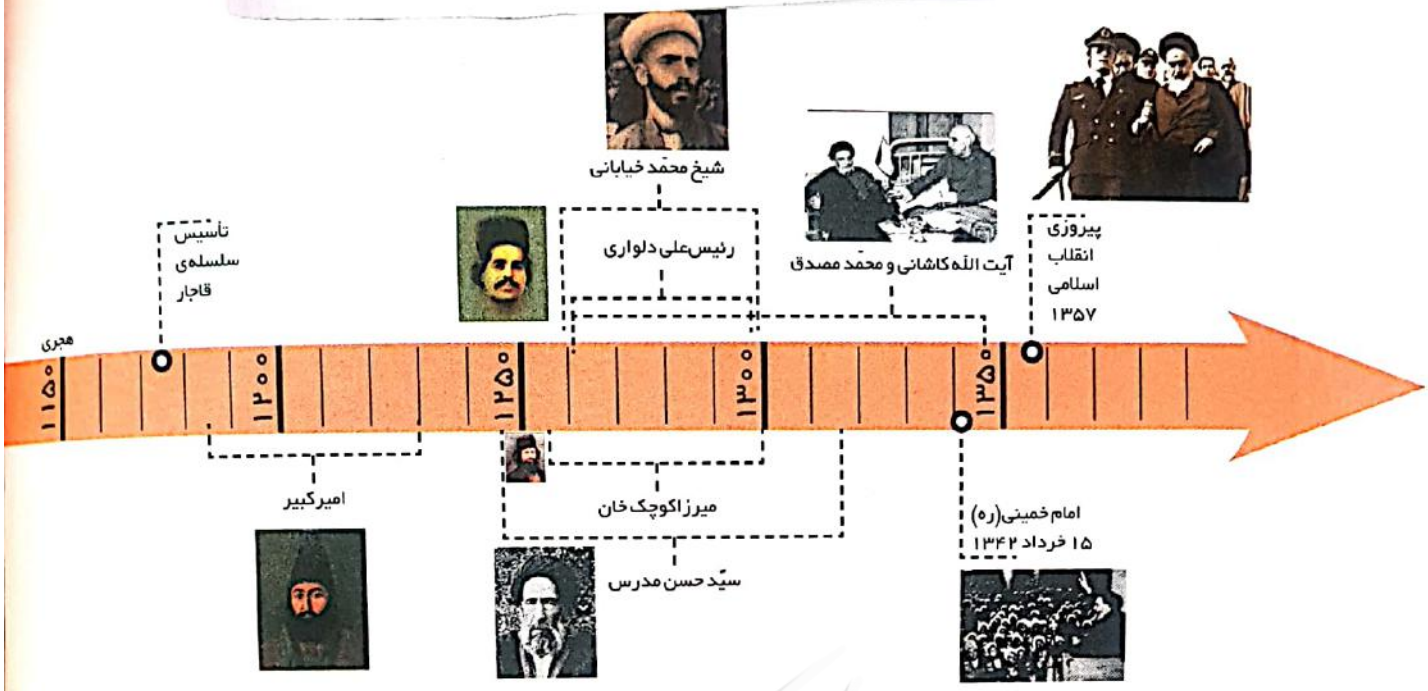

فعّالیت ۲

به‌نظر شما چرا امیرکبیر چند کارخانه تأسیس کرد؟ امیرکبیر آرزو داشت ایران به کشوری آباد و مستقل تبدیل شود و به بیگانگان محتاج نباشد. از این رو برای پیشرفت صنعت چند کارخانه تأسیس کرد و اینجا شغل و درآمد خانواده‌ها شد.

فعّالیت ۳

کاربرگه‌ی شماره‌ی ۲۷ را در کلاس تکمیل کنید.

فعّالیت ۴

یکی از سه فعّالیت زیر را انتخاب کنید و انجام دهید.

الف – پیروزی انقلاب اسلامی به رهبری امام خمینی (ره) دست بیگانگان را از کشور ما کوتاه کرد. پرس‌وجو کنید و یک جمله از امام (ره) درباره‌ی قدرت‌های استعمارگر پیدا کنید و به کلاس بیاورید.

ب – به‌طور گروهی درباره‌ی یکی از قهرمانان مبارزه با استعمار (غیر از آنهایی که در این درس خواندید) تحقیق کنید و شرح حال مختصری از کارهای او را بنویسید. شما می‌توانید با راهنمایی معلّم از کتاب‌های مناسبی که برای کودکان و نوجوانان نوشته شده است یا دانشنامه‌ی شبکه‌ی رشد (daneshnameh.roshd.ir) استفاده کنید.

ج – پرس‌وجو کنید آیا در شهر یا مکان‌های نزدیک به محلّ زندگی شما، کوچه یا خیابان یا میدانی را می‌شناسید که به‌نام شخصیت‌های این درس نام‌گذاری شده باشد.

فعّالیت ۵

به تقویم مراجعه، و روز ملّی شدن صنعت نفت را در آن پیدا کنید. چرا این روز تعطیل رسمی است؟

Scanned by CamScanner

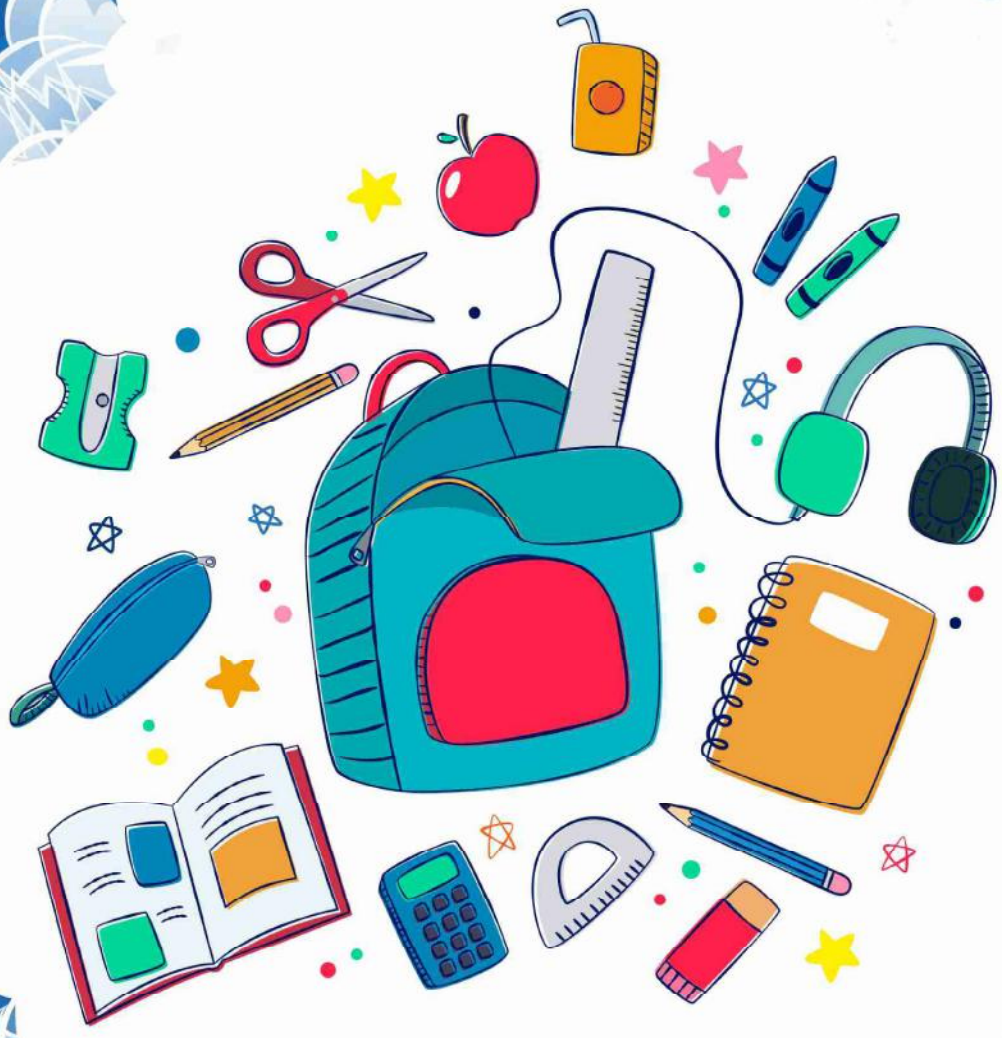

هم کلاسی

Hamkelasi.ir

برای دانلود گام به گام های دروس دیگربه Hamkelasi.ir مراجعه کنید

۱۲

فصل دوازدهم

حوزه‌های موضوعی

زمان، تداوم و تغییر

فضا و مکان

فرهنگ و هویت

نظام اجتماعی

آزادی خرّمشهر

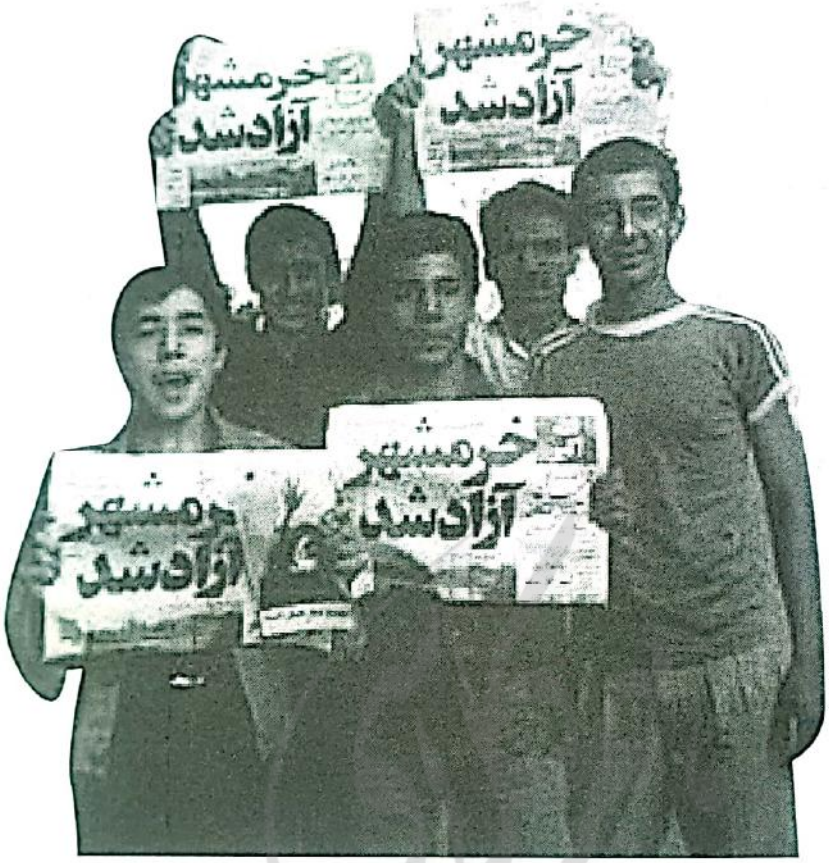

در سال ۱۳۵۹ آن وقت که شما هنوز به دنیا نیامده بودید، کشور عزیز ما ایران مورد هجوم رژیم بعثی عراق قرار گرفت و جنگی رخ داد که پدران و مادران و بزرگ‌ترهای شما آن را به‌خوبی به‌یاد دارند.

شما در کتاب‌ها و فیلم‌ها مطالبی درباره‌ی این جنگ خوانده یا دیده اید. شاید تاکنون درباره‌ی معنی و مفهوم کلماتی چون **جنگ تحمیلی و دفاع مقدّس** فکر کرده اید و پرسش‌هایی برای شما پیش آمده باشد. دفاع مقدّس از جنبه‌های مختلف برای مردم کشور ما اهمّیت دارد. چرا این جنگ به‌وقوع پیوست و دشمن به ایران حمله کرد؟ مردم کشور ما چگونه با متجاوزان جنگیدند و از میهن دفاع کردند؟ چرا روز سوم خرداد، سالروز آزادی خرّمشهر را گرامی می‌داریم؟ و....

موضوع این فصل آزادی خرّمشهر و دفاع مقدّس است. امید است شما با آموختن مطالب و انجام‌دادن فعّالیت‌ها پاسخ پرسش‌های خود را پیدا کنید.

Scanned by CamScanner

علّت‌های حمله‌ی نظامی عراق به ایران

در سال‌های گذشته آموختید که انقلاب اسلامی ایران در بهمن‌ماه ۱۳۵۷ به رهبری امام خمینی(ره) به پیروزی رسید. امام خمینی طیّ سال‌ها مردم را به مبارزه علیه حکومت استبدادی پهلوی دعوت و هدایت کردند. امام (ره) همچنین شخصیتی ضدّ استعماری بودند. ایشان همواره به جلوگیری از نفوذ بیگانگان در این کشور و استقلال ایران تأکید می‌کردند و می‌گفتند مردم باید خودشان سرنوشت کشور را به دست بگیرند.

- پس از انقلاب اسلامی، جمهوری اسلامی به‌وجود آمد و مردم ایران سرنوشت خود را به‌دست گرفتند و کشورهای استعمارگر متوجّه شدند که منافع آنها در ایران قطع شده است.
- با تشکیل جمهوری اسلامی، ایران یاور مظلومان در جهان شد و از مبارزه‌ی مردم فلسطین حمایت کرد و همین موضوع برای دشمنان خوشایند نبود.
- در اوایل پیروزی انقلاب، سپاه پاسداران انقلاب اسلامی تازه شکل گرفته بود و ارتش و سپاه در حال مجهّز شدن و نیرو گرفتن بودند و هنوز آمادگی کافی برای دفاع نداشتند. در همین زمان، صدام، حاکم ستمگر عراق از اوضاع سوءاستفاده، و حمله‌ی نظامی را به ایران آغاز کرد.

برای دانلود گام به گام های دروس دیگربه Hamkelasi.ir مراجعه کنید

اشغال خرّمشهر

خرّمشهر یکی از شهرهای زیبای جنوب غربی ایران و جزء بندرهای مهمّ بازرگانی در منطقه‌ی خلیج‌فارس به شمار می‌آید. این بندر در محلّ برخورد رود کارون و اروندرود قرار دارد. نزدیک‌ترین شهر به خرّمشهر، آبادان است. ارتش عراق در هفته‌ی اوّل جنگ، بعضی از شهرهای مرزی ایران را اشغال کرد و در همه‌ی شهرها با مقاومت سرسختانه‌ی مردم روبه‌رو شد.

وقتی جنگ آغاز شد، امام خمینی(ره) فرمودند:
من از ملّت بزرگ ایران خواهانم که در هر مسئله‌ای که پیش می‌آید قوی باشند، قدرتمند باشند، متّکی به خدای تبارک و تعالی باشند و از هیچ چیز باک نداشته باشند. ما از آن قدرت‌های بزرگ نترسیدیم. این (صدام) که قدرتی ندارد، عراق که چیزی نیست.

Scanned by CamScanner

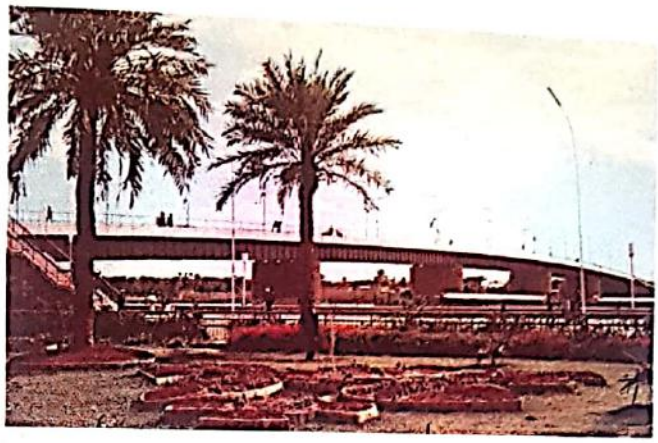

عکس خرّمشهر قبل از حمله‌ی نظامی

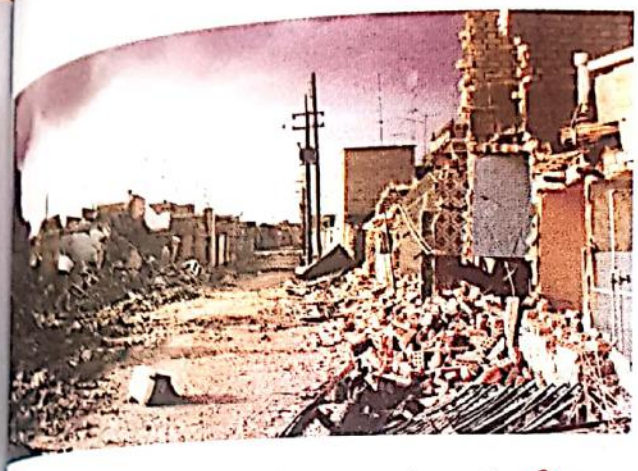

عکس خرّمشهر بعد از حمله‌ی نظامی

برای دانلود گام به گام های دروس دیگربه Hamkelasi.ir مراجعه کنید

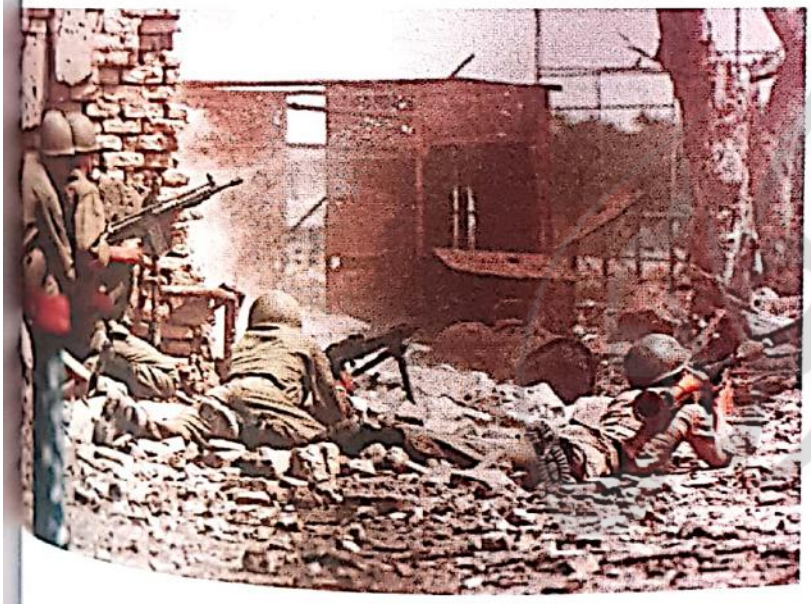

یکی از رؤیاهای صدام و فرماندهان عراقی این بود که خوزستان را به تصرّف خود دربیاورند و مالک خرّمشهر و اروندرود بشوند. مقاومت مردم قهرمان خرّمشهر در مقابل هجوم ناگهانی دشمن به درازا کشید و آنها ۳۴ روز در حالی‌که سِلاح و مهمّات کمی برای دفاع داشتند در مقابل ارتش مجهّز به توپ و تانک عراقی‌ها جنگیدند.

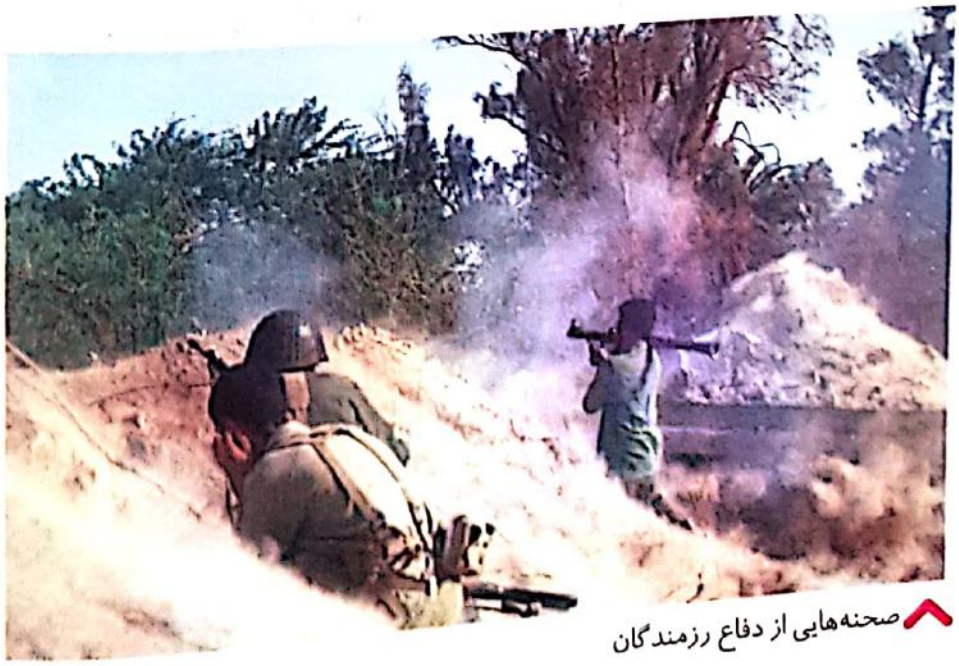

صحنه‌هایی از دفاع رزمندگان

Scanned by CamScanner

برای دانلود گام به گام های دروس دیگربه Hamkelasi.ir مراجعه کنید

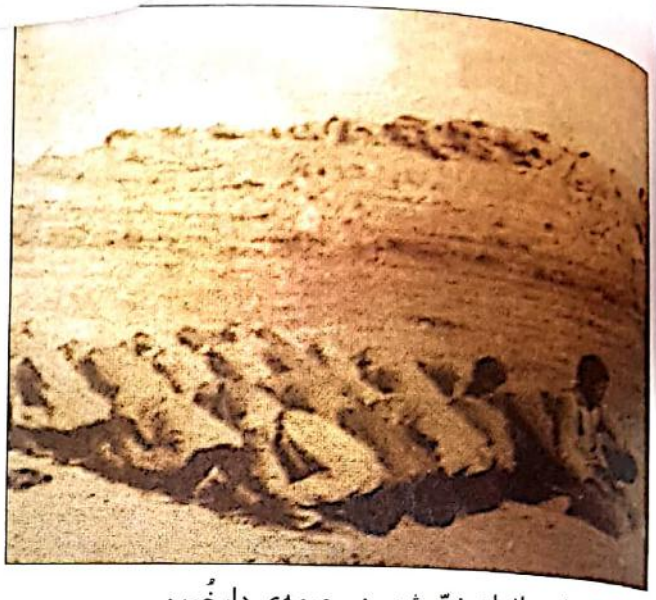

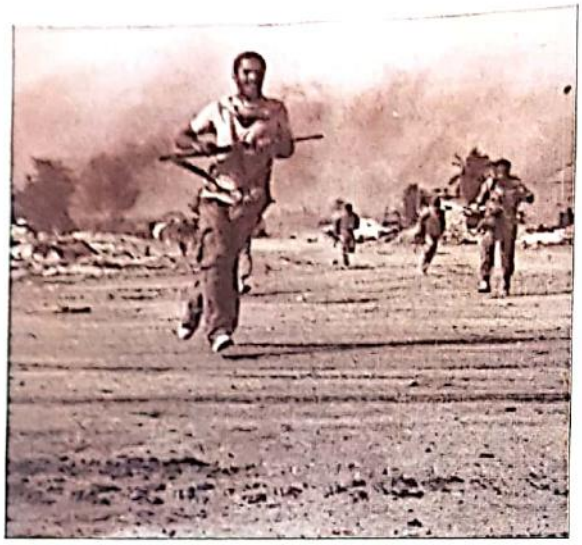

نماز مدافعان خرّمشهر در حومه‌ی دارخُوین

در آن زمان، محمّد جهان‌آرا فرمانده‌ی سپاه پاسداران خرّمشهر بود. او و دیگر یارانش شجاعانه در کنار مردم با نیروهای متجاوز جنگیدند. خاطره‌ی فداکاری‌های آنها هرگز از یاد مردم ایران نخواهد رفت.

سرانجام، پس از این همه مقاومت، دشمن با سربازان بیشتر و سلاح فراوان به پیشروی ادامه داد و خرّمشهر سقوط کرد و به دست ارتش صدام افتاد. دشمن شهر را غارت کرد و مردم زیادی را به شهادت رساند. به همین دلیل این شهر را خونین‌شهر نامیدند. پس از سقوط خرّمشهر، ارتش صدام به قصد تصرف آبادان، این شهر را محاصره کرد.

پس از اشغال خرّمشهر، صدام با موشک، توپ و هواپیما به شهرهای دیگر ایران حمله کرد. امّا در بسیاری از شهرها مردم مقاومت و از شهر دفاع کردند. یکی از مقاوم‌ترین شهرهای ایران در هشت سال دفاع مقدّس، شهر دزفول بود. شهر دزفول بیشترین حملات هوایی را تحمّل کرد. مردم دزفول آن‌چنان مقاومت و دلیری از خود نشان دادند که این شهر به‌عنوان نمونه‌ی مقاومت و پایداری ایران عزیز انتخاب شد.

مطالعه برای انجام فعّالیت

زندگینامه‌ی شهید محمّد جهان‌آرا

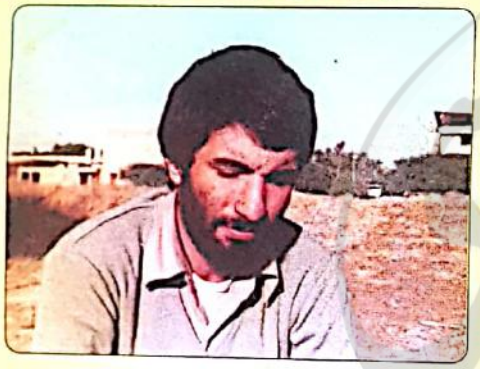

شهید محمّد جهان آرا در سال ۱۳۳۳ در خرّمشهر به دنیا آمد. قبل از انقلاب او تحت تأثیر مبارزات امام با گروهی از دوستانش به فعّالیت سیاسی علیه حکومت پهلوی پرداخت. حکومت شاه، او و دوستانش را دستگیر و به زندان محکوم کرد.

پس از گرفتن دیپلم در کنکور شرکت کرد و وارد دانشگاه شد. وی پس از پیروزی انقلاب، فرماندهی سپاه خرّمشهر را به عهده گرفت و همزمان جهاد سازندگی را در خرّمشهر ایجاد کرد.

با شروع جنگ، او دوش به دوش مردم خرّمشهر علیه دشمن جنگید. بعد از اشغال خرّمشهر، جنگ وارد مرحله‌ی تازه‌ای شد. رزمندگان اسلام در اوّلین گام، محاصره‌ی آبادان را شکستند. این پیروزی مهمّی بود. جهان آرا و تعدادی از فرماندهان برای گزارش این خبر به امام خمینی و انجام یک مأموریت راهی تهران شدند امّا هواپیمای آنها در بین راه سقوط کرد و جهان‌آرا و همراهانش به شهادت رسیدند.

Scanned by CamScanner

فعّالیت ۳

خرّمشهر در کدام استان قرار دارد؟ روی نقشه، موقعیت آن را نشان دهید.

استان خوزستان

فعّالیت ۴

پیام امام خمینی (ره) را در آغاز جنگ تحمیلی بخوانید و بگویید معنی و مفهوم این پیام چه بود؟

ملت ایران با ایمان به خداوند حکومت طاغوتی را که قدرت های بزرگ از او حمایت می‌کردند از بین برد و در مقابل استعمارگران ایستاد، پس از قیام که قدرت خدا ندارد بترسد، قدرتمند باشد و به خدا اتکا کند.

فعّالیت ۵

شعر معروف «ممّد نبودی» را که به شهید جهان‌آرا اشاره می‌کند در کلاس پخش کنید و به‌طور دسته‌جمعی بخوانید.

فعّالیت ۶

ابتدا روی یک برگه نمودار علّت و معلول را رسم کنید؛ سپس علّت‌های جنگ تحمیلی را به‌طور خلاصه روی آن بنویسید.

علّت‌ها

قطع منافع کشورهای استعمارگر پس از انقلاب اسلامی در ایران

حمایت ایران از مظلومان ماجرای صدام

عدم آمادگی کافی نیروهای نظامی ایران برای دفاع

معلول (نتیجه)

جنگ تحمیلی ایران و عراق

فعّالیت ۷

در یک تقویم، روز چهارم خرداد را پیدا کنید و بگویید چرا این روز به‌عنوان روز مقاومت و پایداری انتخاب شده است؟

چون در این روز مردم خرمشهر توانستند با پایداری و مقاومت زیاد شهر و مرزهای کشور خود را از دست عراق نجات دهند.

برای دانلود گام به گام های دروس دیگربه Hamkelasi.ir مراجعه کنید

Scanned by CamScanner

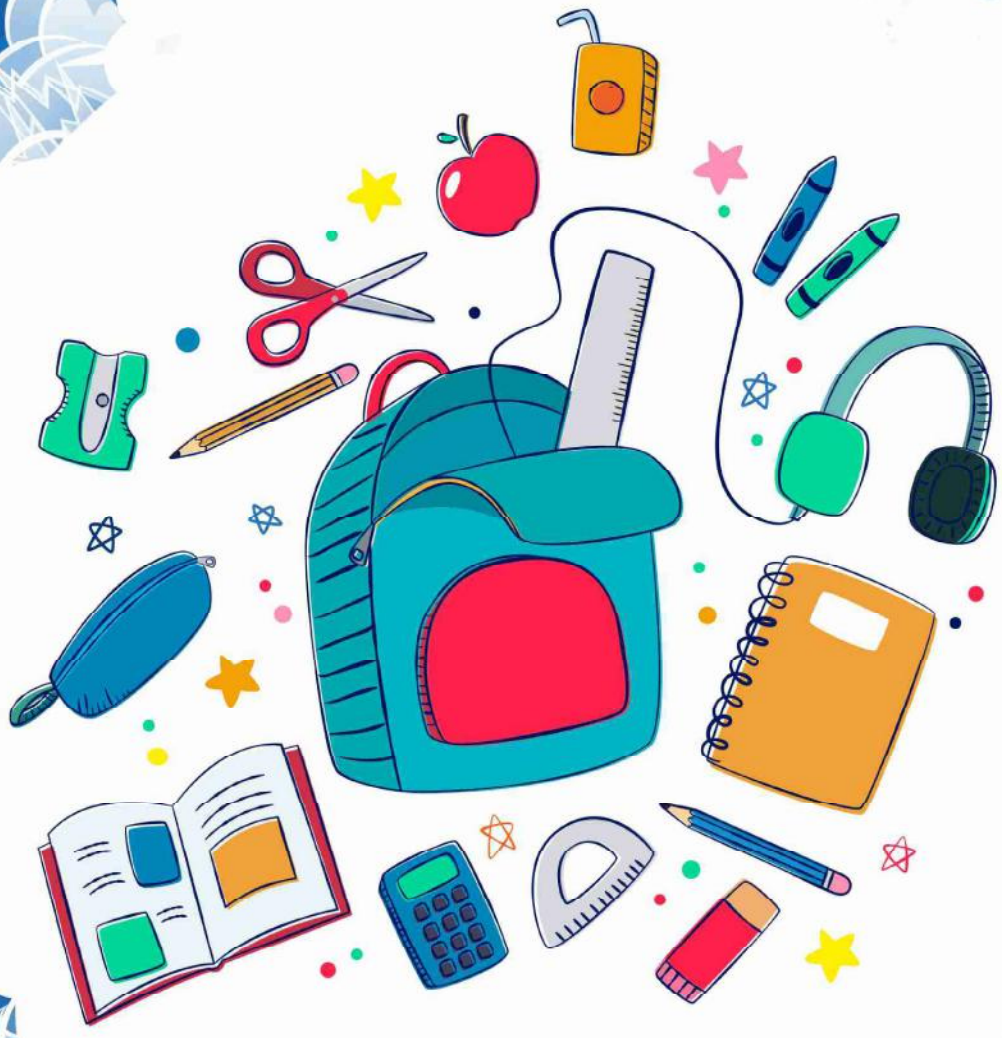

هم کلاسی

Hamkelasi.ir

درس ۲۴

خرّمشهر در دامان میهن

برای دانلود گام به گام های دروس دیگربه Hamkelasi.ir مراجعه کنید

آزادسازی خرّمشهر

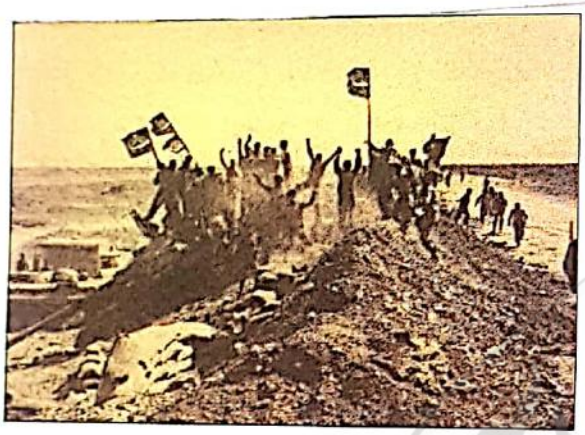

تصویر عملیات بیت المقدّس

در جبهه‌ها، رزمندگان اسلام (ارتش، سپاه پاسداران انقلاب اسلامی و بسیج) به دعا و راز و نیاز با خدا مشغول بودند و سخت می‌جنگیدند. آنها آماده‌ی هرگونه فداکاری بودند. در سخت‌ترین شرایط به هم کمک می‌کردند و با یکدیگر مهربان بودند و به هم روحیه و امیدواری می‌دادند.

صدام پس از اشغال خرّمشهر ده‌ها تانک و ابزار جنگی و چندین لشکر را در مناطق اطراف شهر مستقر کرده بود و می‌خواست شهرهای دیگر خوزستان را تصرف کند و به حملات خود به شهرهای دیگر هم ادامه می‌داد.

در این زمان ارتش و سپاه با پشتیبانی مردم تقویت شدند. نیروهای مردمی که به آنها **بسیج** می‌گفتند به یاری ارتش و سپاه آمدند. فرماندهان، نقشه‌ای را برای آزادسازی خرّمشهر طراحی کردند.

سرانجام رزمندگان اسلام با همکاری خلبانان شجاع نیروی هوایی ارتش در عملیات **بیت المقدّس** توانستند نیروی دشمن را در هم بشکنند. در آخرین مرحله، ارتش صدام با تلفات زیاد و شکست بزرگی روبه‌رو شد. رزمندگان ایرانی درحالی که از شوق گریه می‌کردند، برخاک خرّمشهر قدم گذاشتند و خود را به مسجد جامع رساندند؛ بدین ترتیب خرّمشهر در سوم خردادماه ۱۳۶۱ از چنگال دشمن آزاد شد.

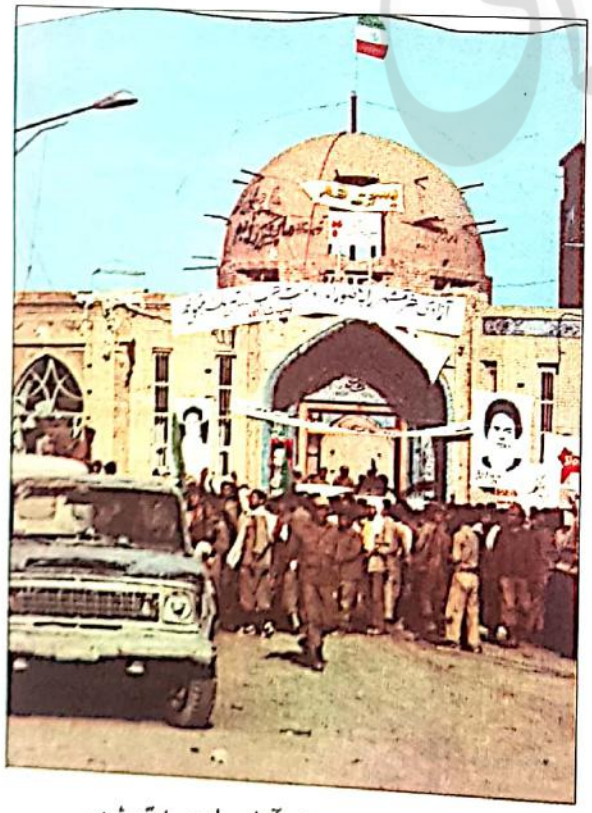

مسجد جامع ــ پس از آزادسازی خرّمشهر

Scanned by CamScanner

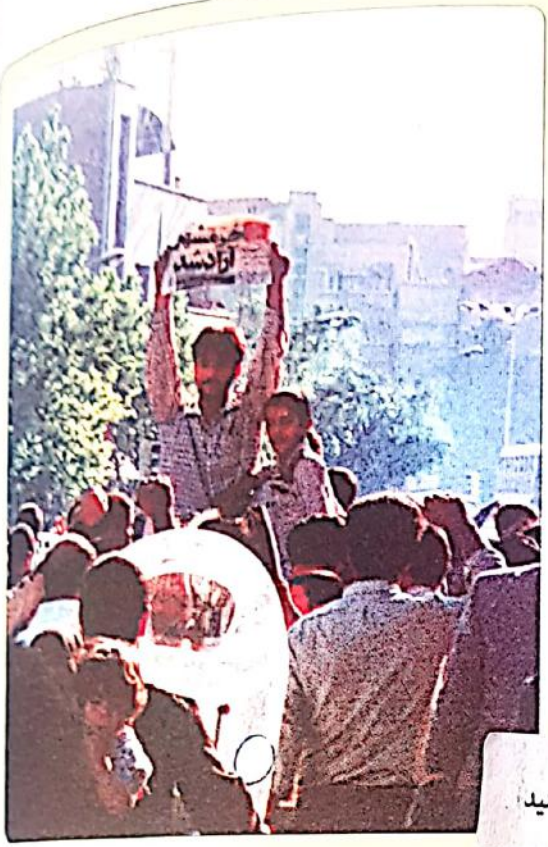

مردم ایران در جریان عملیات بیت‌المقدّس منتظر شنیدن اخبار جنگ بودند. ساعت ۴ بعدازظهر گوینده‌ی رادیو اعلام کرد:

توجّه فرمایید، شنوندگان عزیز توجّه فرمایید، خرّمشهر، شهر خون آزاد شد! الله اکبر. الله اکبر.

مردم سراسر ایران با شنیدن این خبر به خیابان‌ها آمدند و به شادمانی پرداختند. خیابان‌ها پر از جمعیتی بود که اشک شوق بر چشم داشتند.

امام خمینی (ره) پس از آزادی خرّمشهر به دست رزمندگان اسلام، فرمودند:

خرّمشهر را خدا آزاد کرد.

برای دانلود گام به گام های دروس دیگربه Hamkelasi.ir مراجعه کنید

فعّالیت ۱

برای بزرگداشت و شادی روح همه‌ی شهدای دفاع مقدّس در کلاس فاتحه بخوانید.

فعّالیت ۲

به‌طور گروهی یکی از تحقیق‌های زیر را انتخاب کنید و انجام دهید:

الف – درباره‌ی زندگی یکی از شهدای جنگ تحمیلی شهر، روستا یا محلّه‌ی خود تحقیق کنید و نتیجه را به کلاس بیاورید.

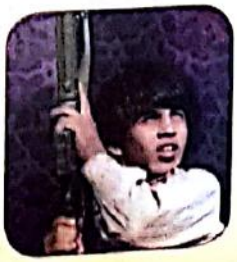

ب – درباره‌ی شهید بهنام محمّدی که هنگام هجوم نیروهای عراقی به خرّمشهر با آنها جنگید تحقیق کنید. شما می‌توانید با کمک معلّم از مجموعه کتاب‌هایی که در این باره برای کودکان و نوجوانان نوشته شده است یا پایگاه اینترنتی شبکه‌ی رشد، دانشنامه‌ی رشد استفاده کنید.

دانش‌آموز شهید ـ بهنام محمّدی

Scanned by CamScanner

برای دانلود گام به گام های دروس دیگربه Hamkelasi.ir مراجعه کنید

هشت سال دفاع مقدّس

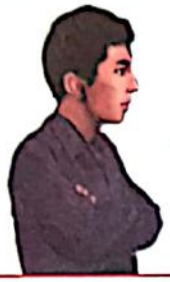

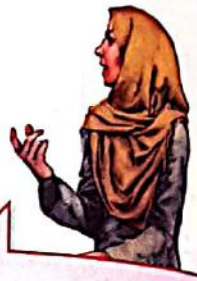

پس از آزادی
خرّمشهر چه شد؟

پس از آزادی خرّمشهر حکومت صدام سعی کرد با گرفتن کمک‌های مالی و اسلحه از کشورهای قدرتمند قوای خود را تقویت کند و همچنان به هجوم خود ادامه بدهد. رزمندگان شجاع میهن ما در عملیات‌های متعدّد، بخش‌های دیگری از مناطق اشغال شده‌ی کشورمان را از دشمن بازپس گرفتند و آن‌گاه در سال ۱۳۶۷ ایران آمادگی خود را برای پذیرش قطعنامه‌ی صلح اعلام کرد و جنگ هشت ساله به پایان رسید.

در هشت سال دفاع مقدّس مردم ایران اجازه ندادند حتّی یک وجب از خاک میهن در اشغال تجاوزگران باقی بماند.

در مقابل هجوم دشمن به کشور ما، همه‌ی ملّت ایران از اقوام و گروه‌های مختلف، زن و مرد و پیر و جوان ایستادگی و از میهن دفاع کردند. آن عدّه از مردم هم که نمی‌توانستند در جبهه‌های جنگ شرکت کنند با روش‌های دیگر به رزمندگان کمک می‌کردند.

برای بازپس گرفتن مناطق اشغال شده‌ی ایران هزاران نفر از مردم شجاع کشور ما شهید شدند و خانواده‌ها مشکلات زیادی را تحمّل کردند تا استقلال میهن اسلامی حفظ شود.

۱

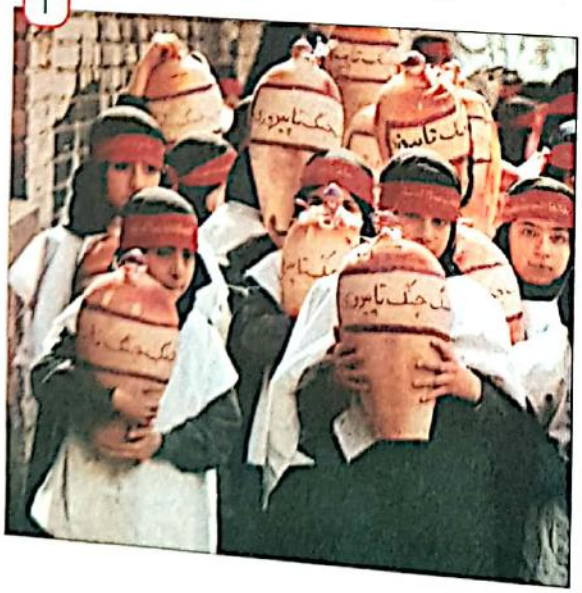

۲

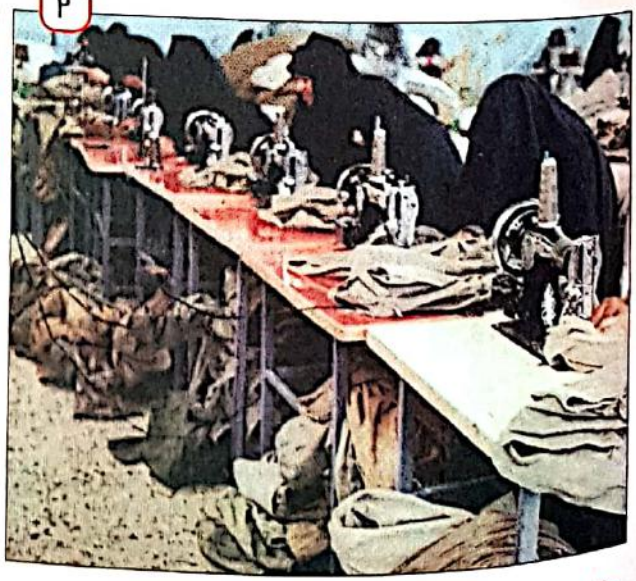

کمک‌های مردمی در پشت جبهه‌ها

Scanned by CamScanner

فعّالیت ۳

چرا امام‌خمینی پس از فتح خرّمشهر به‌دست رزمندگان اسلام فرمودند: «خرّمشهر را خدا آزاد کرد». زیرا رزمندگان اسلام مردان خدا بودند. به دعا و راز و نیاز با خدا می‌پرداختند برای آزادی خرمشهر منت می‌خلیدند از این رو به یاری خداوند توانستند ارتش عراق را که وسیله قدرت‌های بزرگ به انواع سلاح های روز دنیا مجهز شده بود شکست دهند و خرمشهر را آزاد

فعّالیت ۴

اگر شما در زمان جنگ تحمیلی به دنیا آمده بودید و با حمله‌ی دشمن به خاک ایران روبه‌رو می‌شدید، چه کارهایی می‌کردید؟

فعّالیت ۵

کاربرگه‌ی شماره‌ی ۲۸ (خط زمان دفاع مقدّس) را کامل کنید.

فعّالیت ۶

از عکس های (۱) و (۲) صفحه‌ی قبل چه می فهمید؟

می فهمیم که تمام مردم ایران حتی زنان و کودکان با روش‌های مختلف مانند دوختن لباس برای رزمندگان و اهدای قلک از میهن خود دفاع کردند و در مقابل هجوم عراق به ایران استادگی کردند.

اکنون که این فصل را به پایان رساندید، روی یک برگ کاغذ بنویسید . درباره‌ی دفاع مقدّس چه سؤال‌های دیگری دارید؟

برای دانلود گام به گام های دروس دیگربه Hamkelasi.ir مراجعه کنید.

Scanned by CamScanner