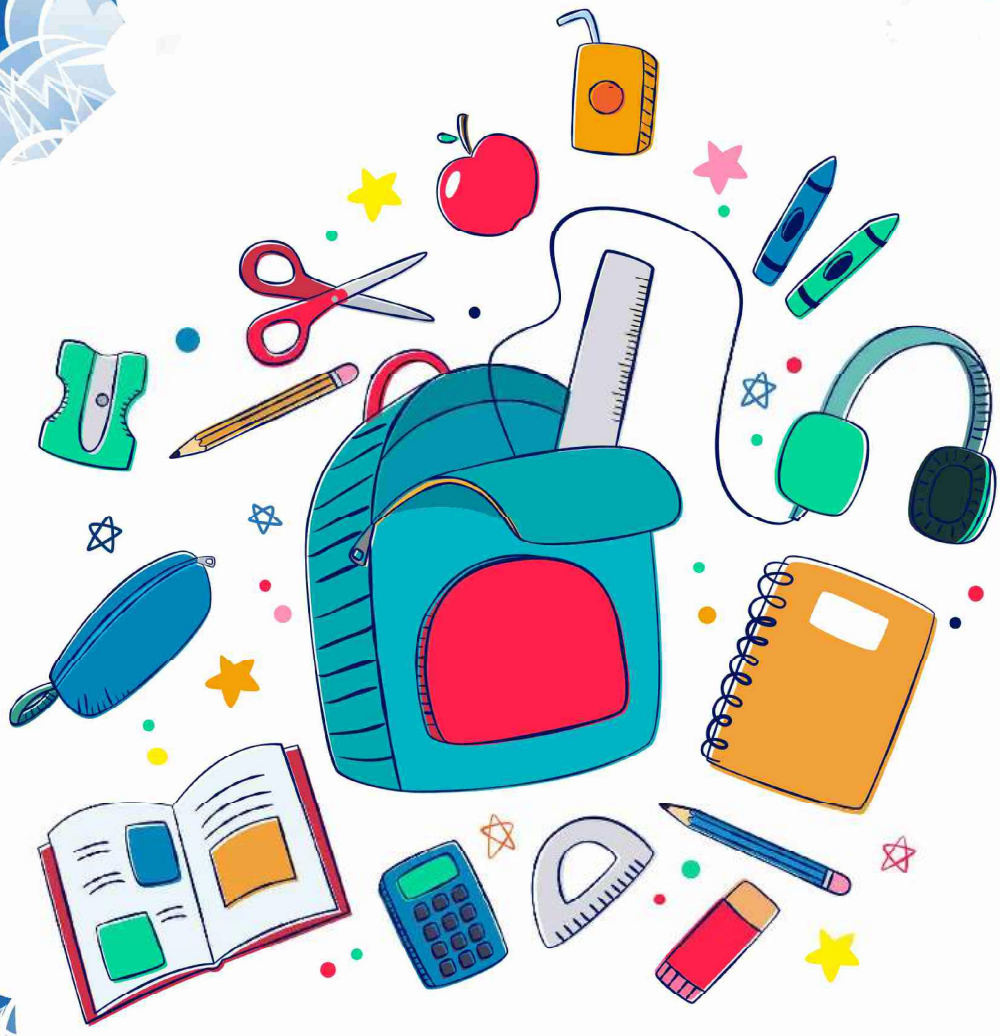

هم کلاسی

Hamkelasi.ir

فصل ۱۰

شکل‌گیری امپراتوری‌های* بزرگ در ایران باستان

برای دانلود گام به گام های دروس دیگربه Hamkelasi.ir مراجعه کنید

حوزه‌های موضوعی:

- زمان، تداوم و تغییر
- نظام اجتماعی
- فضا و مکان

در دوران باستان، حکومت‌هایی در سرزمین ما شکل گرفتند که برخی از آنها بر سرزمین‌های بسیار پهناوری فرمان می‌راندند.

یکی از این حکومت‌ها، هخامنشیان بودند که به‌عنوان نخستین امپراتوری جهانی شناخته می‌شود. هخامنشیان بر سرزمین‌های پهناور و اقوام مختلف از چین تا شمال آفریقا حکومت می‌کردند.

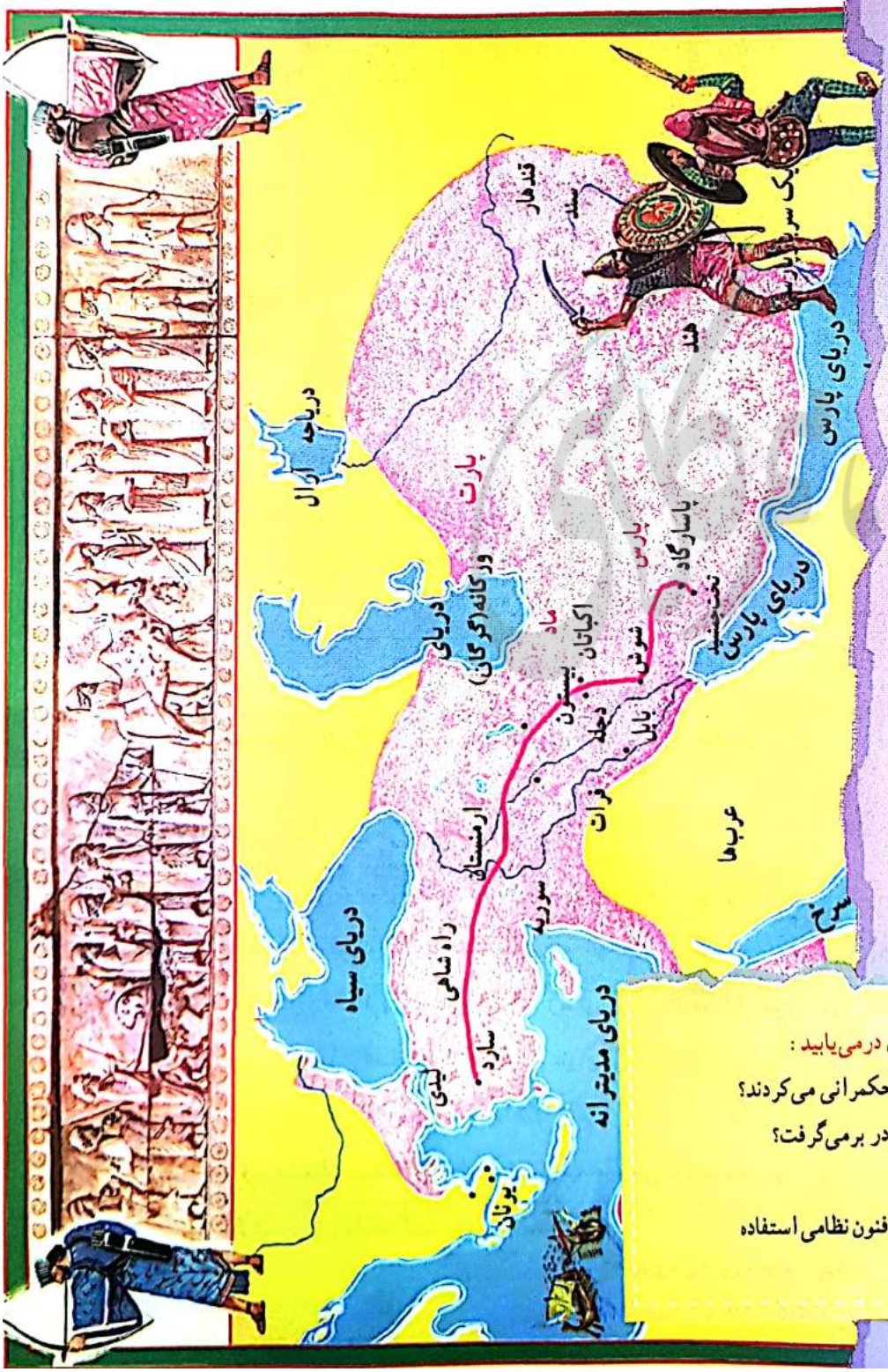

ادارهٔ چنین سرزمین‌های پهناوری کار آسانی نبود. اما ایرانیان باستان آنچنان تشکیلات اداری و نظامی را به‌وجود آورده بودند که تا قرن‌ها الگو و سرمشق برای سایر کشورها به شمار می‌رفت.

شما با آموختن این فصل و انجام فعالیت‌های آن درمی‌یابید :

- کدام حکومت‌های قدرتمند در ایران باستان حکمرانی می‌کردند؟
- قلمرو ایران در دورهٔ باستان کدام نواحی را در برمی‌گرفت؟
- شیوهٔ حکومت در ایران باستان چگونه بود؟
- ایرانیان باستان در ادارهٔ کشور، از چه ابزارها و فنون نظامی استفاده می‌کردند و چه ابتکاراتی از خود نشان می‌دادند؟

Scanned by CamScanner

برای دانلود گام به گام های دروس دیگربه Hamkelasi.ir مراجعه کنید

درس ۱۹ آریایی‌ها و تشکیل حکومت‌های قدرتمند در ایران

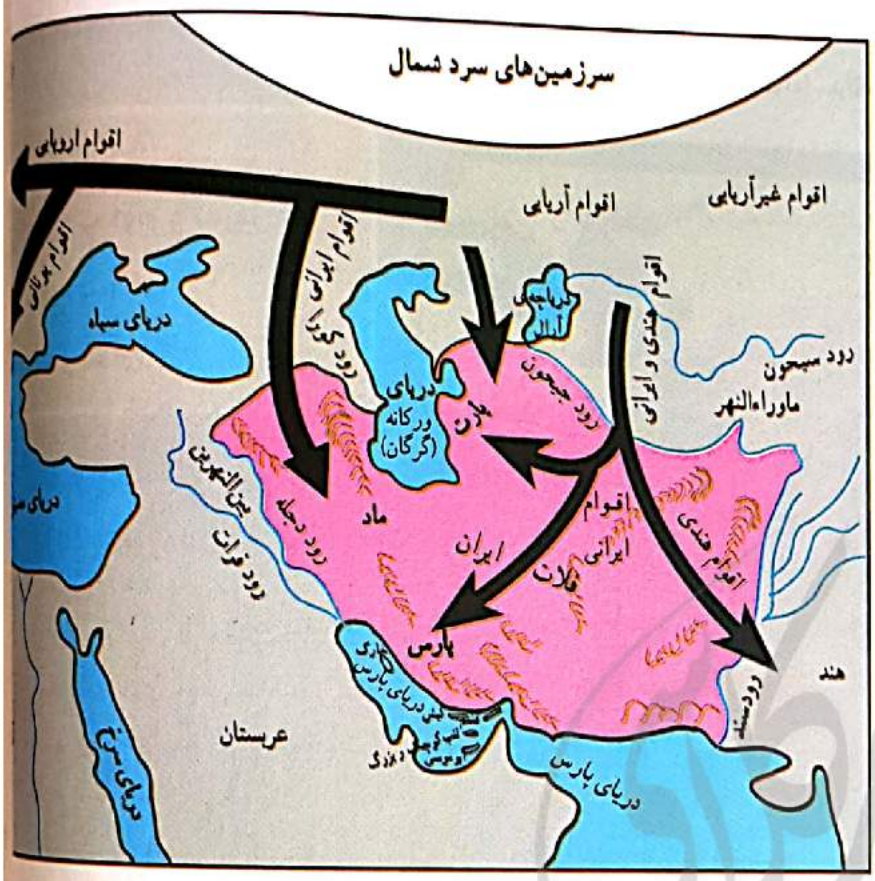

در فصل قبل خواندید که هزاران سال پیش در بخش‌های مختلف ایران، اقوام مختلفی زندگی می‌کردند و تمدّن‌هایی در نواحی مختلف به‌وجود آمده بود.

برخی مورّخان معتقدند که حدود چهارهزار سال پیش، مردمانی کوچ‌نشین که خود را «آریایی» می‌نامیدند از مناطق شمال دریای خزر به تدریج به سمت جنوب مهاجرت کردند. آریایی‌ها دولت‌های بزرگی در ایران تشکیل دادند و صدها سال در ایران حکومت کردند.

به نقشه توجه کنید. سه قوم بزرگ آریایی؛ مادها، پارت‌ها و پارس‌ها بودند.

هر کدام از این سه قوم بزرگ در کدام بخش ایران سکونت گزیده بودند؟

پس از مهاجرت آریایی‌ها به ایران سلسله* های بزرگی در ایران، حکومت کردند.

مادها، نخستین حکومت آریایی در ایران

قبایل ماد در شمال غرب و غرب ایران به صورت پراکنده زندگی می‌کردند. همین امر موجب شده بود که آنها ضعیف باشند و هرچه وقت یک‌بار همسایه‌های قدرتمندشان مانند آشوری‌ها به آنها حمله می‌کردند و اموالشان را به غارت می‌بردند.

در یکی از قبایل ماد، فردی به نام دَهیوکَ[1] زندگی می‌کرد که به دلیل خوش‌رفتاری و عدالت‌خواهی بین همهٔ قبیله‌ها محبوبیت داشت. سرانجام سران قبایل تصمیم گرفتند او را به عنوان فرمانروا انتخاب کنند.

دَهیوکَ بر فراز تپه‌ای در شهر هگمتانه (همدان امروزی) قلعه‌ای ساخت و آنجا را به پایتختی خود انتخاب کرد. مادها به تدریج قدرتمند شدند و بر دشمنان خود غلبه کردند. بدین ترتیب حکومتی قدرتمند در ایران به دست مادها پایه‌گذاری شد.

۱ــ نام دَهیوکَ در برخی از کتاب‌ها به اشتباه دیاُکو نوشته شده است.

Scanned by CamScanner

در زمان هخامنشیان کشورهای ازبکستان، قفقاز، پاکستان، افغانستان، ترکیه، جمهوری آذربایجان، تاجیکستان، قرقیزستان، عراق، سوریه، مصر، لیبی، تونس، اردن، ارمنستان و اروپای امروز و قسمت هایی از هندوستان امروز جزء قلمرو هخامنشیان بوده اند

هخامنشیان، امپراتوری قدرتمند

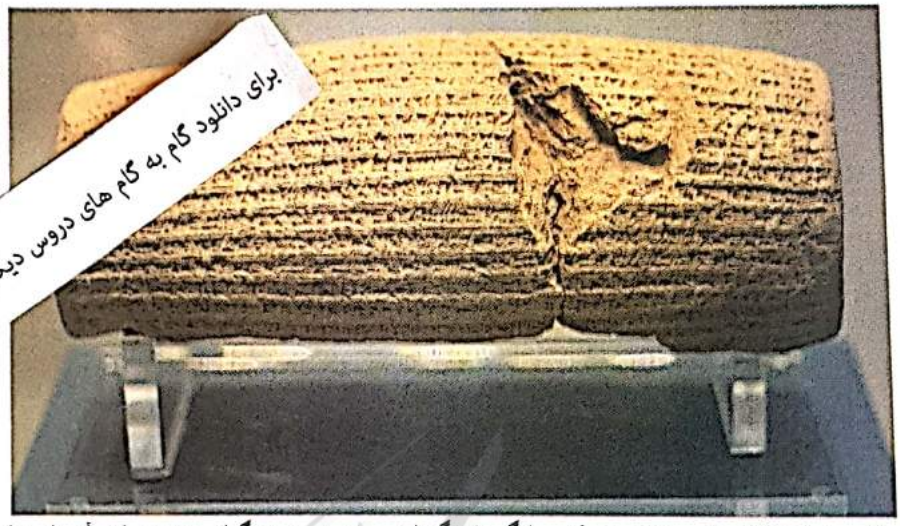

پارس‌ها گروه دیگری از آریایی‌ها بودند. رئیس یکی از قبایل مهم پارس، فردی به نام هخامنش بود. کوروش بنیان‌گذار سلسله هخامنشیان از نوادگان هخامنش بود. کوروش توانست آخرین پادشاه مادها را در جنگی شکست بدهد و حکومت آنان را سرنگون کند.

برای دانلود گام به گام های دروس دیگر به Hamkelasi.ir مراجعه کنید.

منشور کوروش که هم‌اکنون در موزهٔ لندن در کشور انگلستان نگهداری می‌شود و پژوهشگران موفق شده‌اند، آن را بخوانند.

فعّالیت

۱ـ یک اطلس جغرافیایی به کلاس بیاورید. به نقشهٔ قلمروی هخامنشیان در صفحه ۱۲۶ کتاب توجه کنید و سپس بگویید کدام‌یک از کشورهای امروزی، در زمان هخامنشیان جزء قلمرو ایران بودند.

کوروش در دوران حکومت خود، پیروزی‌های زیادی به‌دست آورد. او بابِل (عراق امروزی) و لیدی (ترکیه امروزی) را تصرف کرد و قلمرو ایران را از خلیج‌فارس تا دریای مدیترانه گسترش داد.

کوروش پادشاهی خردمند بود و با مردم سرزمین‌هایی که فتح می‌شدند با نرمی و عدالت رفتار می‌کرد. مورّخان این موضوع را از روی منشوری که از وی به جا مانده است دریافته‌اند.

بعد از کوروش، پادشاهان دیگری از هخامنشیان به سلطنت رسیدند که معروف‌ترین آنها «داریوش بزرگ» است. او زمانی به سلطنت رسید که در بیشتر قلمرو هخامنشیان، شورش‌ها و نابسامانی‌هایی شکل گرفته بود. داریوش با عزم و اراده با شورشیان جنگید و آنها را شکست داد و موفق شد دوباره حکومت هخامنشیان را قدرتمند سازد.

پس از این پیروزی‌ها، داریوش دستور داد تا نقش برجسته‌ای به یاد پیروزی‌های او در جنگ با دشمنان بر دامنهٔ کوه بیستون حجّاری کنند.

به طور کلی در زمان کوروش و داریوش، قلمرو جغرافیایی هخامنشیان، بیشتر کشورهای مهم آن‌روز را در بر می‌گرفته است. به همین دلیل می‌توان از حکومت هخامنشی به عنوان نخستین امپراتوری جهانی یاد کرد.

Scanned by CamScanner

برای دانلود گام به گام های دروس دیگربه Hamkelasi.ir مراجعه کنید

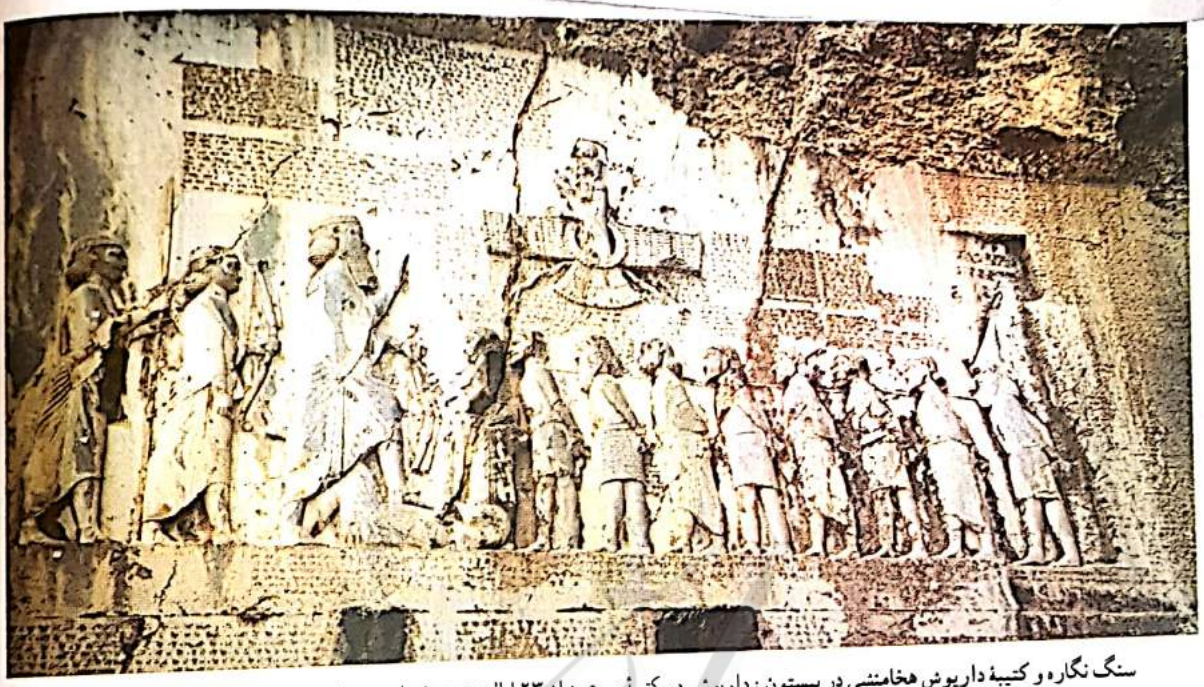

سنگ نگاره و کتیبهٔ داریوش هخامنشی در بیستون : داریوش در کتیبهٔ بیستون از ۲۳ ایالت تحت فرمان خود نام برده است، مانند پارس، خوزیا (خوزستان)، بابل، مصر، اربایه(عربستان)، ارمنیا (ارمنستان) و... .

فعّالیت

۲ـ به تصویر نقش برجستهٔ بیستون دقت کنید. به نظر شما چرا شاهان دستور می‌دادند چنین نقش برجسته‌هایی روی سنگ‌ها کنده شود؟ آنها نیز و هدف شاهان در ایران باستان از ترسیم نقش برجسته‌هایی قدرت نوعی اعلام حضور و سمبت دادن به حاکمیت، کسب مشروعیت و تأکید بر وسعت قدرت به رقبا و همچنین عمل به ماندگاری نام و آوازه آنان باشد

سلوکیان، حکومتی بیگانه

در زمان هخامنشیان، جنگ‌های متعددی بین ایران و یونان رخ داد. در یکی از این جنگ‌ها سپاهیان هخامنشی آتن را برای مدت کوتاهی تصرّف کردند. هنگامی که فرماندهی به نام اسکندر مقدونی در یونان به قدرت رسید، حکومت هخامنشی ضعیف و ناتوان شده بود. اسکندر از این موقعیت استفاده کرد و یونانیان را به انتقام جویی از ایرانیان فرا خواند. سپاهیان تحت فرمان او در چند جنگ، سپاه هخامنشی را شکست دادند و ایران را فتح کردند. درنتیجهٔ حملهٔ اسکندر، بسیاری از شهرهای ایران از جمله تخت جمشید به آتش کشیده شد.

اسکندر علاوه بر ایران، مصر و قسمت‌هایی از هندوستان را تصرف کرد. او سرانجام در جوانی و در اوج کشورگشایی بر اثر بیماری در گذشت.

پس از مرگ اسکندر، قلمرو پهناور او میان سردارانش تقسیم شد. ایران به دست سلوکوس، یکی از سرداران او افتاد. وی سلسلهٔ سلوکیان را تأسیس کرد.

Scanned by CamScanner

برای دانلود گام به گام های دروس دیگربه Hamkelasi.ir مراجعه کنید

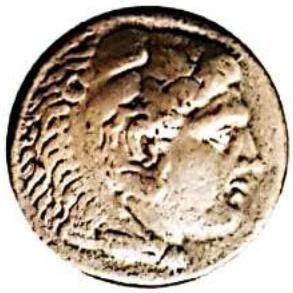

سکه با نقش اسکندر مقدونی

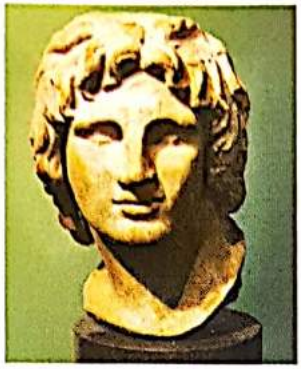

سردیس اسکندر مقدونی

ایرانیان سلوکیان را بیگانه می‌شمردند و به شکل‌های مختلف با آنان مخالفت و مبارزه می‌کردند.

اشکانیان و بیرون‌راندن بیگانگان

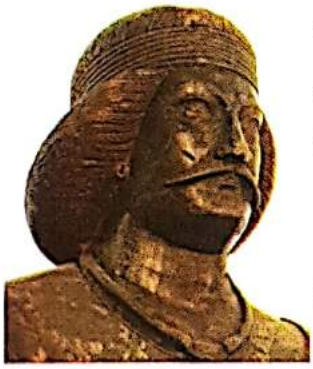

مجسمهٔ مرد پارتی (اشکانی)

همان‌طور که پیش‌تر خواندید، پارت‌ها نیز یکی از اقوام آریایی بودند. رئیس یکی از قبایل پارت ملقب به «اشک» یا «آرْشَک» با هدف مقابله با سلوکیان، پارتیان و دیگر اقوام ایرانی را متحد کرد. او با استفاده از اختلافات سلوکیان توانست قسمت‌هایی از ایران را آزاد کند. مورخان وی را مؤسس سلسله اشکانی[1] می‌دانند.

جانشینان اشک به مبارزه با سلوکیان ادامه دادند و موفق شدند به تدریج سایرمناطق ایران را نیز از سلطهٔ سلوکیان نجات دهند. به این ترتیب در زمان فرمانروایی مهرداد دوم، حکومت اشکانی به امپراتوری قدرتمندی تبدیل شد. اشکانیان پس از آن به مدت چندین قرن با تمام توان در برابرهجوم سپاه نیرومند روم ایستادند و اجازه ندادند بار دیگر بیگانگان بر میهن ما مسلط شوند.

ساسانیان، آخرین حکومت ایران باستان

آخرین حکومت پیش از ورود اسلام به ایران سلسله ساسانیان است. اردشیر بابکان از خاندان ساسان، مؤسس این سلسله است که بر علیه اشکانیان قیام کرد. یکی از مهم‌ترین پادشاهان ساسانی، شاپور اول است. در زمان او وسعت قلمرو ایران بسیار زیاد شد. او توانست امپراتور روم (والریانوس) را شکست دهد.

با حملهٔ اعراب مسلمان و شکست‌های متعدد سپاهیان ساسانی، سرانجام با قتل یزدگرد سوم آخرین پادشاه ساسانی، این سلسله درسال ۶۵۱ میلادی به پایان رسید. با ورود اسلام به ایران دورهٔ جدیدی از تاریخ ایران پایه‌گذاری گردید.

شما در سال آینده با فتح ایران و چگونگی پذیرش و علل استقبال مردم ایران از دین اسلام آشنا می‌شوید.

---

۱ ــ چون لقب شاهان اشکانی،اشک بود، این سلسله به اشکانیان مشهور است.

Scanned by CamScanner

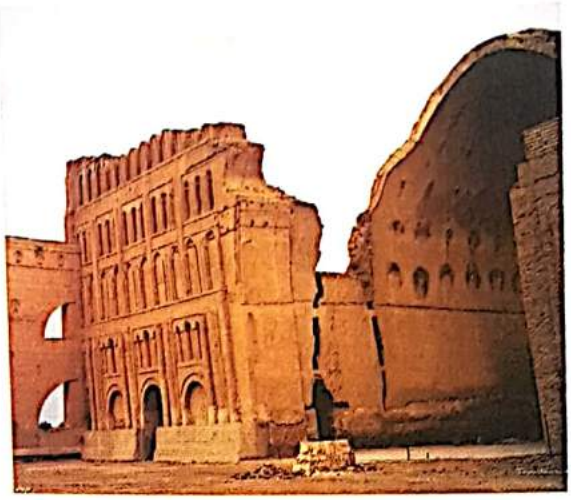

خرابه های طاق کسرا که امروز در کشور عراق قرار دارد.

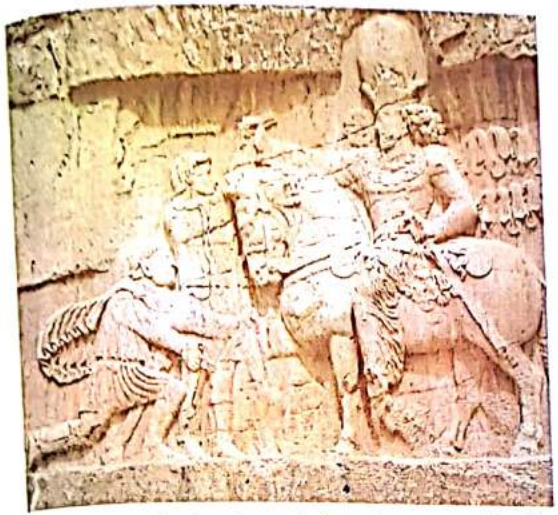

سنگ نگارهٔ پیروزی شاپور ساسانی بر والرین امپراتور روم در نقش رستم

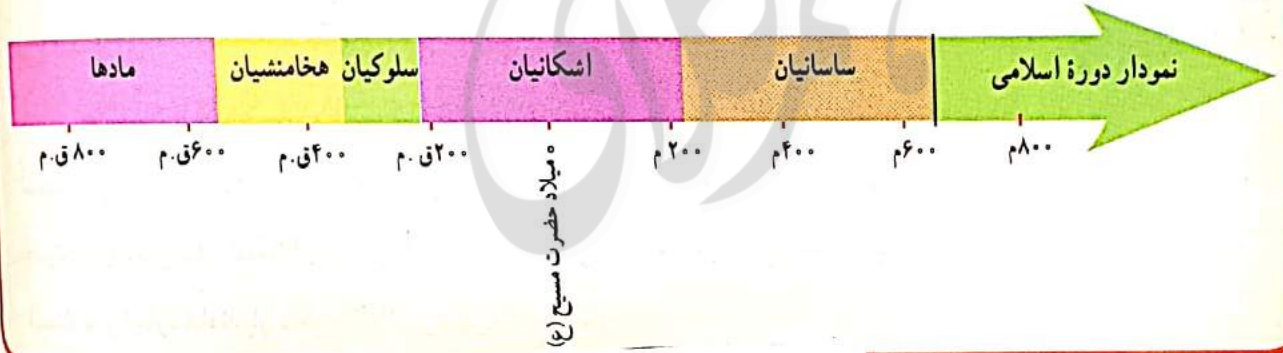

نکته : در سال‌های قبل خواندید که مبدأ تاریخ ما مسلمانان هجرت پیامبر اکرم (صلی الله علیه و آله) از مکه به مدینه است و به آن تاریخ هجری گفته می‌شود. مورخان برای تعیین زمان رویدادهای پیش از اسلام از تقویم میلادی استفاده می‌کنند. مبدأ تقویم میلادی تولد حضرت مسیح (علیه‌السّلام) است و نشانهٔ اختصاری آن حرف «م» است. برای تعیین زمان رویدادهای قبل از میلاد حضرت مسیح (علیه‌السّلام) نیز تقویم میلادی به‌صورت معکوس و با علامت اختصاری «ق.م» به‌کار می‌رود. برای مثال ۸۰۰ ق.م، بیانگر هشتصد سال پیش از میلاد مسیح است.

برای دانلود گام به گام های دروس دیگربه Hamkelasi.ir مراجعه کنید.

فعّالیت

۳ـ خواندن خط زمان : بیشترین مدت زمان حکومت مربوط به کدام سلسله است؟ کدام سلسله‌ها به‌ترتیب در ایران حکومت کردند؟ الف) اشکانیان ب) سال میلادی با توجه به تقویم آن سال ذکر شود

۴ـ الف) هم اکنون در کدام سال میلادی به سر می‌برید؟ ب) از تأسیس حکومت اشکانی در ۲۴۸ ق.م چند سال می‌گذرد؟

پ) شاپور ساسانی در ۲۶۰ م. والرین امپراتور روم را شکست داد و به اسارت گرفت. محاسبه کنید چند سال پیش، این رویداد به وقوع پیوسته است. ۲۰۲۰ - ۲۶۰ = ۱۶۰ ۲۰۲۰ + ۲۴۸ = ۲۲۶۸

۵ـ چرا مردم ایران سلوکیان را نمی‌پذیرفتند و با آنها مخالفت می‌کردند؟

۶ـ کاربرگهٔ شمارهٔ (۱۸) قهرمانان ایران باستان را در کلاس تکمیل کنید.

زیرا از نظر مردم ایران، سلوکیان یونانی و بیگانه به شمار می‌رفتند که به قدرت شمشیر بر ایران و ایرانیان مسلط شده بودند. همچنین از نظر فرهنگی نیز میان ایرانیان و یونانیان اختلاف بسیاری وجود داشت و باورها و عقاید و رسوم مردم ایران با فرهنگ و باورهای یونانیان بود.

Scanned by CamScanner

برای دانلود گام به گام های دروس دیگربه Hamkelasi.ir مراجعه کنید

درس ۲۰ امپراتوری‌های ایران باستان چگونه کشور را اداره می‌کردند؟

نوع حکومت

در ایران باستان شیوهٔ حکومت پادشاهی بود. شاهان در ابتدای سلطنت در حضور بزرگان کشور، تاج‌گذاری می‌کردند و در کاخ بر تخت می‌نشستند. شاه قدرت مطلق داشت و همه باید از او فرمان می‌بردند. حکومت موروثی بود و معمولاً از پدر به پسر به ارث می‌رسید. البته گاهی بر سر جانشینی شاه و به دست آوردن قدرت، اختلافات شدیدی پیش می‌آمد و حتی منجر به کشتن افراد و جنگ و خون‌ریزی می‌شد.

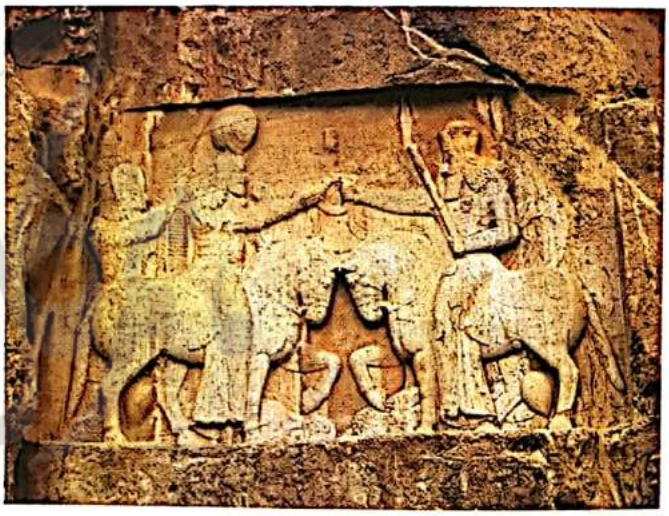

نقش برجسته بخشیدن حلقهٔ شاهی از سوی اهورا مزدا به اردشیر ساسانی(نقش رستم)

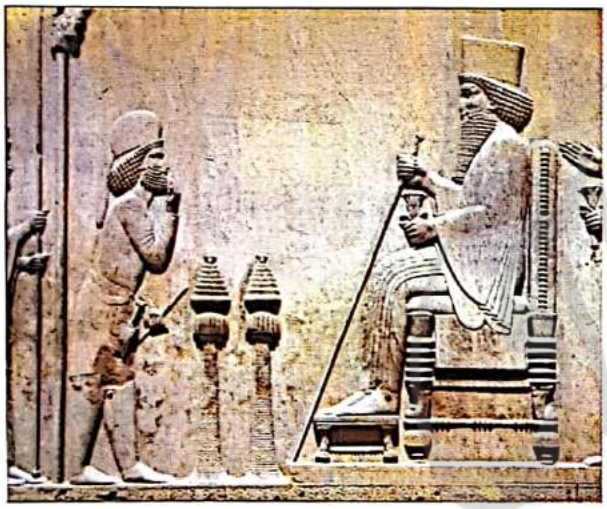

نقش برجسته داریوش در تخت جمشید

شاهان ایران باستان خود را برگزیدهٔ آسمان و نمایندهٔ اهورامزدا* می‌دانستند و معتقد بودند که به حکم او فرمان می‌رانند. در اغلب کتیبه‌های به‌جای مانده، جمله‌هایی که این موضوع را نشان بدهد، وجود دارد.

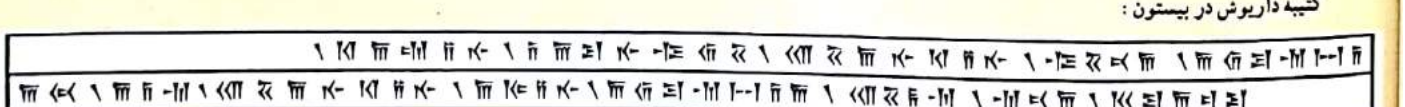

کتیبه داریوش در بیستون :

داریوش شاه گوید : به خواست اهورامزدا من شاه هستم. اهورا مزدا شاهی را به من عطا فرمود.

البته این عقیده هم وجود داشت که اگر شاه از مسیر قانون و عدالت منحرف شود حمایت اهورایی از او گرفته می‌شود و بزرگان و موبدان* می‌توانستند او را عزل یا برکنار کنند.

Scanned by CamScanner

شاهان بر امور اداری، نظامی و مذهبی فرمانروایی مطلق داشتند. آنها برای ادارهٔ کشور فرمان‌هایی صادر می‌کردند. این فرمان‌ها، قانون‌هایی بودند که باید در سراسر کشور اجرا می‌شدند و هیچ‌کس نباید از آنها سرپیچی می‌کرد. روی فرمان‌ها و نامه‌های مهم، مُهرهای مخصوص شاه زده می‌شد.

برای دانلود گام به گام های دروس دیگربه Hamkelasi.ir مراجعه کنید

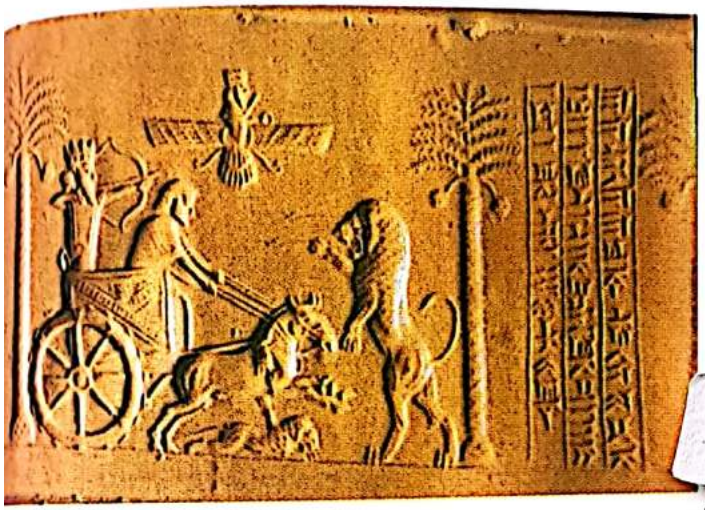

مُهر سلطنت داریوش هخامنشی، طول مهر ۳/۵ سانتی‌متر است. در موزهٔ بریتانیا در لندن نگ
می‌شود. اسم داریوش روی مهر به سه خط ایلامی، پارسی و بابلی نوشته شده است.

فعّالیت نشان یکسان بودن قلمرو هخامنشیان و رواج خطوط مذکور در این قلمرو است

۱ـ به تصویر مهر سلطنتی داریوش توجه کنید و بگویید به نظر شما چرا اسم داریوش روی این مهر، به سه نوع خط حک شده است؟
تابع ها احترام و به رسمیت آن ها را نیز به رسمیت می شناختن -

۲ـ متن بالا را بخوانید و چند مورد از ویژگی‌های حکومت در ایران باستان را بنویسید.
قدرت مطلق شاه، موروثی بودن حکومت، جنگ و فراخی بر سر در بست آوردن مقام اشخاص تا حد قتل و خونریزی، قانون محسوب نمودن فرمان شاهان (عدم دخالت مردم در تصمیم گیری ها) و سرانجام منتسب دانستن قدرت پادشاهان به اهورامزدا.

در دورهٔ اشکانیان، قدرت و نفوذ پادشاهان مانند سایر شاهان ایران باستان نبود؛ چون در این دوره، خاندان‌های مح
از نفوذ و قدرت زیادی برخوردار بودند و شاهان مجبور بودند در ادارهٔ کشور با آنها مشورت کنند.

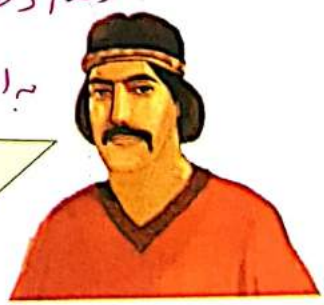

در پایهٔ چهارم ابتدایی خواندید که در این دوره، چند مجلس برای تصمیم‌گیری به‌وجود آمده بود. مجلس شاهی
مجلس بزرگان و مجلس مهستان.

دربارهٔ این مجلس‌ها چه می‌دانید؟ به نظر شما برای چه تصمیم‌گیری‌هایی ممکن بود این مجلس‌ها تشکیل شوند؟

مقام‌های حکومتی

همان‌طور که خواندید، دولت‌های ایران باستان، قلمرو وسیعی داشتند و بنابراین برای ادارهٔ امور کشور، شغل‌ها و مقام‌های مختلفی به‌وجود آمده بود.

زندگی شاهان هزینهٔ زیادی داشت. گاهی آنها صدها خدمه را به کار می‌گرفتند. اینکه درآمدهای کشور چگونه خرج بشود بستگی به نظر شاهان داشت. مخارج سنگین دربار، از گرفتن مالیات از مردم تأمین می‌شد. اغلب شاهان نه‌تنها به ثروت‌اندوزی می‌پرداختند و به فکر آسایش مردم نبودند بلکه به آنها ظلم می‌کردند. البته گاهی نیز به ندرت شاهانی پیدا می‌شدند که سعی می‌کردند با عدالت رفتار کنند.

Scanned by CamScanner

برخی مقام‌های مهم حکومتی و وظایف آنها

وزیر بزرگ	مهم‌ترین مقام بعد از شاه و مسئول کارهای اداری مملکت بود.
رئیس دربار یا تشریفات	مسئول رسیدگی به کارهای کاخ شاهی (مراسم و جشن‌های مختلف، انبار و ذخیره کردن محصولات غذایی در کاخ، توزیع جیرهٔ * کارکنان، نظارت بر کار هنرمندان، صنعتگران داخل کاخ و...) بود.
منشیان و دبیران	کارهای اداری و مالی و نوشتن نامه‌ها بر عهدهٔ آنها بود و گاه به چند زبان آشنایی داشتند.
مأموران مخفی شاه	اولین بار در زمان داریوش افرادی به عنوان مأمور مخفی انتخاب شدند که به آنها چشم و گوش‌های شاه می‌گفتند. مأموران مخفی شاهان از قسمت‌های مختلف کشور گزارش تهیه می‌کردند و به شاه می‌دادند.

از آنجا که در قلمرو پهناور امپراطوری ایران باستان اقوام گوناگونی با خط و زبان و فرهنگ متفاوت و متنوع حضور داشتند و توسط حکومت‌ها به رسمیت شناخته شده بودند، لازم بود منشیان و دبیران با خط و زبان‌های رایج در درون قلمرو امپراطوری آشنا باشند تا بتوانند نامه‌های وارده و صادره را بخوانند.

فعّالیت

۳ـ بعضی از منشیان و دبیران به چند زبان و خط آشنایی داشتند. چرا؟

۴ـ حدس بزنید: چشم و گوش‌های شاه چه موضوعاتی را به شاه خبر می‌دادند؟

هر خبری که با امنیت امپراطوری و با شخص پادشاه ارتباط داشت.

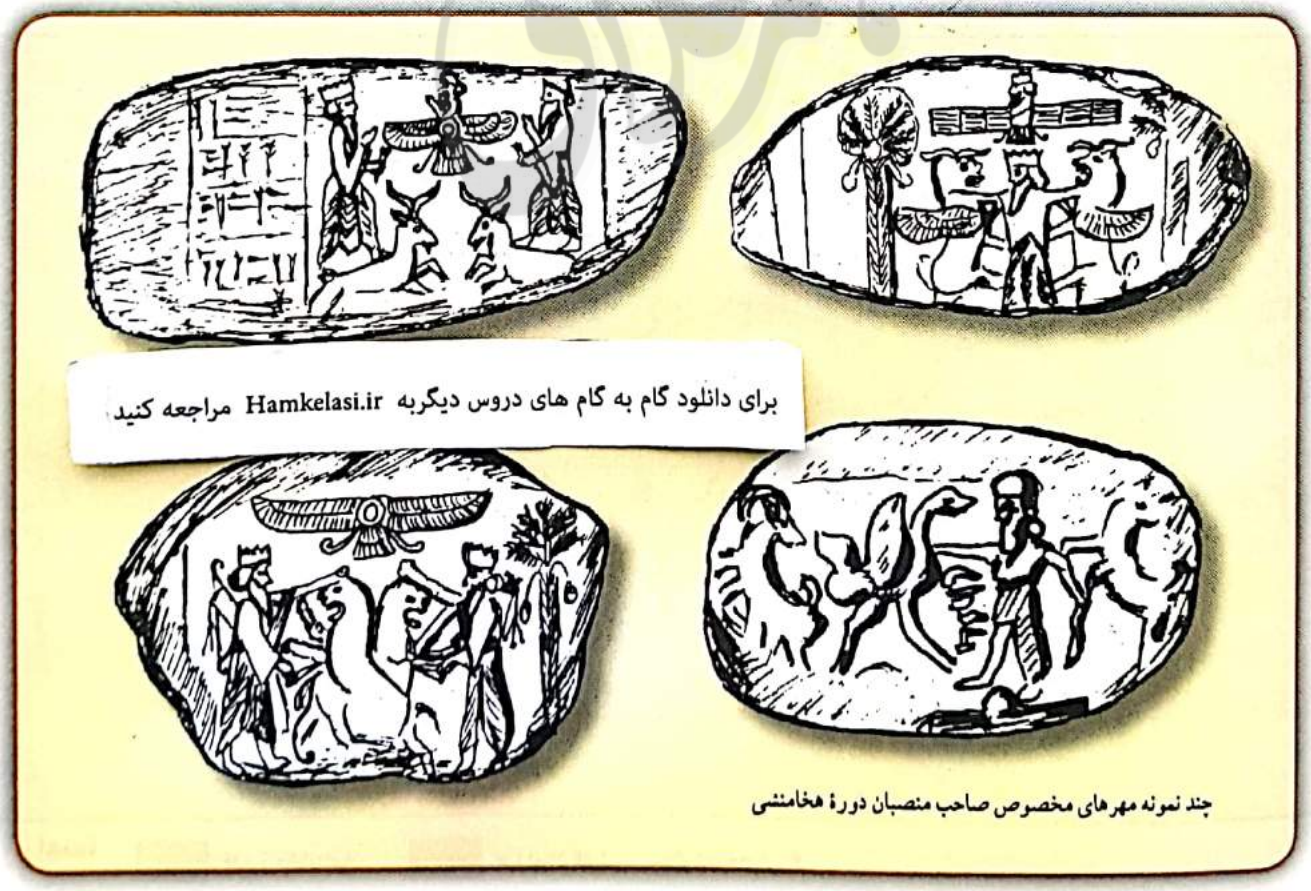

برای دانلود گام به گام های دروس دیگربه Hamkelasi.ir مراجعه کنید

چند نمونه مهرهای مخصوص صاحب منصبان دورهٔ هخامنشی

Scanned by CamScanner

تقسیمات کشوری

به‌نظر می‌رسد ایرانیان از نخستین کسانی بودند که تقسیم سرزمین به بخش‌های مختلف را ابداع کردند. برای مثال، داریوش کشور را برای ادارهٔ بهتر به ۲۳ قسمت، تقسیم کرده بود که به هر قسمت ایالت می‌گفتند. برای هر ایالت یک شهربان انتخاب می‌کردند که معمولاً از مقام‌های حکومتی یا اعضای خانوادهٔ شاه بود.

هر بخش، از مرکز فرماندهی یا پایتخت، دستور می‌گرفت و موظف بود همهٔ کارها را طبق [illegible]

پایتخت حکومت‌ها در ایران باستان

مادها	همدان (هگمتانه)
هخامنشیان	شوش (پایتخت زمستانی) همدان (پایتخت تابستانی) تخت جمشید بابل
اشکانیان	صد دروازه (دامغان) و تیسفون
ساسانیان	گور (فیروزآباد) و تیسفون

برای دانلود گام به گام های دروس دیگربه Hamkelasi.ir مراجعه کنید

پایتخت‌ها

پادشاهان، شهری را به‌عنوان پایتخت انتخاب می‌کردند. پایتخت‌ها معمولاً شهرهای بزرگ و پرجمعیت بودند و شاهان در آنها کاخ‌های بزرگ و بناهای عظیم می‌ساختند.

فعّالیت

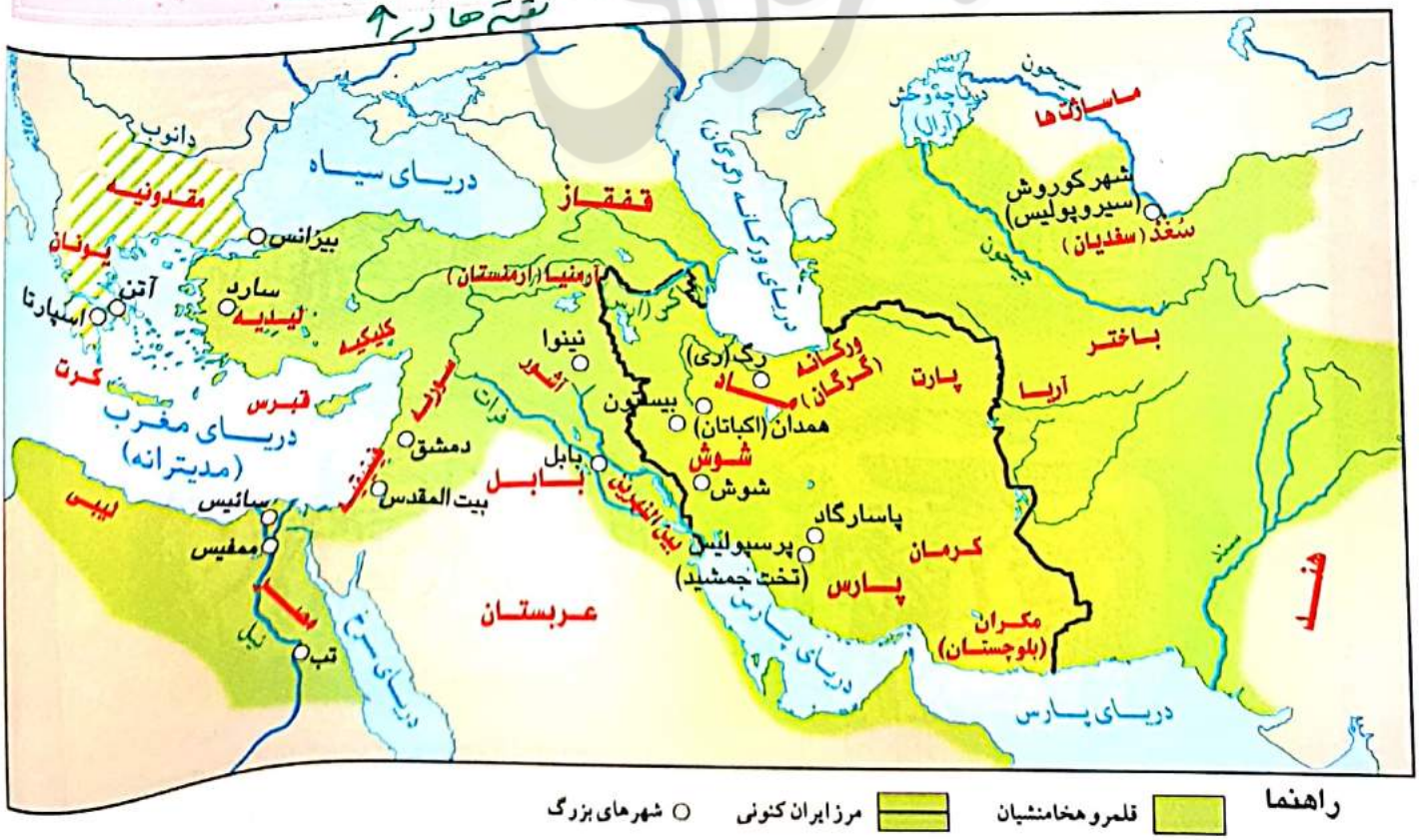

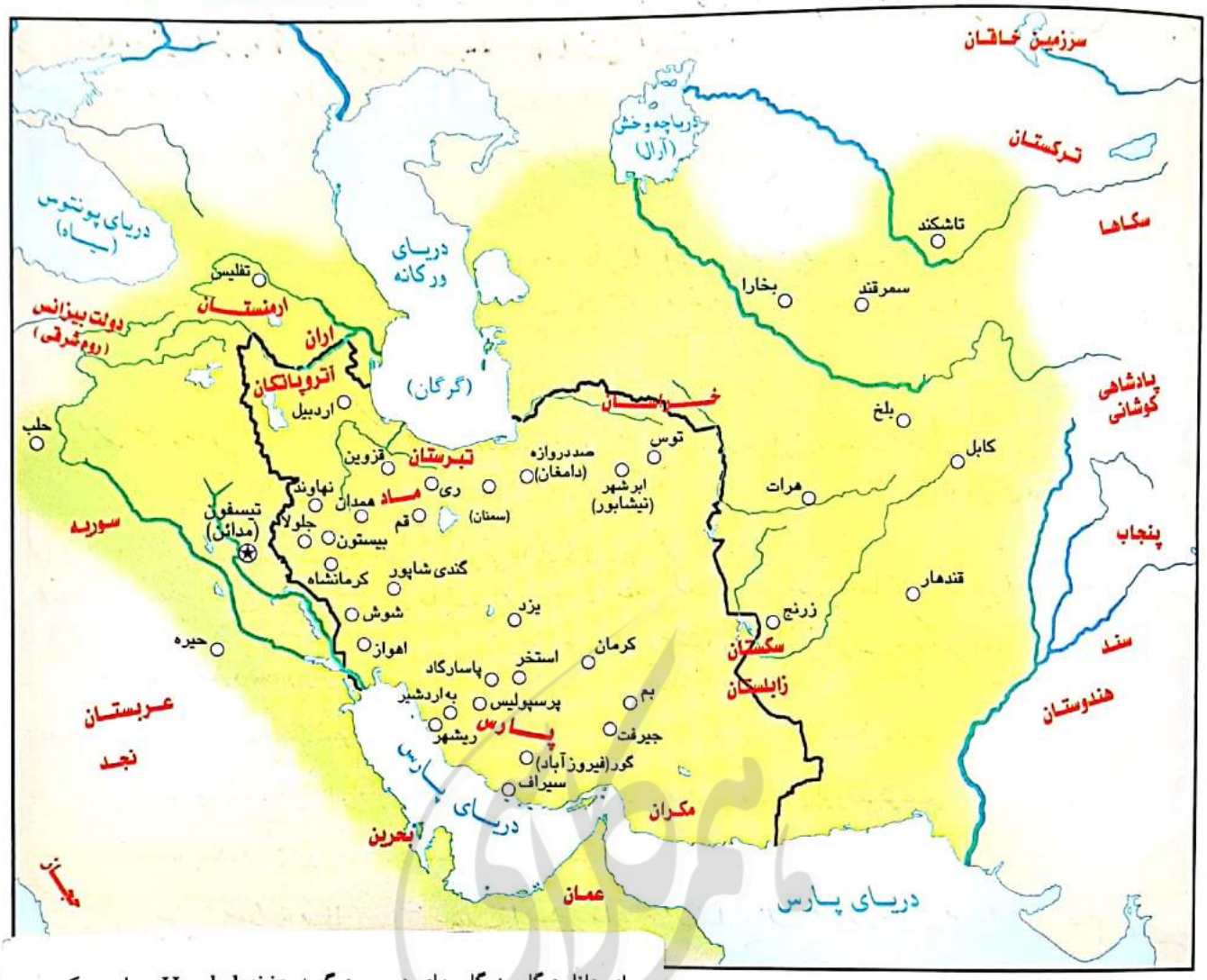

۵ـ به نقشهٔ قلمرو ایران در زمان هخامنشیان و ساسانیان توجه کنید.

الف) قلمرو کدام حکومت وسیع‌تر بوده است؟

ب) دور شهرهایی که در آن زمان پایتخت بوده‌اند، خط بکشید.

ص ۱۲۴ ص ۱۲۵

نقشه ها ←

راهنما: قلمرو هخامنشیان — مرز ایران کنونی — ○ شهرهای بزرگ

Scanned by CamScanner

برای دانلود گام به گام های دروس دیگربه Hamkelasi.ir مراجعه کنید

راهنما

قلمرو ساسانیان — مرز ایران کنونی — پایتخت — شهرهای بزرگ

سپاه و قدرت نظامی

سرزمین ایران به دلیل موقعیت مهم جغرافیایی، همواره از شرق و غرب در معرض هجوم دشمنان بود. از سمت غرب، دولت‌های یونان و روم به قلمرو ایران دست‌اندازی می‌کردند و از سمت شرق اقوام بیابانگرد به ایران هجوم می‌آوردند. به همین دلیل حکومت‌های ایران باستان سپاه و نیروی نظامی مجهز و نیرومندی به‌وجود آورده بودند تا از مرزهای ایران دفاع کنند. سپاه از نیروی پیاده‌نظام و سواره‌نظام تشکیل می‌شد.

شاهان نیز از دورهٔ نوجوانی، آموزش‌های نظامی می‌دیدند و در برخی جنگ‌ها، خودشان فرماندهی جنگ را بر عهده می‌گرفتند. اشکانیان (پارتیان) در تاریخ جهان به جنگاوری مشهور بودند و مهارت زیادی در سوارکاری و تیراندازی داشتند.

Scanned by CamScanner

۷- لباس پیاده نظام سبک‌تر بوده است تا بتواند چابک‌تر حرکت کند. سپر و نیزه یا تیر و کمان سلاح او بوده است. سواره نظام علاوه بر نیزه و سلاح اسب‌دانی کلاه خود، زره آهنی و نقاب هم داشته است.
گسترش دین خاصی انجام گرفته است در جهان امروز نیز همان انگیزه‌ها وجود دارد و اگر به بهانه‌ها
جلوگیری

فعّالیت

چون اختلافات مرزی و نظایر آن مطرح می‌شود و تسلط بر منابع و ذخایر

۶- گفت‌وگو کنید: چرا در آن زمان جنگ‌های بزرگی بین حکومت‌ها در می‌گرفت؟ هدف از لشکرکشی‌ها چه بود؟ به نظر شما هدف از جنگ‌ها و لشکرکشی‌ها در جهان امروز چیست؟ راه‌های تجاری بیشتر لشکرکشی‌ها و جنگ‌ها در دوره باستان به منظور دستیابی به منابع اقتصادی و تسخیر قلمرو و در موارد نیز انتقام یا

۷- به تصویر روبرو دقت کنید و بگویید لباس و تجهیزات سواره‌نظام و پیاده‌نظام چه فرقی داشت؟

۸- پرس‌وجو کنید جنگ یا عملیات پارتیزانی چه نوع جنگی است و چرا به این نام مشهور است. نتیجه را به کلاس بیاورید.

نبرد پارتیزانی یا چریکی می‌گفتند. در این شیوه از جنگ‌ها دسته‌های غیرمنظم از زمینه

ایرانیان باستان، ابتکارات زیادی در زمینهٔ تشکیل سپاه و فنون نظامی داشتند. بعضی از این ابتکارات برای اولین بار در ایران استفاده شد و بعدها سایر کشورها آنها را از ایرانی‌ها یاد گرفتند.

از طریق شبیخون‌های سریع یا کمین‌های غافلگیرکننده به نیروهای دشمن آسیب می‌رساندند و به سرعت صحنه را ترک می‌کردند. نیز

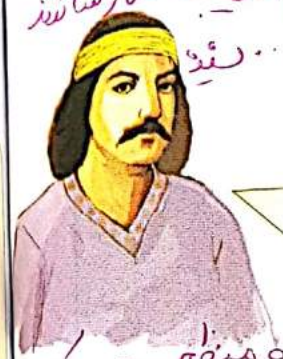

یکی از ابتکارات بزرگ داریوش هخامنشی این بود که علاوه بر سپاه معمولی، یک «سپاه جاویدان» هم تشکیل داده بود. تعداد افراد سپاه جاویدان ده‌هزار نفر بود که به گروه‌های ده نفره تقسیم می‌شد. به این سپاه، جاویدان یا همیشگی می‌گفتند چون هرگاه یکی از افراد از بین می‌رفت یک فرد جنگاور دیگر که ذخیره بود جای او را می‌گرفت و تعداد آنان کاسته نمی‌شد. در آن دوره، خدمت در سپاه جاویدان، بزرگ‌ترین آرزوی جوانان پارسی بود.

جنگ‌آوری سواره نظام‌های سبک اسلحه پارتی اشکانیان که در برابر سپاه منظم و مجهز سلوکیان انجام گرفت موجب شد پارت‌ها پیروزی‌های زیادی به دست آورند.

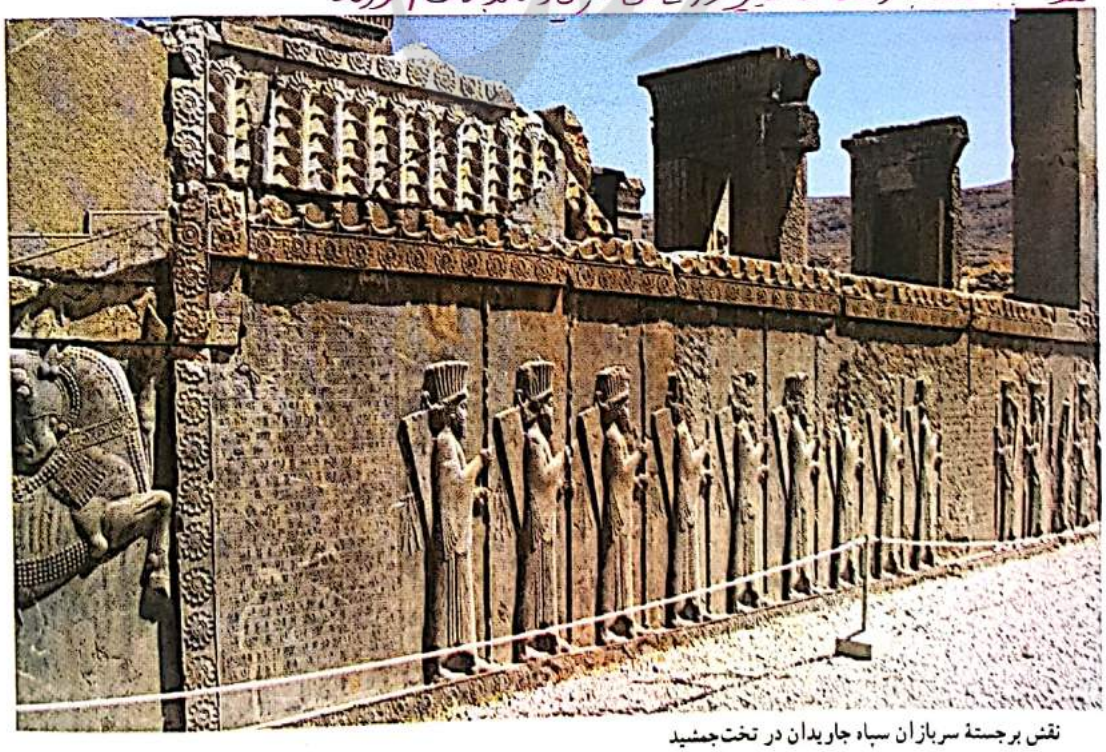

نقش برجستهٔ سربازان سپاه جاویدان در تخت جمشید

برای دانلود گام به گام های دروس دیگربه Hamkelasi.ir مراجعه کنید

Scanned by CamScanner

برای دانلود گام به گام های دروس دیگربه Hamkelasi.ir مراجعه کنید

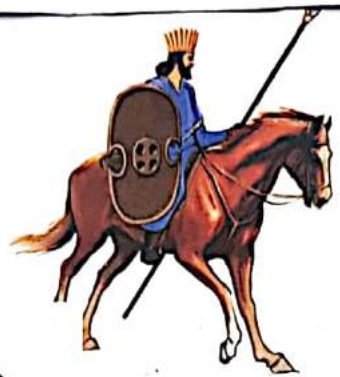

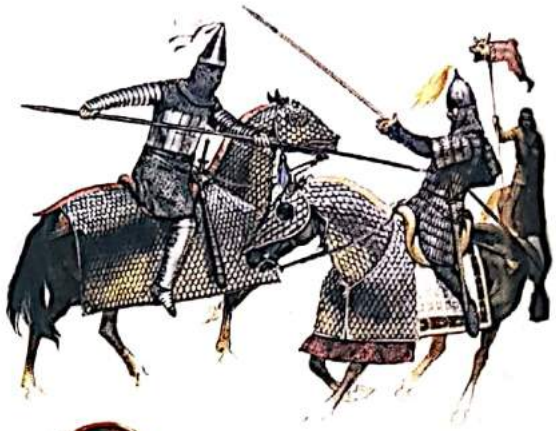

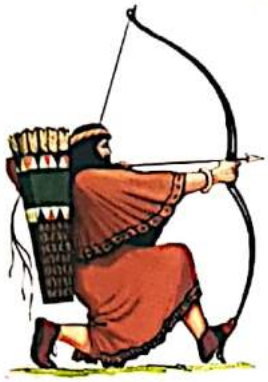

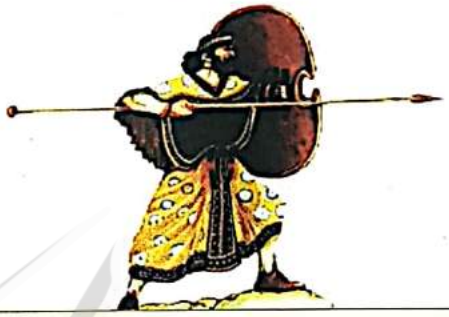

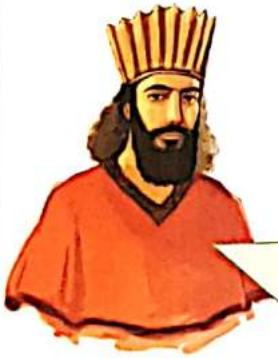

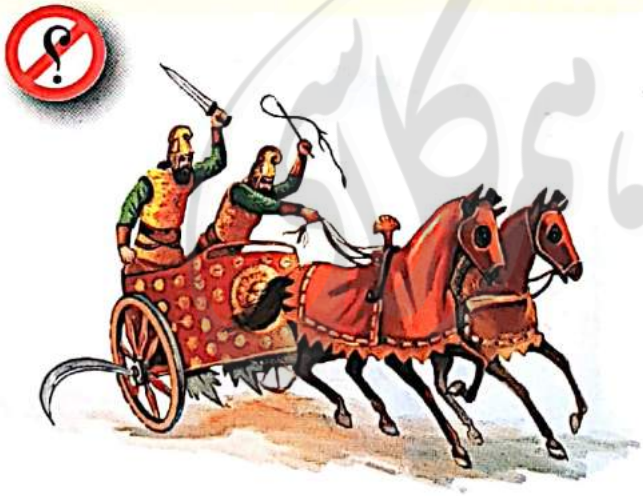

یکی دیگر از ابتکارات ایرانی‌ها، اختراع «ارابهٔ * داس‌دار» بود. این ارابه در هر سمت خود به شمشیرهای تیز و کاردهای داس‌مانند مجهز بود و هنگام حرکت از دو طرف، هر چیزی را بر سر راه اسب‌ها تکه‌تکه می‌کرد.

همچنین به دستور کوروش گردونه‌ها یا برج‌های بلند و چوبی و چرخدار ساخته بودند. این برج‌ها متحرّک بودند و درداخل آنها کمانداران قرار می‌گرفتند و از بالای برج‌ها در موقع لزوم به دشمن تیراندازی می‌کردند. این برج‌ها توسط تعداد زیادی اسب کشیده می‌شدند.

ایرانیان باستان نیروی دریایی داشتند و کشتی‌های آنها از خلیج پارس تا دریای مدیترانه در رفت و آمد بودند.

فعّالیت

۹ـ به نظر شما کدام یک از ابتکارات نظامی ایران باستان جالب‌تر است؟چرا؟ سؤال دارای است و کاملاً به واکنش شخصی دانش آموزان بستگی دارد.

Scanned by CamScanner

واژه‌ها

امپراتوری : حکومت قدرتمندی که در رأس آن پادشاهی قرار دارد و بر ممالک و نواحی مختلف حکمرانی می‌کند.

امپراتور : پادشاه قدرتمندی که در سرزمین‌ها و قلمروهای وسیعی سلطنت کند.

سلسله : خاندان، افراد یک خانواده یا خاندان که یکی پس از دیگری سلطنت می‌کنند.

اهورامزدا : خدای یگانه در ایران باستان؛ اهورا به معنی آفریننده و مزدا یعنی دانا و آگاه

موبدان : روحانیون زرتشتی در ایران باستان

جیره : مقدار معینی خواربار، غذا یا کالای مورد نیاز که در زمان‌های معینی مثلاً روزانه، هفتگی، ماهانه و ... به کسی بدهند.

ارابه : کالسکه‌ای که معمولاً دو چرخ داشت و یک یا دو اسب آن را می‌کشید. از ارابه‌ها در جنگ‌ها یا مراسم مختلف استفاده می‌شد.

برای دانلود گام به گام های دروس دیگربه Hamkelasi.ir مراجعه کنید

به کار ببندیم

۱ـ اگر به مدل‌سازی و کاردستی علاقه دارید، با همکاری دوستانتان، مدلی (نمونکی) از یکی از ابتکارات نظامی‌ایرانیان باستان بسازید و درکلاس یا یکی از جشن‌های مدرسه به نمایش بگذارید.

۲ـ با استفاده از دانشنامهٔ شبکهٔ رشد (www.roshd.ir) یا کتاب‌هایی که برای کودکان و نوجوانان منتشر شده است در بارهٔ دو سردار دلاور ایران باستان که از کشور در برابر حملهٔ دشمن دفاع کردند (آریو برزن و سورنا) تحقیق کنید و نتیجه را به کلاس بیاورید.

Scanned by CamScanner

کار برگه شماره 18:

1 -با خواندن متن شمارهٔ 1 می توان استنباط کرد که:

کورورش بر مناطق وسیعی از جهان آنروز حکومت می کرده است. همچنین می توان دریافت که او یا سایر فاتحان آن روز که پس از تسخیرکشوری آن را غارت و ساکنانش را به قتل می رساندند، یا برده می کردند، متفاوت بوده و رفتاری‌متفاوت با مغلوبان از خود نشان داده است و نه تنها ساکنان کشورها و شهرهای فتح شده را غارت وآواره نمی کرد؛ بلکه به باورهای آنان احترام هم می گذاشته و به آنها توهین نمی کند.

-

2 -با خواندن متن شمارهٔ 2 می توان استنباط کرد که آریو برزن و سورنا هر دو فرماندهانی نظامیبودند. هر دو فرماندهانی شجاع بودند که برای پاسداری از مرزوبوم ایران تا پای جان تلاش کرده اند.

-

3- آریو برزن قبل از سورنا می زیسته است؛ زیرا آریو برزن در زمان هخامنشیان در برابر هجوم اسکندرمقدونی به ایران، در برابر آنها ایستاد و با آنها جنگید،
اما سورنا در اواسط دوره اشکانی یعنی چند قرن بعد ازآریو برزن می زیسته است و در برابر کراسوس فرمانده سپاه روم مقاومت کرد و پیروز شد.