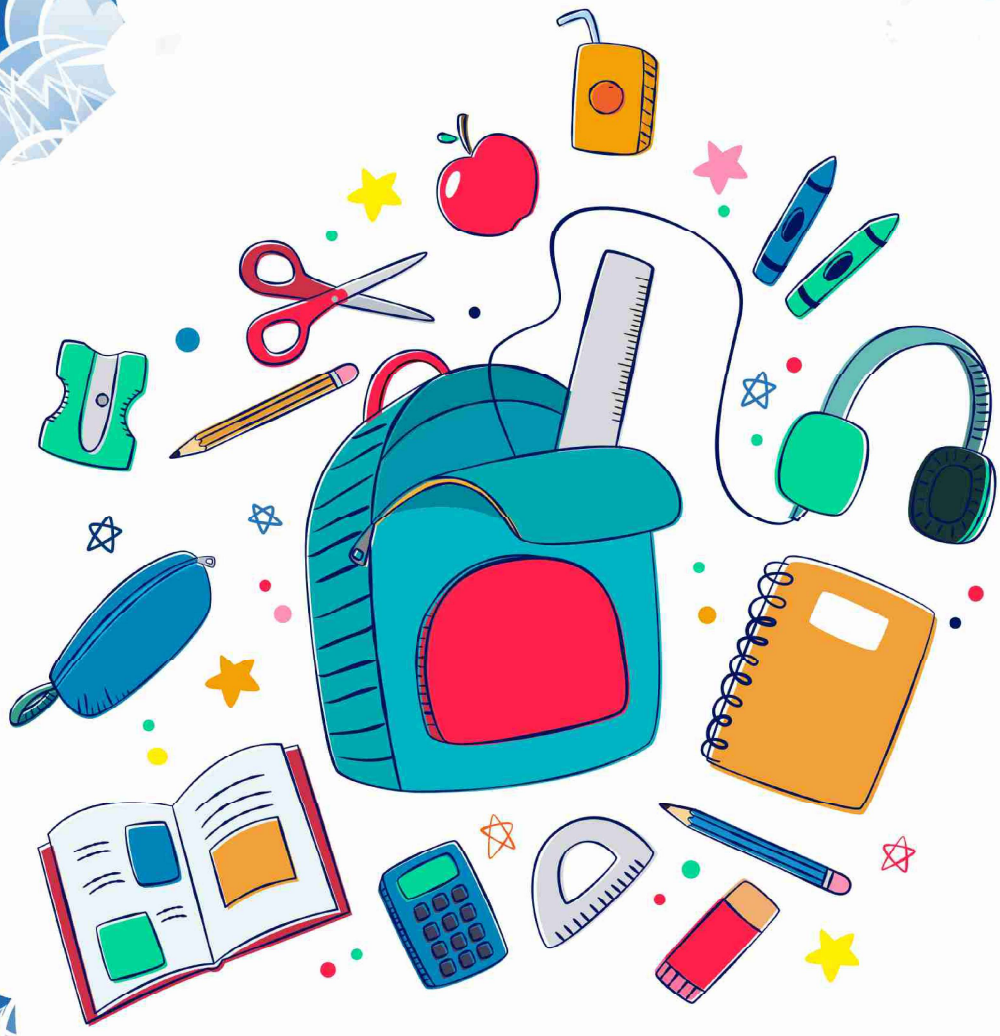

هم کلاسی
Hamkelasi.ir

برای دانلود گام به گام های دروس دیگربه Hamkelasi.ir مراجعه کنید

کاربرگه‌های فعّالیت

Scanned by CamScanner

کاربرگهٔ شمارهٔ (۱) حقوق و مسئولیت‌ها

جدول را کامل کنید. نام خودتان و اعضای خانواده را بنویسید، سپس یکی دو مورد حقوق و مسئولیت‌های هریک از اعضای خانواده را به‌طور مختصر بنویسید.

نام اعضای خانواده	حقوق	مسئولیت‌ها
۱ـ پدر	او حق دارد به او احترام بگذاریم او حق دارد ... به حرفهایش گوش دهیم	نیازهای مادی و معنوی ما را تأمین کند و به خانواده‌ها خود محبت کند و احساس آرامش و امنیت را ایجاد کند
۲ـ خواهرم	او حق دارد که ما به او احترام بگذاریم. او حق دارد که به حرف‌های او گوش دهیم.	نیازهای مادی و معنوی او را تأمین کند مسئولیت‌های خود را خودش انجام دهد.
۳ـ مادرم	او حق دارد که ما به او احترام بگذاریم او حق دارد که من کارهای خودم را انجام دهم.	نیازهای مادی و معنوی را تأمین کند و به امور خانه بپردازد
۳ـ خودم	به من احترام بگذارند و به من محبت کنند	اطاعت کردن از پدر و مادر و به عهده گرفتن مسئولیت خود

برای دانلود گام به گام های دروس دیگر به Hamkelasi.ir مراجعه کنید.

Scanned by CamScanner

برای دانلود گام به گام های دروس دیگربه Hamkelasi.ir مراجعه کنید

کاربرگهٔ شمارهٔ (۲) کشاورزی، صنعت و خدمات

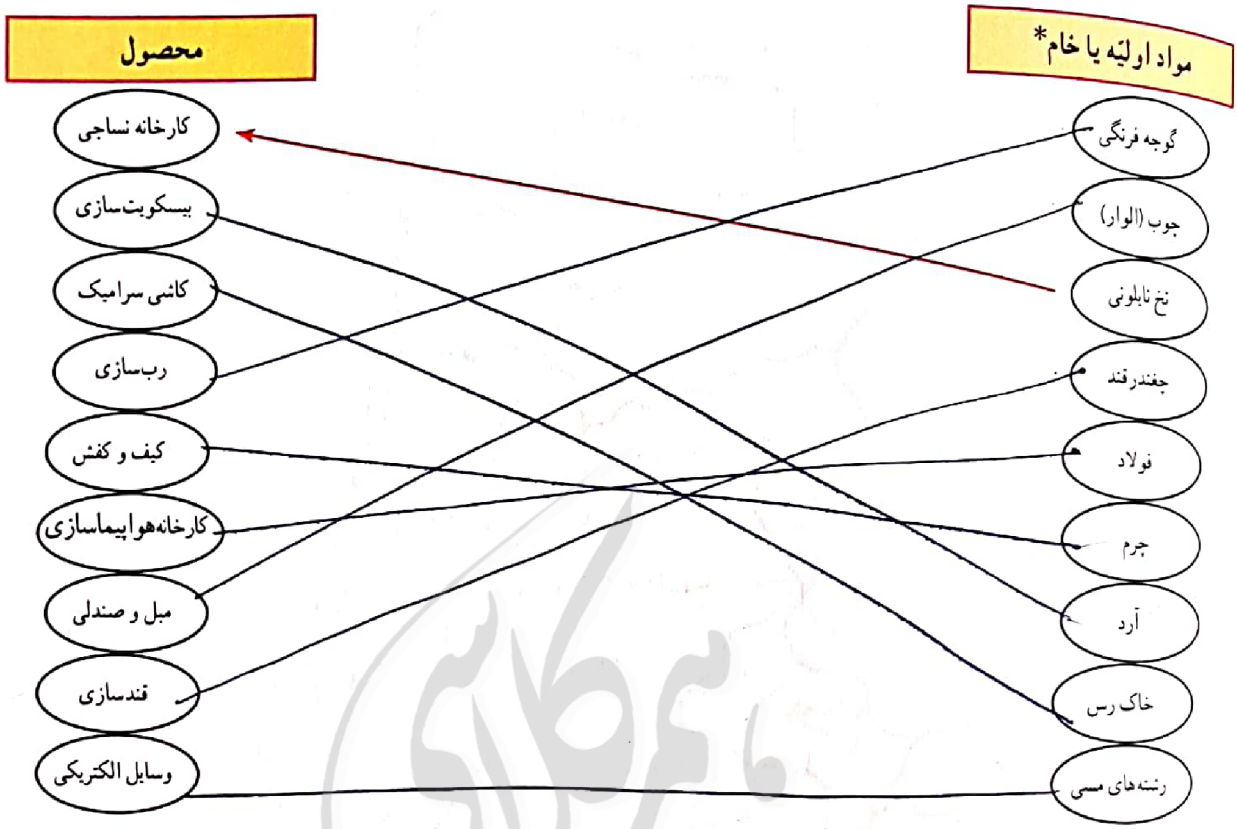

الف) هریک از مواد اولیهٔ زیر مربوط به کدام صنعت است؟ با خط به هم مربوط کنید.

ب) هریک از واحدهای زیر نمایانگر فعّالیت در کدام بخش کشاورزی، صنعت یا خدمات هستند؟

فعّالیت	بخش	فعّالیت	بخش
قالیشویی	خدمات	آرایشگاه	....خدمات
تولید ماکارونی	صنعت	پرورش زنبور عسل	....کشاورزی
پلیس + ۱۰	...خدمات	بیمه	....خدمات
خودروسازی	....صنعت	خشکشویی	....صنعت
تولید قارچ	....کشاورزی	نساجی	....صنعت
دامداری	....کشاورزی	سیمان‌سازی	....کشاورزی
مبل‌سازی	....صنعت	مرغداری	....صنعت
خواربارفروشی	....صنعت	کمپوت (خوشاب) سازی	....صنعت
مهمانسرا	....خدمات	فوریت‌های پزشکی (اورژانس)	....خدمات

Scanned by CamScanner

کاربرگهٔ شمارهٔ (۳) آشنایی با تقسیمات استان

برای دانلود گام به گام های دروس دیگر به Hamkelasi.ir مراجعه کنید

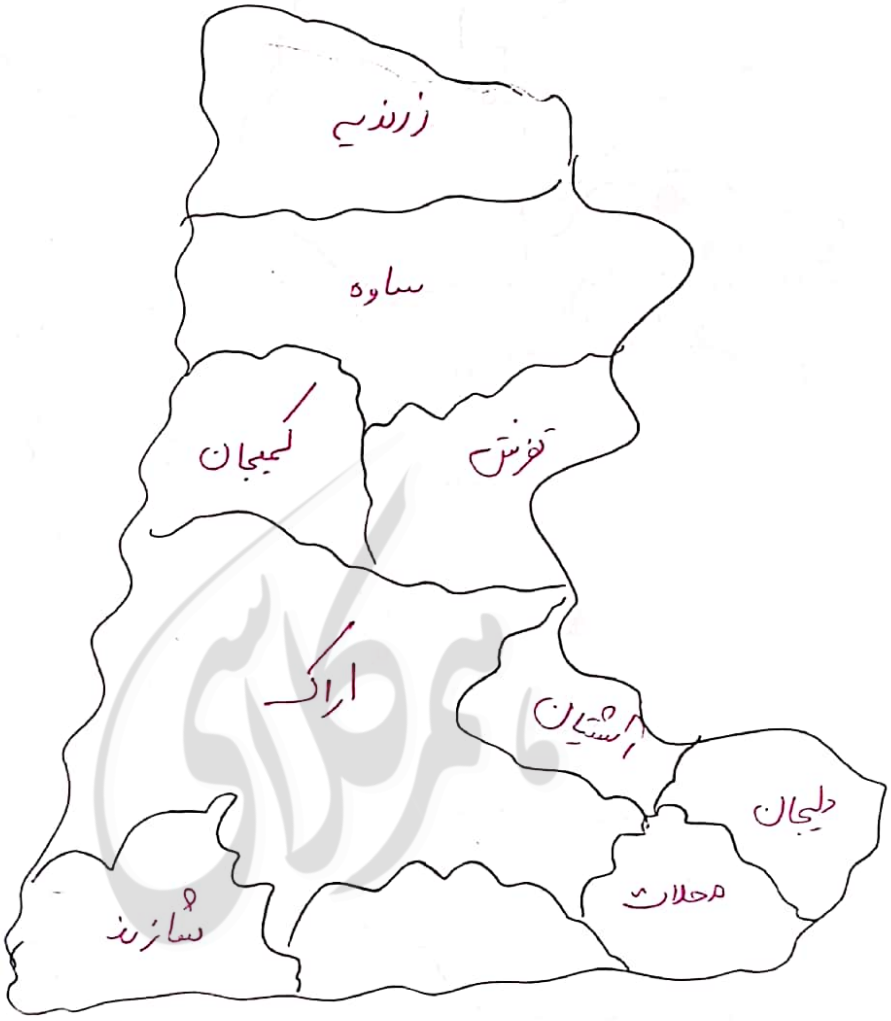

محل چسباندن نقشهٔ تقسیمات سیاسی (کشوری) استان.

با راهنمایی و کمک معلم،نقشه تقسیمات سیاسی (کشوری) استان محل زندگی‌تان را پیدا کرده ، رونوشت بگیرید، و در این محل بچسبانید. سپس به پرسش‌ها پاسخ دهید.

نقشه‌خوانی :

- استان شما چند شهرستان دارد؟ با شماره مشخص کنید.
- مرکز استان شما کدام شهر است؟
- بزرگ‌ترین شهرستان و کوچک ترین شهرستان استان شما کدام است؟
- شهر یا روستایی که شما در آن زندگی می‌کنید در کدام شهرستان این استان واقع شده است؟

Scanned by CamScanner

کاربرگهٔ شمارهٔ (۴) قلّه‌های مهم ایران

برای دانلود گام به گام های دروس دیگر به Hamkelasi.ir مراجعه کنید

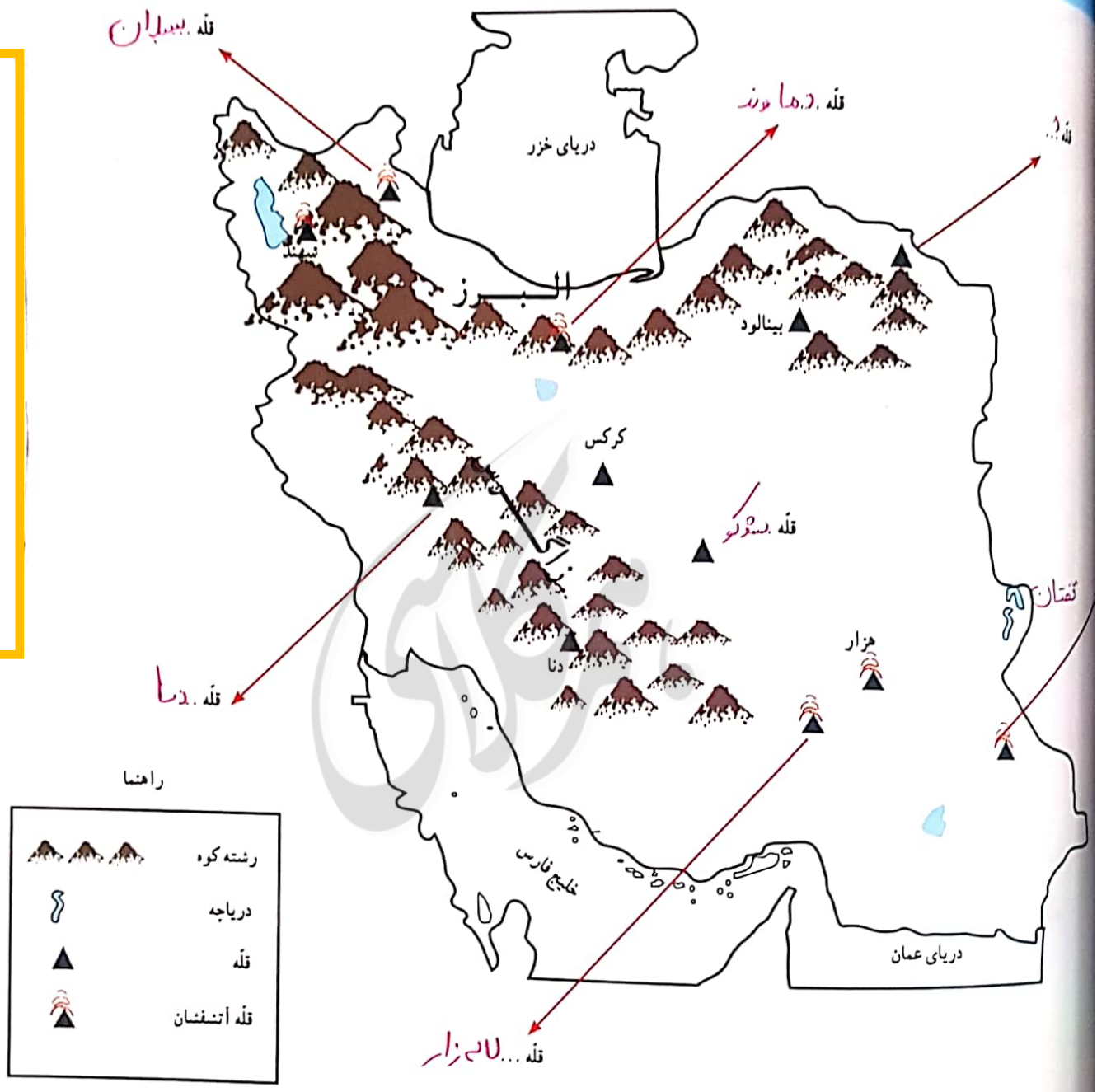

– روی نقشه نام قلّه‌هایی را که نوشته نشده است بنویسید.

– دریاها را با مداد آبی رنگ کنید.

– کدام قلّه‌ها آتشفشان بوده‌اند؟ بنویسید. سبلان - دماوند - سهند - تفتان - هزار - لاله زار

Scanned by CamScanner

کاربرگهٔ شمارهٔ (۵) دشت و جلگه

۱ـ روی مُدل، کنار شماره‌ها، کلمهٔ جلگه، دشت، کوهپایه، قلّه و رشته‌کوه را بنویسید.

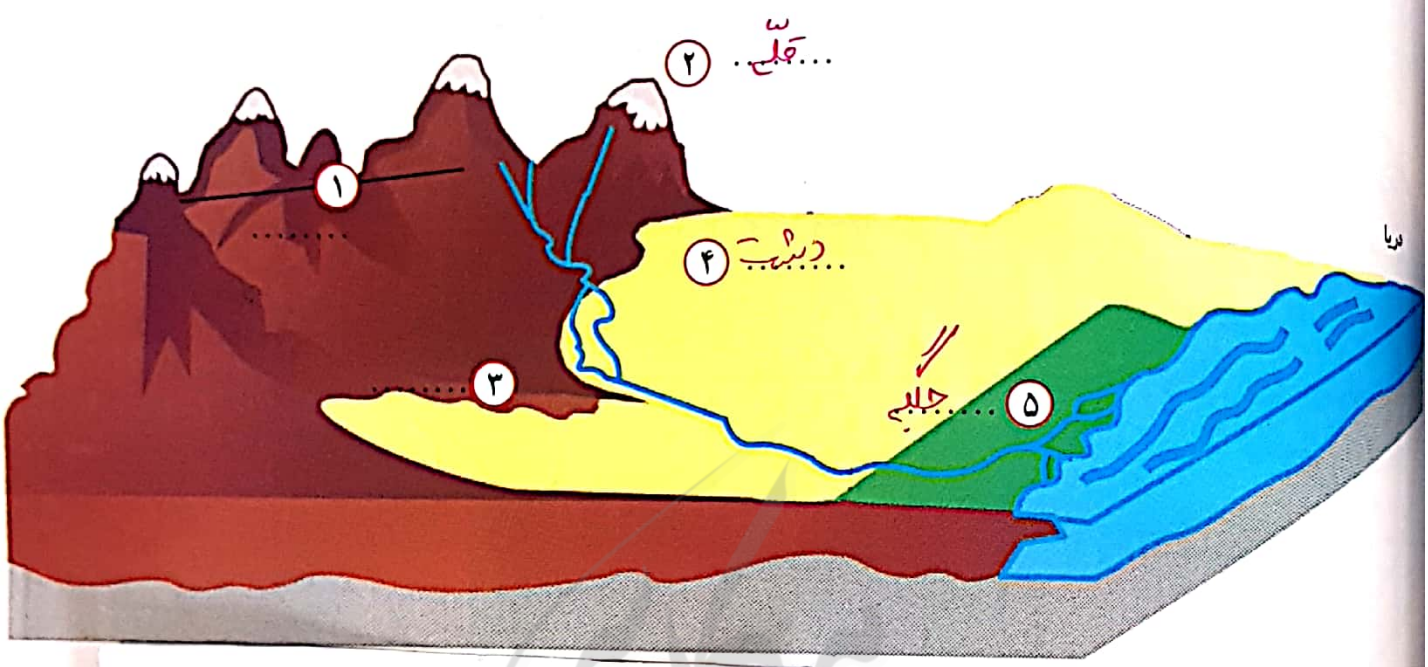

برای دانلود گام به گام های دروس دیگربه Hamkelasi.ir مراجعه کنید

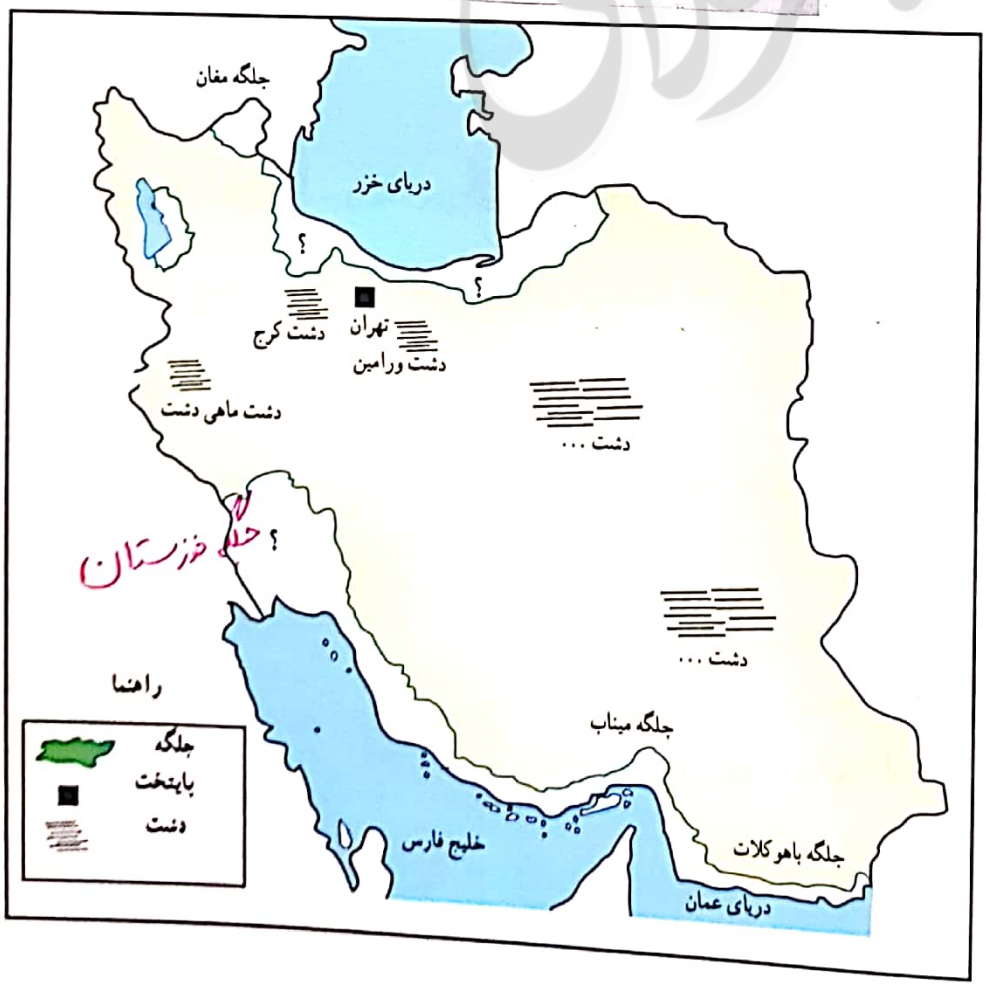

۲ـ نام جلگه‌ها و دشت‌هایی را که روی نقشه نوشته نشده، بنویسید. جلگه‌ها را با مداد سبز رنگ کنید.

Scanned by CamScanner

کاربرگهٔ شمارهٔ (۶) ایران در جهان

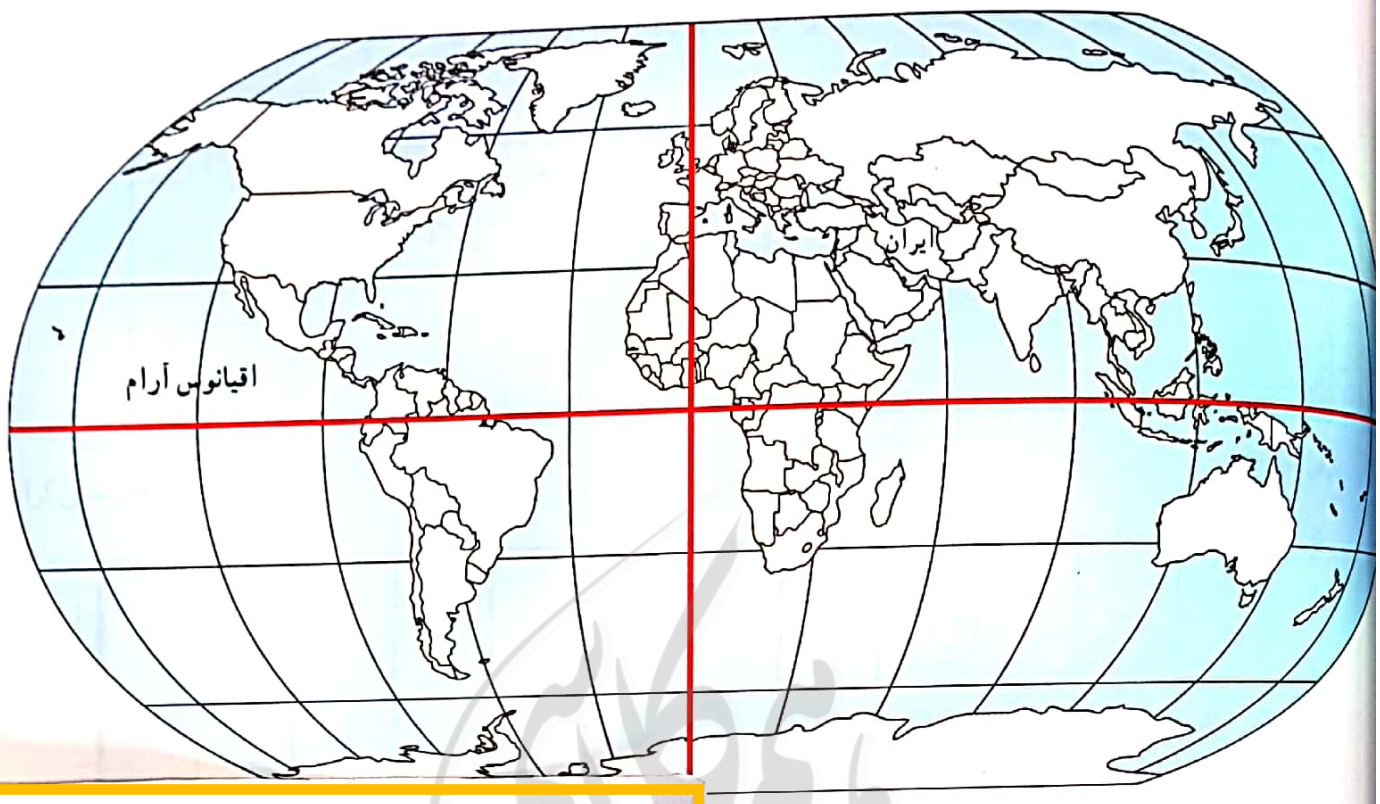

برای دانلود گام به گام های دروس دیگربه Hamkelasi.ir مراجعه کنید

۱ـ روی نقشه، نام قاره‌های جهان را بنویسید. آسیا - آفریقا - آمریکا شمالی و جنوبی - استرالیا + اروپا

۲ـ نام اقیانوس‌های جهان را بنویسید. اقیانوس آرام - اقیانوس هند - اقیانوس منجمد - اقیانوس اطلس

۳ـ نام بزرگ‌ترین مدار (استوا) را بنویسید. نصف النهار مبدأ

۴ـ نام نصف‌النهار مبدأ را بنویسید. گرینویچ

۵ـ محل کشور ایران را با مدادرنگی رنگ‌آمیزی و مشخص کنید.

۶ـ ایران در کدام قاره قرار دارد؟ قاره آسیا

۷ـ ایران به کدام اقیانوس نزدیک‌تر است؟ اقیانوس هند

۸ـ ایران در کدام نیمکره قرار دارد؟ شمالی یا جنوبی؟ شمالی

۹ـ ایران در کدام نیمکره قرار دارد؟ شرقی یا غربی؟ شرقی

۱۰ـ نقشه را با سلیقهٔ خود رنگ‌آمیزی کنید.

Scanned by CamScanner

کاربرگهٔ شمارهٔ (۷) نمودارهای آب و هوایی

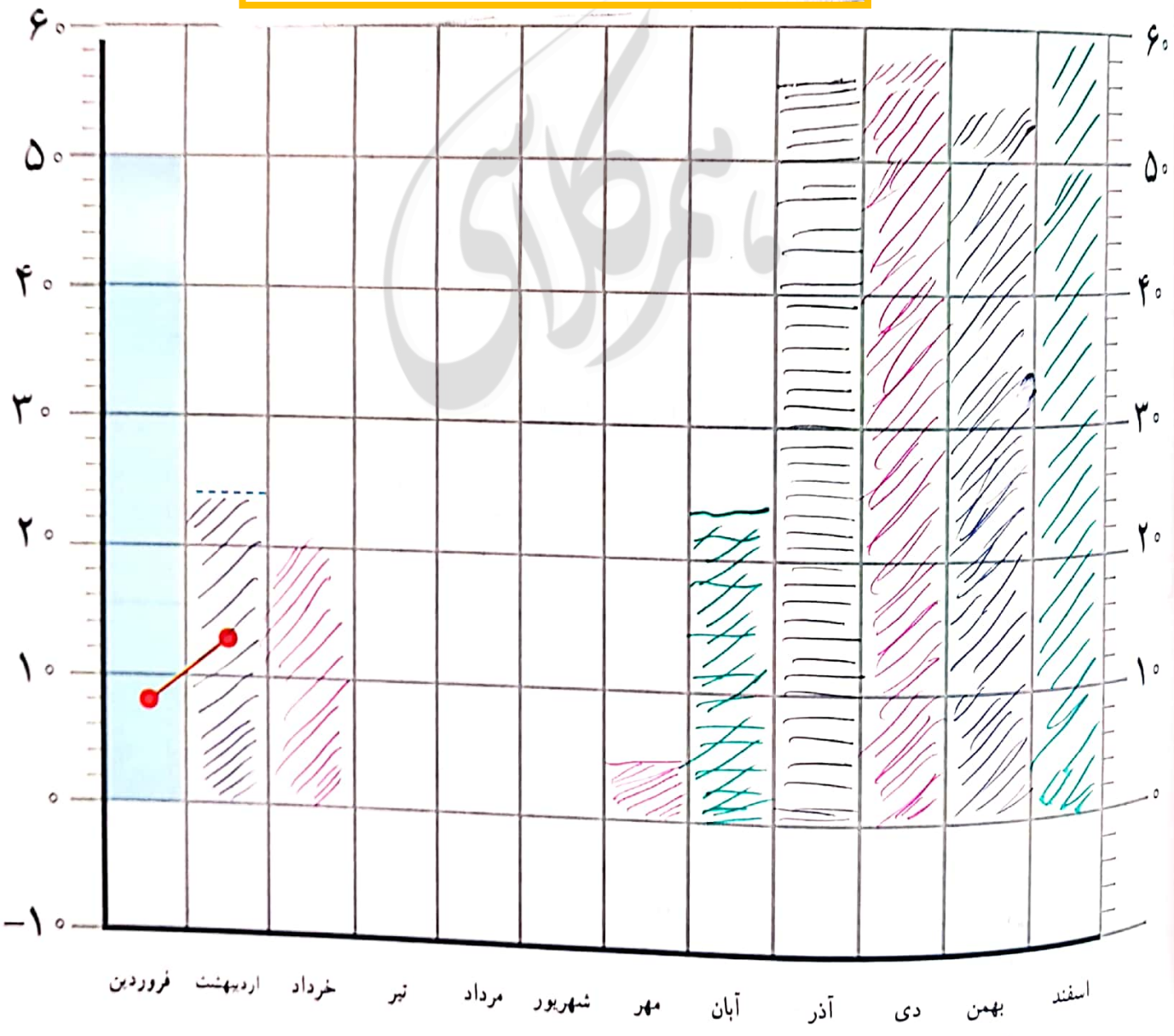

به جدول میانگین بارش و دمای ماهانه ایستگاه شهرکرد توجه کنید و با استفاده از اعداد آن ابتدا نمودار بارش را به‌صورت ستونی و سپس نمودار دما را به‌صورت خطی کامل کنید.

ماه‌ها	فروردین	اردیبهشت	خرداد	تیر	مرداد	شهریور	مهر	آبان	آذر	دی	بهمن	اسفند
بارش (میلی‌متر)	۵۰	۲۴	۵	۰	۰	۰	۷	۲۸	۵۲	۵۶	۵۲	۵۳
دما (درجه سانتی‌گراد)	۸	۱۴	۲۰	۲۴	۲۵	۲۰	۱۴	۸	۴	-۱	۰	۲

برای دانلود گام به گام های دروس دیگربه Hamkelasi.ir مراجعه کنید

Scanned by CamScanner

کاربرگهٔ شمارهٔ (۸) نواحی آب و هوایی ایران

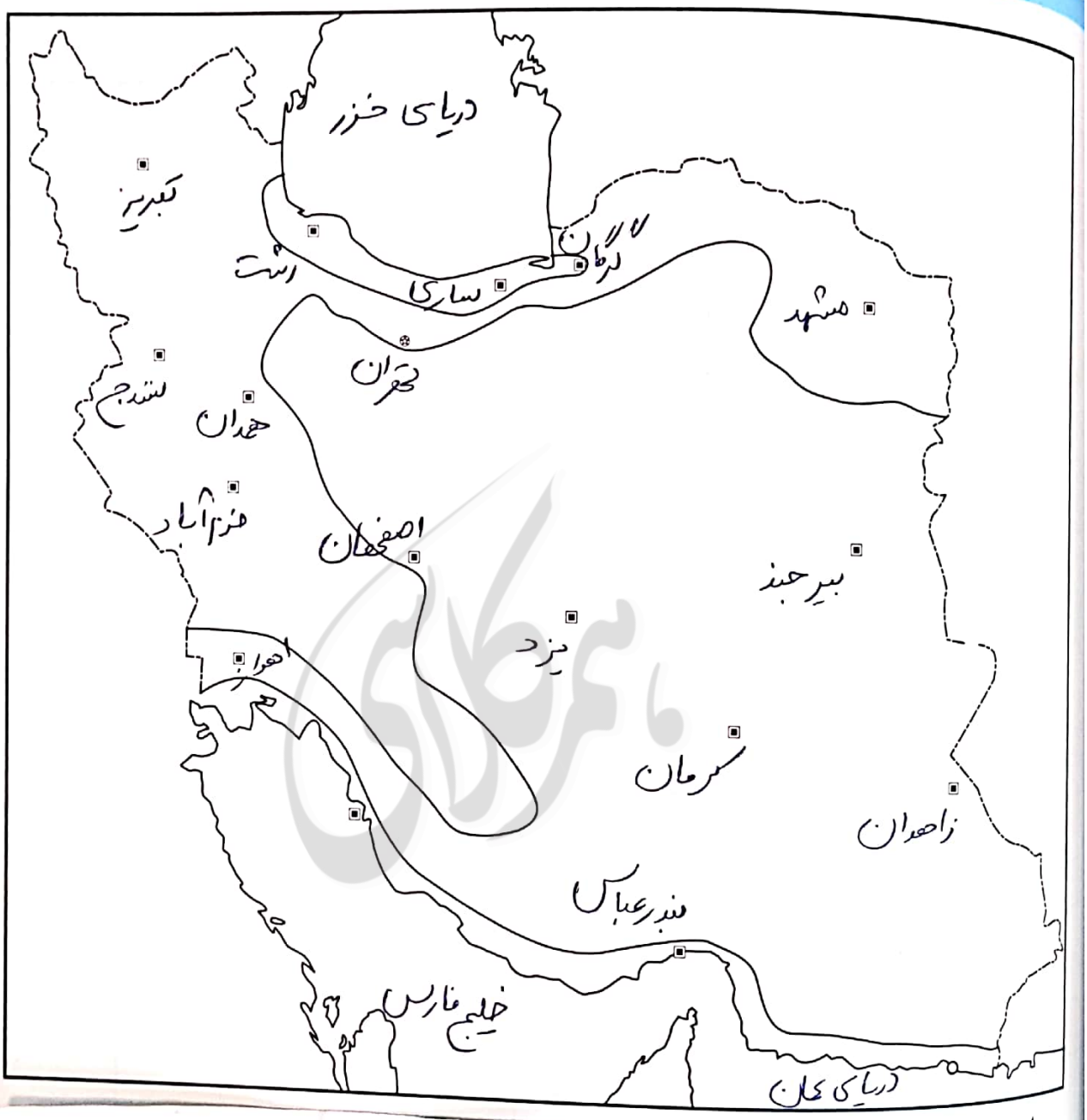

برای دانلود گام به گام های دروس دیگربه Hamkelasi.ir مراجعه کنید

راهنما

- معتدل و مرطوب خزری
- معتدل و نیمه خشک کوهستانی
- گرم و خشک
- گرم و شرجی سواحل جنوب

۱ـ نقشه را طبق راهنما رنگ‌آمیزی کنید و روی آن نوع آب و هوا را بنویسید.

۲ـ دریاها را با رنگ آبی رنگ‌آمیزی کنید و نام آنها را بنویسید.

۳ـ از هر ناحیهٔ آب و هوایی دو شهر مثال بزنید ونام آنها را روی نقشه بنویسید.

Scanned by CamScanner