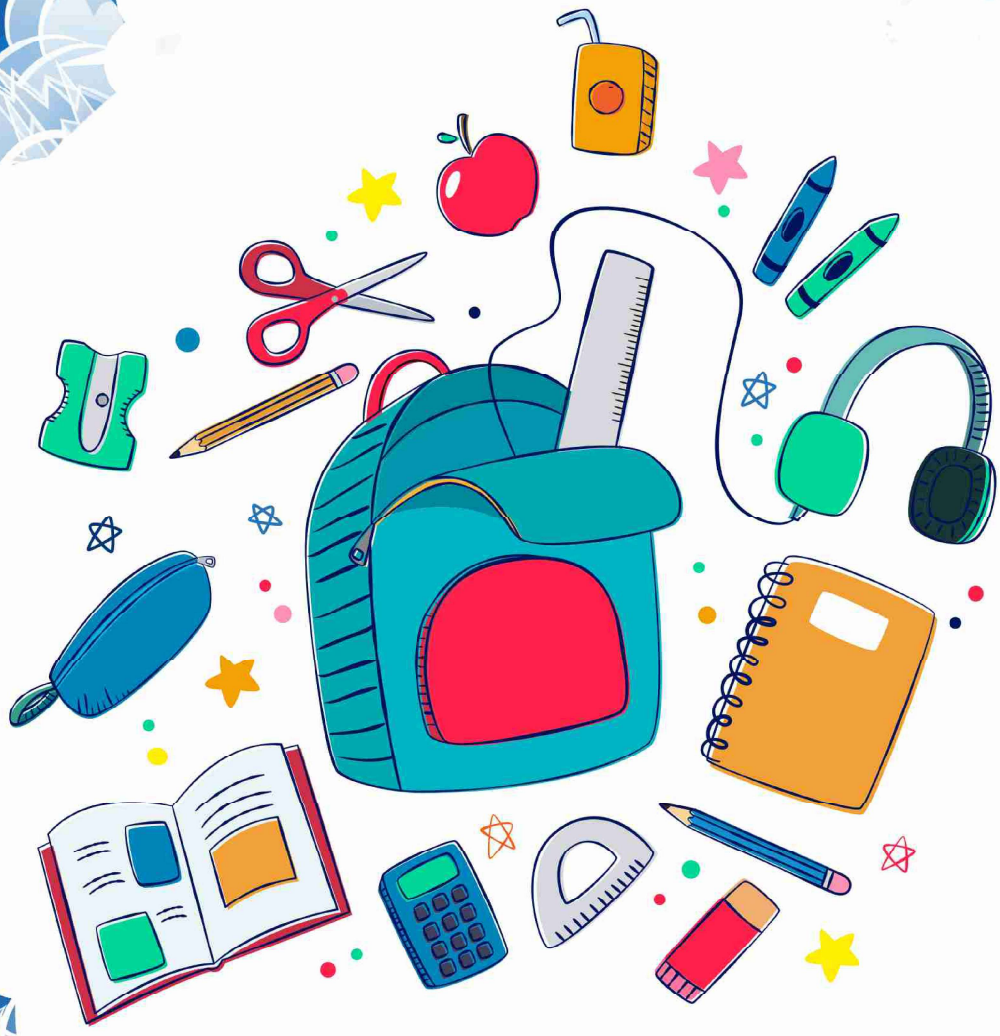

هم کلاسی
Hamkelasi.ir

برای دانلود گام به گام های دروس دیگربه Hamkelasi.ir مراجعه کنید

۱۰

فصل دهم

حوزه‌های موضوعی

فضا و مکان

فرهنگ و هویت

نظام اجتماعی

ایران و همسایگان

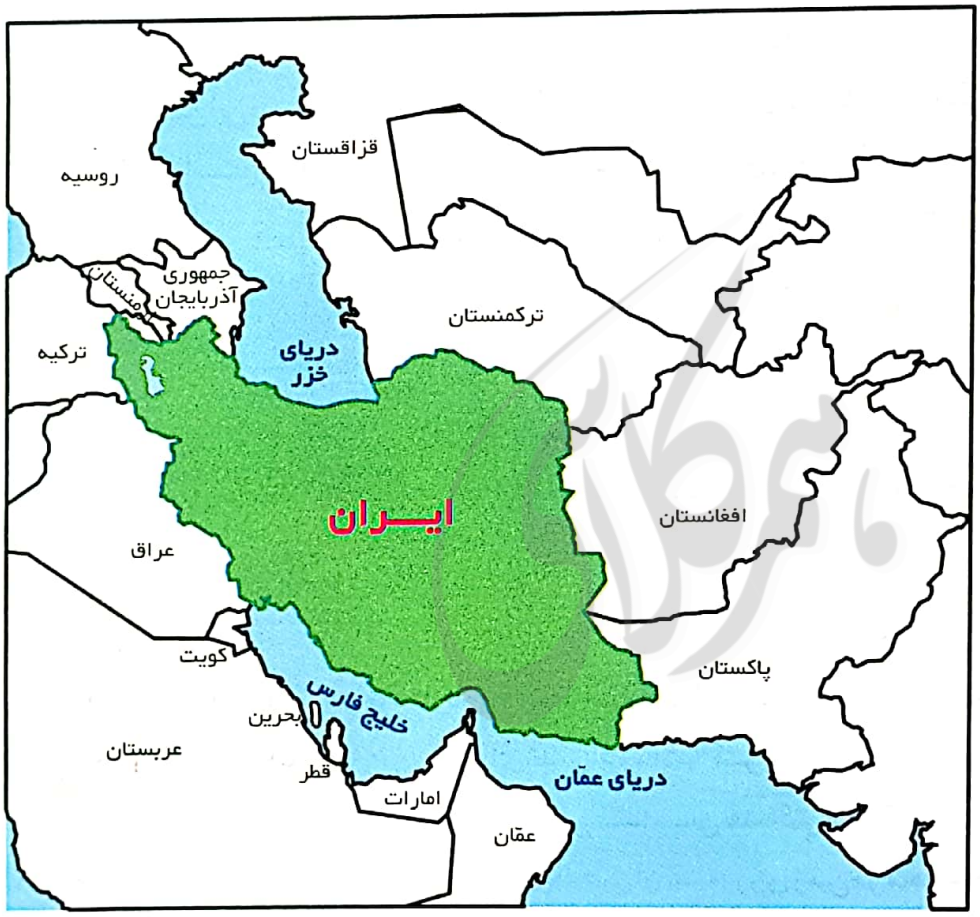

سال گذشته آموختید که کشور ما با کشورهای دیگر همسایه است. به نقشه توجّه کنید. ما با ۱۵ کشور همسایه هستیم. برخی از این کشورها از طریق خشکی و برخی دیگر از طریق دریا با ما هم‌مرز هستند. آیا می‌دانید مرز چیست؟ مرز چگونه ایجاد می‌شود؟ راستی، ما چه روابطی با کشورهای همسایه داریم؟

موضوع این فصل ایران و همسایگان است. امید است شما با آموختن مطالب و انجام‌دادن فعّالیت‌ها پاسخ پرسش‌های خود را پیدا کنید.

Scanned by CamScanner

درس ۱۹

همسایگان ما

مرز چیست؟

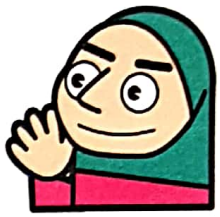

به این عکس‌ها توجّه کنید. چه چیزی این مزرعه را از مزرعه‌ی مجاور جدا می‌کند؟ بین این دو باغ چه چیزی وجود دارد؟

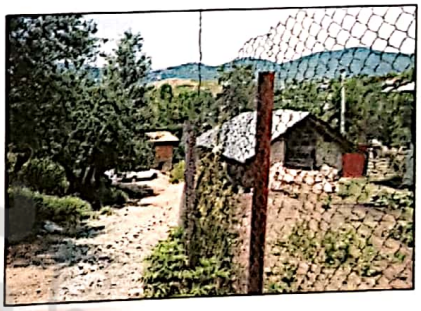

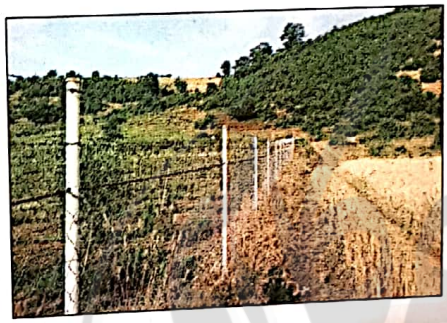

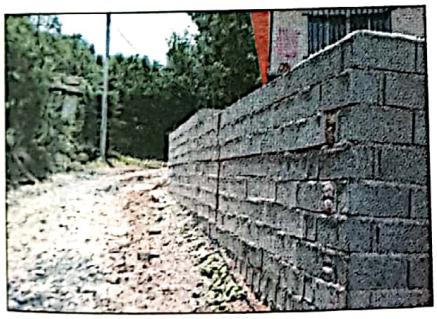

چرا بین این دو مزرعه یا باغ چنین مانعی ایجاد کرده‌اند؟ خانه‌ای که شما در آن زندگی می‌کنید، با دیوار از خانه‌ی همسایه جدا شده است. این مکان به شما تعلّق دارد و کسی نمی‌تواند بدون اجازه یا موافقت شما به خانه‌تان وارد شود.

تعیین مرز کشورها

برای دانلود گام به گام های دروس دیگربه Hamkelasi.ir مراجعه کنید.

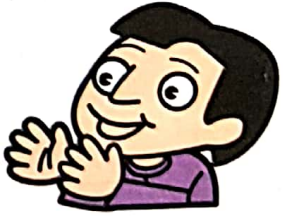

بین کشورها نیز مرز وجود دارد. مرز، خطّ مشخّصی است که کشوری را از کشور دیگر جدا می‌کند.

برای تعیین مرز، ابتدا کشورها بر سر خطوط مرزی به توافق می‌رسند و میان خود خطوطی را معیّن می‌کنند؛ سپس نقشه‌کش‌ها با دقّت نقشه‌هایی از مرزها ترسیم می‌کنند.

در مرحله‌ی بعد طبق آن نقشه، روی زمین در محلّ خطوط مرزی علامت‌گذاری می‌کنند. این علامت‌ها معمولاً میله‌ها یا تیرک‌هایی است که در زمین فرو می‌کنند.

در بعضی از مناطق مرزی، پاسگاه‌های مرزی مستقر می‌شوند. در این پاسگاه‌ها، افرادی مشغول دیده‌بانی و حفاظت از مرزها هستند تا عبور غیرقانونی از مرز صورت نگیرد. مرزبانان پرتلاش از این راه به کشور خدمت می‌کنند.

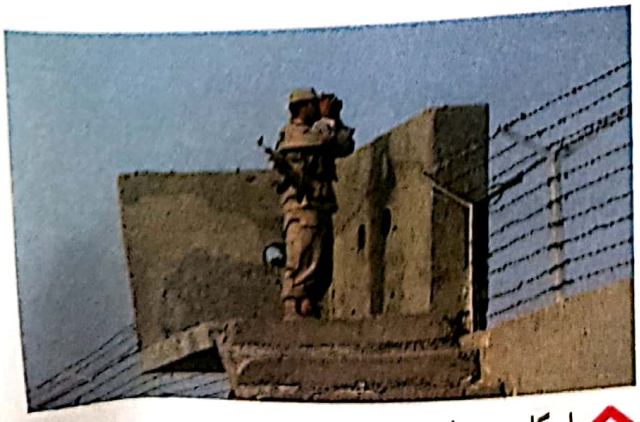

پاسگاه دیده‌بانی مرزی

Scanned by CamScanner

نکته

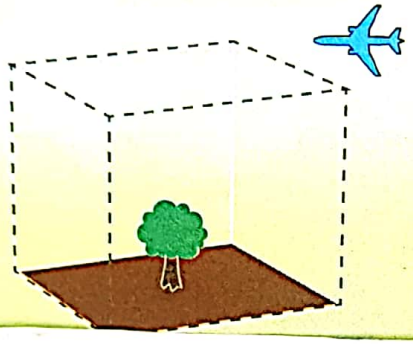

خطّ مرزی تنها روی زمین نیست؛ بلکه فضای بالای مرز زمینی هم جزء آن است؛ یعنی در بالای مرزهای زمینی، یک دیوار فرضی وجود دارد. خلبانان هنگام عبور از مرز هوایی یا آسمان هر کشور باید به آن کشور اطلاع بدهند و برای ورود از آنها اجازه بگیرند.

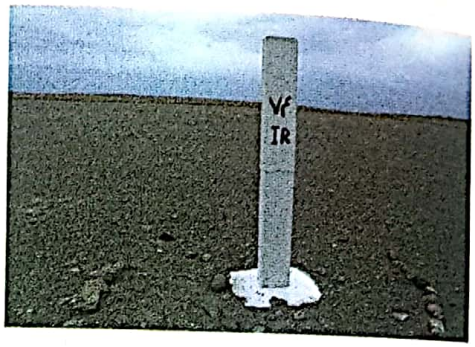

میله‌ی مرزی بر روی زمین

برای دانلود گام به گام های دروس دیگربه Hamkelasi.ir مراجعه کنید

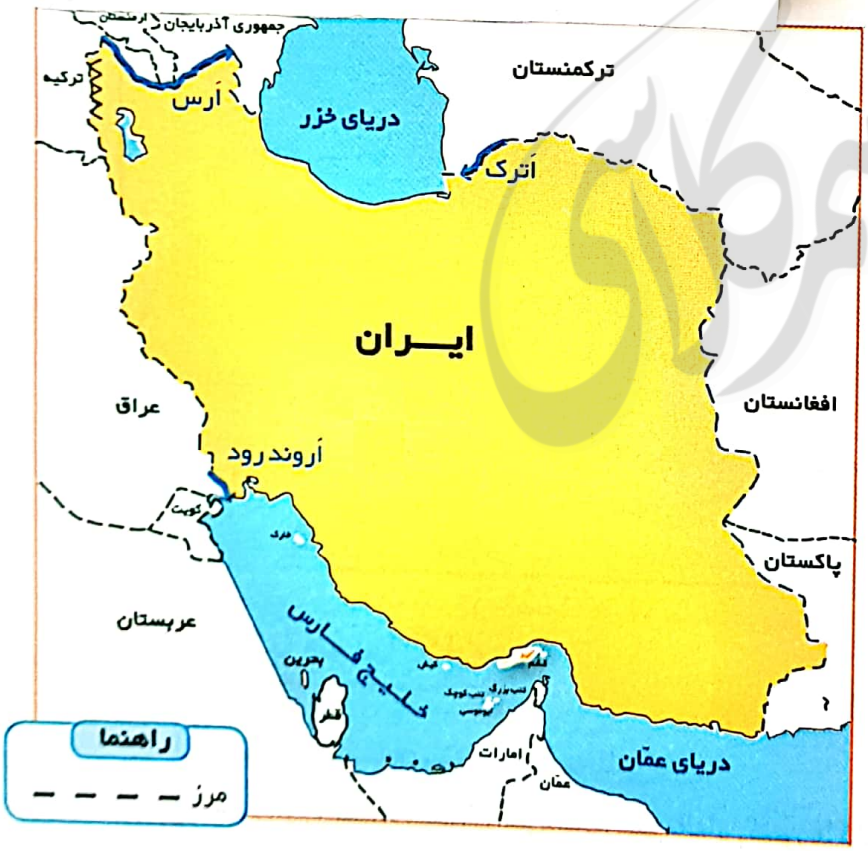

اکنون به نقشه توجّه کنید. این نقشه مرزهای خشکی ایران را با کشورهای همسایه نشان می‌دهد.

ایران با کدام کشور، طولانی‌ترین مرز را دارد؟

کوتاه‌ترین مرز ایران با کدام کشور است؟

گاهی یک پدیده‌ی طبیعی مانند رودخانه، کوه، بیابان و دریاچه بین دو کشور قرار دارد و از همان پدیده‌ها برای تعیین مرز استفاده می‌کنند؛ مثلاً کوه‌های آرارات بخشی از مرز ایران و ترکیه را تشکیل می‌دهد.

به نقشه توجّه کنید و چند رود مرزی ایران را نام ببرید. این رودها ایران را از کدام کشورها جدا می‌کنند؟

فعّالیت ۱

کاربرگه‌ی شماره‌ی ۲۴ را در کلاس کامل کنید.

Scanned by CamScanner

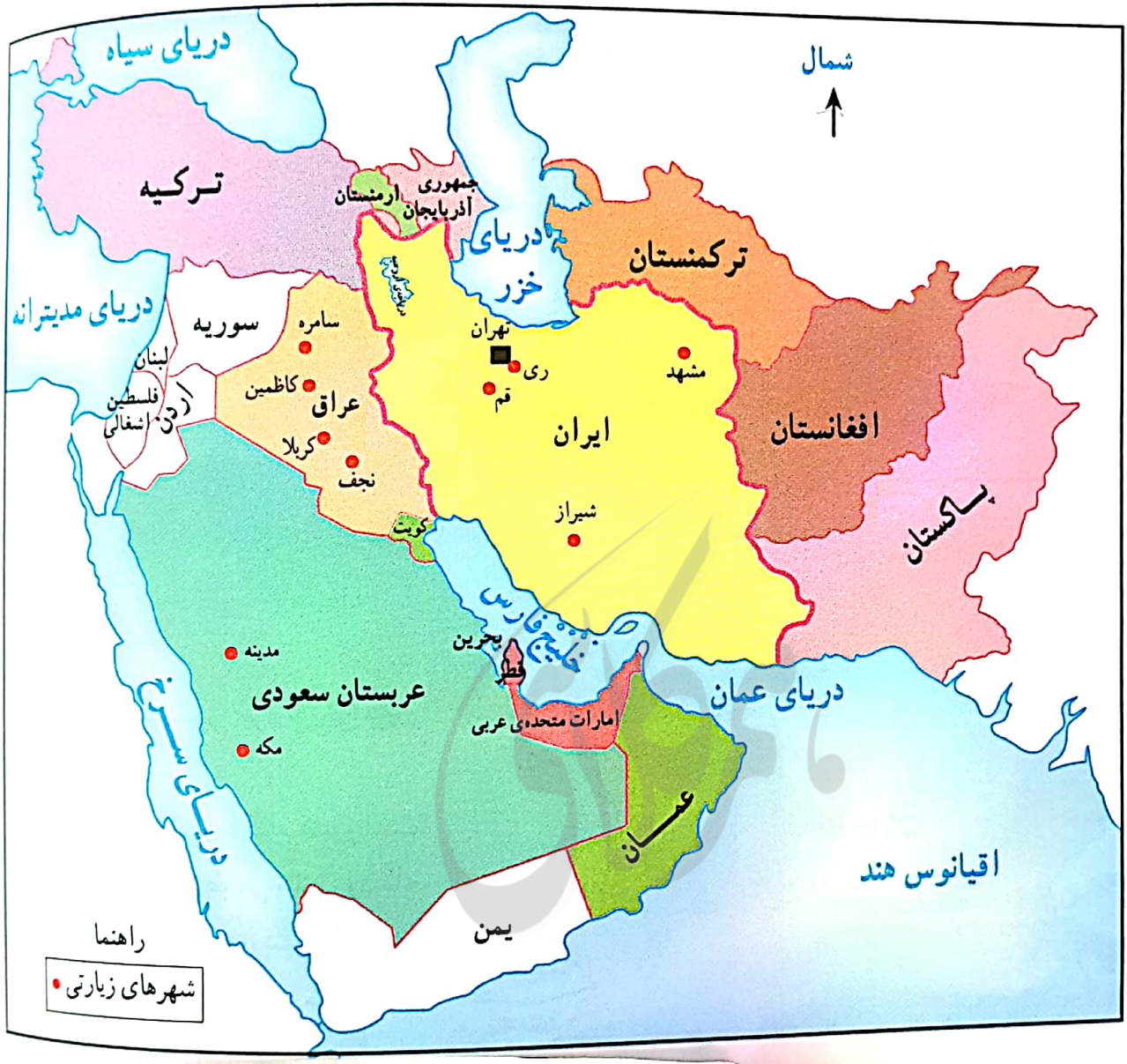

ما فقط به‌وسیله‌ی مرزهای خشکی از کشورهای همسایه جدا نمی‌شویم بلکه از طریق دریا نیز با بعضی کشورها همسایه هستیم. کدام کشورها از طریق دریا با ما همسایه هستند؟ نام ببرید.

برای دانلود گام به گام های دروس دیگربه Hamkelasi.ir مراجعه کنید.

روابط ما با همسایگان

ما با کشورهای همسایه‌ی خود روابط مختلفی داریم.

- بخشی از روابط ما روابط بازرگانی است؛ یعنی ما به این کشورها کالاهایی را صادر می‌کنیم و از آنها کالاهایی را می‌خریم.
- ما همچنین با کشورهای همسایه روابط فرهنگی داریم. همه‌ساله عدّه‌ی زیادی از مردم کشور ما برای زیارت خانه‌ی کعبه و مرقد مطهّر پیامبر گرامی اسلام (ص) به کشور عربستان سفر می‌کنند.

همچنین زائران حرم حضرت علی بن ابیطالب (ع)، امام حسین (ع) و حضرت ابوالفضل (ع) به کشور عراق سفر می‌کنند.

عدّه‌ای از مسلمانان کشورهای همسایه‌ی ایران نیز برای زیارت مرقد امام هشتم امام رضا (ع) و حضرت معصومه (س) به ایران سفر می‌کنند.

Scanned by CamScanner

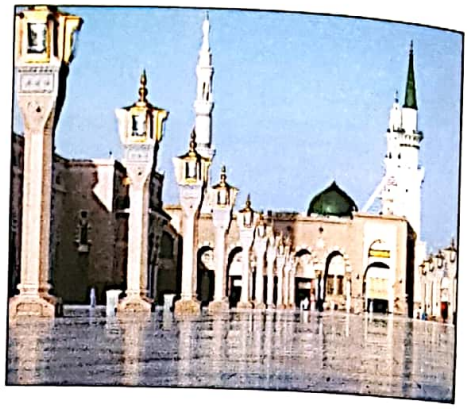

مدینه‌ی منوّره،مرقد مطهّر پیامبر اکرم (ص)

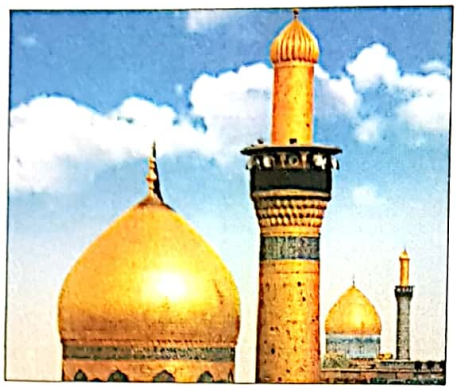

حرم مطهّر حضرت امام حسین (ع) و حضرت ابوالفضل (ع) در کربلا

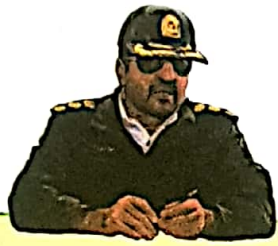

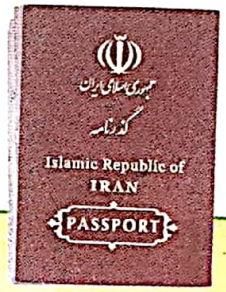

علاوه بر سفرهای زیارتی، عدّه‌ای از مردم کشورهای همسایه برای دیدن آثار و بناهای تاریخی و مناطق زیبای ایران به کشور ما سفر می‌کنند . مردم ایران هم به منظور بازدید آثار تاریخی و مناطق تفریحی به کشورهای همسایه سفر می‌کنند.

نکته

- برای اینکه یک فرد از کشور خارج بشود به «گذرنامه» یا پاسپورت نیاز دارد؛ برای مثال وقتی یک فرد ایرانی می‌خواهد به کشور دیگر برود، باید از دولت ایران گذرنامه بگیرد. گذرنامه مانند شناسنامه‌ی خارجی فرد است و در آن مشخّصات فرد و ایرانی بودن او ذکر شده است.
- برای مسافرت به کشور دیگر باید از سفارتخانه‌ی آن کشور اجازه گرفت. به این اجازه «روادید» یا ویزا می‌گویند. وقتی یک کشور به یک فرد ویزا می‌دهد به او اجازه یا پذیرش داده است تا به آنجا سفر کند.

فعّالیت ۲

خانه کعبه (مدینه) و حرم مطهر حضرت محمد در مکه در کشور عربستان

خانه‌ی کعبه؛ حرم مطهّر پیامبر گرامی اسلام (ص)؛ حرم حضرت علی‌بن ابیطالب (ع)؛ امام حسین (ع) و حضرت ابوالفضل (ع) در کدام شهرهای کشورهای همسایه قرار دارند؟ روی نقشه دور این شهرها خط بکشید.

حرم حضرت علی (نجف اشرف) و امام حسین و حضرت ابوالفضل در شهر (کربلا)

شباهت‌های ما و همسایگان

بین ما و کشورهای همسایه شباهت‌هایی وجود دارد. به برخی از این شباهت‌ها دقّت کنید.

دین : مردم همه‌ی کشورهای همسایه‌ی ایران به جز ارمنستان مسلمان هستند.

مردم کشور ارمنستان مسیحی هستند.

زبان : در کشوری مانند افغانستان زبان فارسی رایج است و مردم کشورهای افغانستان و پاکستان به زبان و ادبیات فارسی علاقه‌مندند.

برای دانلود گام به گام های دروس دیگربه Hamkelasi.ir مراجعه کنید.

Scanned by CamScanner

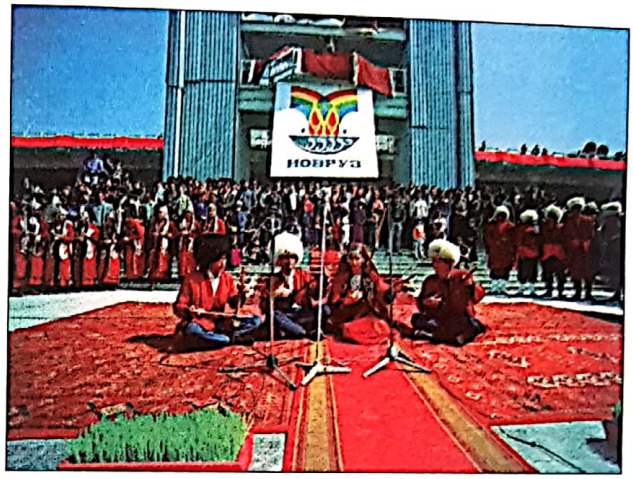

برگزاری جشن نوروز در یکی از کشورهای همسایه

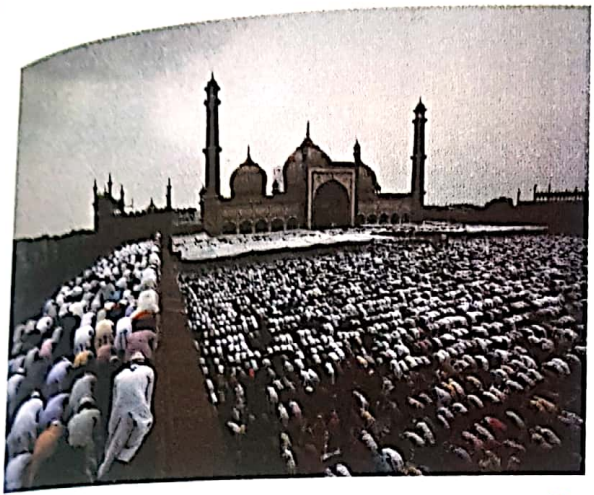

برگزاری مراسم عید فطر در یکی از کشورهای همسایه

جشن‌ها و اعیاد

برای دانلود گام به گام های دروس دیگربه Hamkelasi.ir مراجعه کنید

نوروز یکی از کهن‌ترین جشن‌های به جا مانده از دوران ایران باستان است که در کشورهای همسایه نیز جشن گرفته می‌شود. در افغانستان سال رسمی با نوروز شروع می‌شود. در بعضی کشورهای دیگر نوروز به عنوان آغاز فصل بهار جشن گرفته می‌شود. هنگام نوروز در ایران سفره‌ی هفت‌سین می‌چینند.

در کابل و مرزهای شمال افغانستان و برخی شهرهای پاکستان چیدن سفره‌ی هفت میوه رواج دارد. در جمهوری آذربایجان، روی سفره‌های نوروزی آجیل می‌گذارند. در پاکستان نوروز را «عالم افروز» می‌نامند. در ترکمنستان اجرای مراسم ورزشی و بازی‌های مختلف و طبیعت‌گردی هنگام نوروز رایج است. برخی از مردم شمال کشور ترکیه نیز نوروز را جشن می‌گیرند.

از آنجا که مردم کشورهای همسایه‌ی ما مسلمان هستند، مراسم و اعیاد دینی مانند عید فطر و عید قربان در همه‌ی این کشورها با شکوه برگزار می‌شود و این روزها تعطیل هستند.

فعالیت ۳

آیا تاکنون به یکی از کشورهای همسایه سفر کرده اید؟ اگر پاسخ شما بلی است در کلاس تعریف کنید

فعالیت ۴

اگر قرار باشد از یکی از کشورهای همسایه‌ی ایران دیدن کنید، کدام را انتخاب می‌کنید؟ دلایل شما برای سفر به آن کشور چیست؟

فعالیت ۵

فکر کنید چرا نوروز که یک جشن ایرانی است در کشورهای همسایه‌ی ما نیز وجود دارد؟

ایران در زمان گذشته بسیار وسیع تر از زمان کنونی بوده است و قسمت هایی از کشورهای همسایه جزء قلمرو بوده است در نتیجه مراسم آداب و رسوم مشترکی دارند.

Scanned by CamScanner

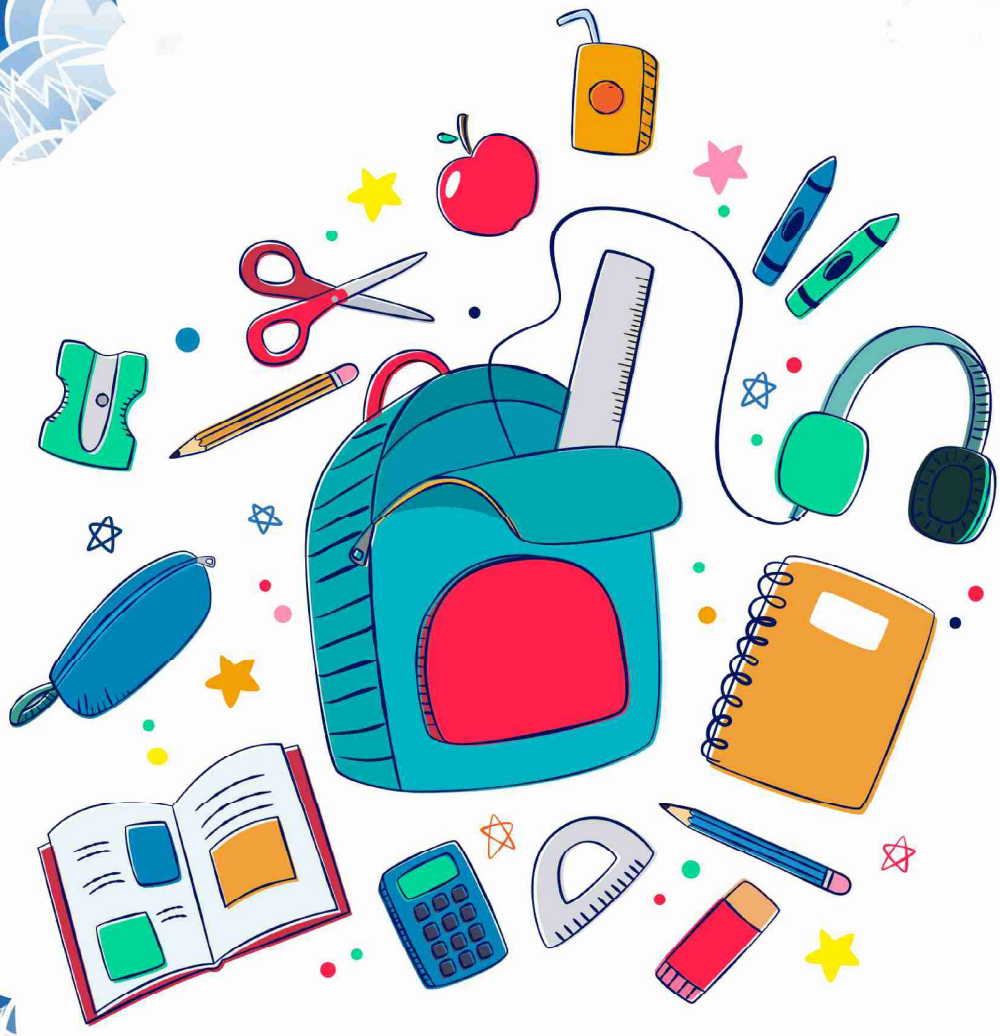

هم کلاسی
Hamkelasi.ir

برای دانلود گام به گام های دروس دیگربه Hamkelasi.ir مراجعه کنید

درس ۲۰

مطالعه‌ی موردی

همان طور که می دانید ایران با کشورهای مختلفی همسایه است. در این درس یک همسایه‌ی شرقی و یک همسایه‌ی غربی را برای مطالعه انتخاب کرده ایم. این مطالب را مطالعه کنید و به فعّالیت ها پاسخ دهید.

مطالعه برای انجام فعّالیت

(۱)

ترکیه

ترکیه در دوره‌های مختلف تاریخی، فراز و نشیب‌های زیادی داشته است. در گذشته‌های دور این سرزمین به تصرّف امپراتوری هخامنشی در آمده بود. ترکیه سال‌ها تحت نفوذ امپراتوری روم شرقی بود. بعدها در دوره‌ی اسلامی مرکز امپراتوری عثمانی شد. به همین دلیل در این کشور آثار و بناهای تاریخی زیادی از هر دوره به جا مانده است. مسجد ایاصوفیه که امروزه به موزه تبدیل شده است و مسجد سلطان احمد در استانبول از بناهای باشکوه این کشور هستند.

ترکیه از کشورهایی است که همه ساله، هم به دلیل مناطق طبیعی زیبا و سواحل آفتابی و هم بناهای تاریخی، گردشگران زیادی را از سراسر جهان جذب می کند.

این کشور از راه گردشگری درآمد زیادی به دست می‌آورد.

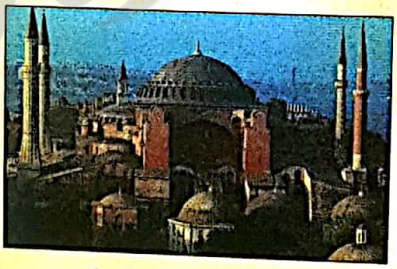

مسجد ایاصوفیه، استانبول

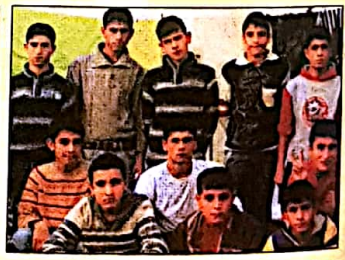

چهره‌ی نوجوانان ترکیه

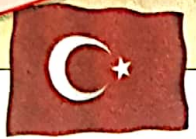

موقعیت مکانی: قسمت بیشتر آن در جنوب غربی آسیا و قسمت کوچکی از آن در قاره‌ی اروپا است.

ناهمواری: بیشتر نواحی آن کوهستانی و در کناره‌های دریاها، پست و جلگه‌ای است.

آب و هوا: در سواحل، ملایم و مرطوب و در نواحی داخلی نسبتاً خشک و در شمال و شمال شرقی کوهستانی

مساحت: ۷۸۲ هزار کیلومترمربع

جمعیت: ۷۳ میلیون نفر

۶۵ درصد شهرنشین

پایتخت: آنکارا

زبان رسمی: ترکی (استانبولی)

دین: اسلام

شهرهای مهم: استانبول، آنکارا، ازمیر، آدانا، بورسا

واحد پول: لیر

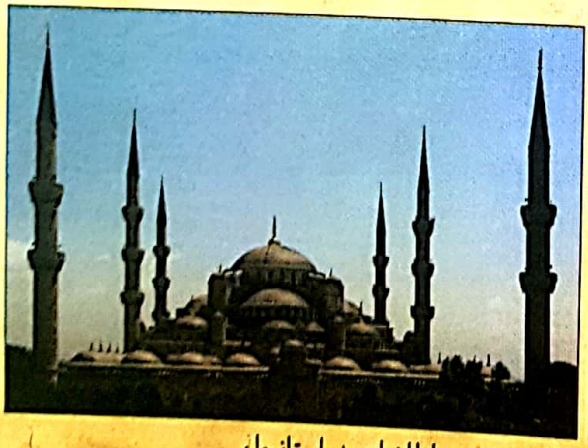

مسجد سلطان احمد، استانبول

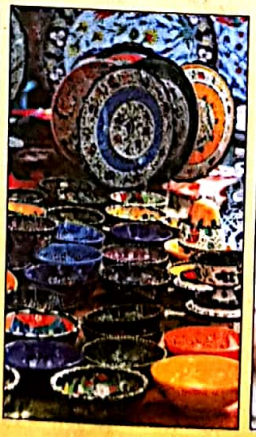

صنایع دستی

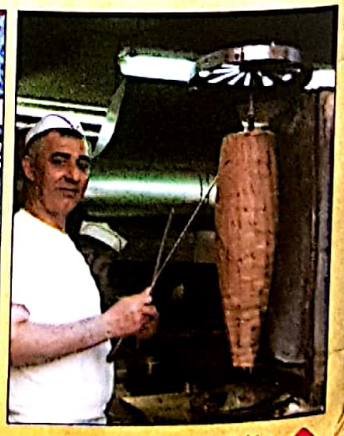

غذا: کباب ترکی

Scanned by CamScanner

برای دانلود گام به گام های دروس دیگربه Hamkelasi.ir مراجعه کنید

مطالعه برای انجام فعالیت

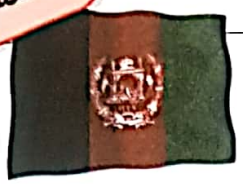

موقعیت مکانی : در آسیای میانه قرار دارد و محصور در خشکی است.

ناهمواری : بیشتر نواحی آن کوهستانی است.

آب و هوا : زمستان های سرد و تابستان‌های گرم (قاره ای)

مساحت : ۶۵۲ هزار کیلومترمربع

جمعیت : حدود ۳۰ میلیون نفر

۲۱ درصد شهرنشین

پایتخت : کابل

زبان رسمی : فارسی دری و پشتو

دین : اسلام

شهرهای مهم : کابل، قندهار، مزارشریف، جلال آباد

واحد پول : افغانی

(۲)

افغانستان

افغانستان از دیرباز به دلیل قرار گرفتن در مسیر جادّه‌ی ابریشم، محلّ پیوند فرهنگ‌های گوناگون بوده است. در این منطقه، شاعران و نویسندگان و دانشمندان بزرگی تحت‌تأثیر فرهنگ اسلامی نمایان شده‌اند.

در افغانستان بناهای تاریخی مهمّی وجود دارد که از نظر معماری بسیار باشکوه هستند. مسجد آبی در مزار شریف، درّه‌ی بامیان و مناره‌ی جم از مکان های تاریخی و دیدنی معروف در این کشور هستند.

از چند دهه‌ی پیش مردم افغانستان جنگ‌ها و مشکلات زیادی را تحمّل کرده‌اند. ابتدا ارتش شوروی این کشور را اشغال کرد. مجاهدان افغانی، اشغالگران را از خاک خود بیرون کردند؛ امّا حکومت طالبان روی کار آمد و خرابی‌های زیادی در این کشور به بار آورد. سپس این کشور به اشغال نظامی آمریکا درآمد. هم‌اکنون مردم افغانستان آرزو دارند و تلاش می‌کنند که مشکلات را از میان بردارند و کشورشان را بسازند.

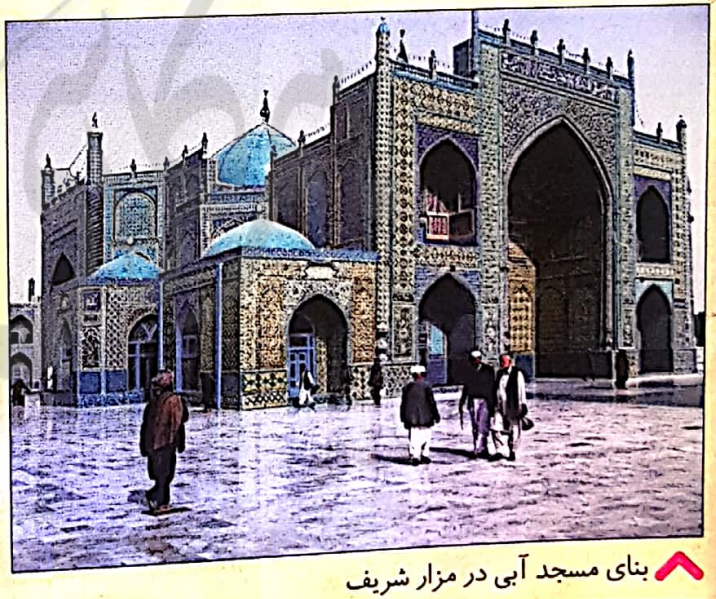

بنای مسجد آبی در مزار شریف

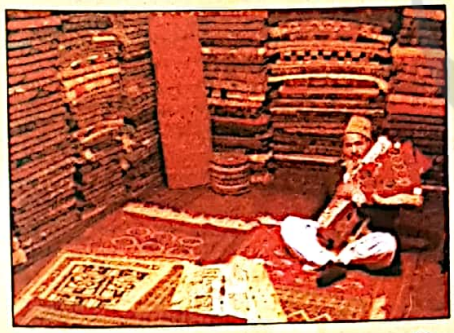

صنایع دستی

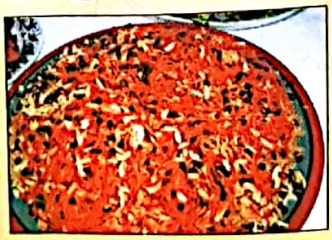

غذا: قابُلی پلو

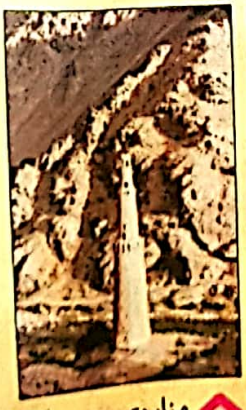

مناره‌ی جم

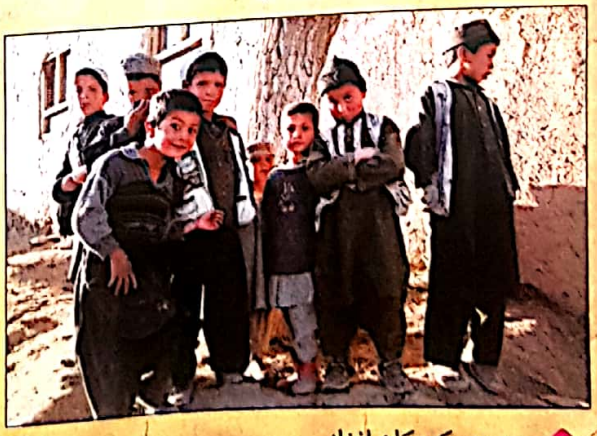

چهره‌ی کودکان افغانی

Scanned by CamScanner

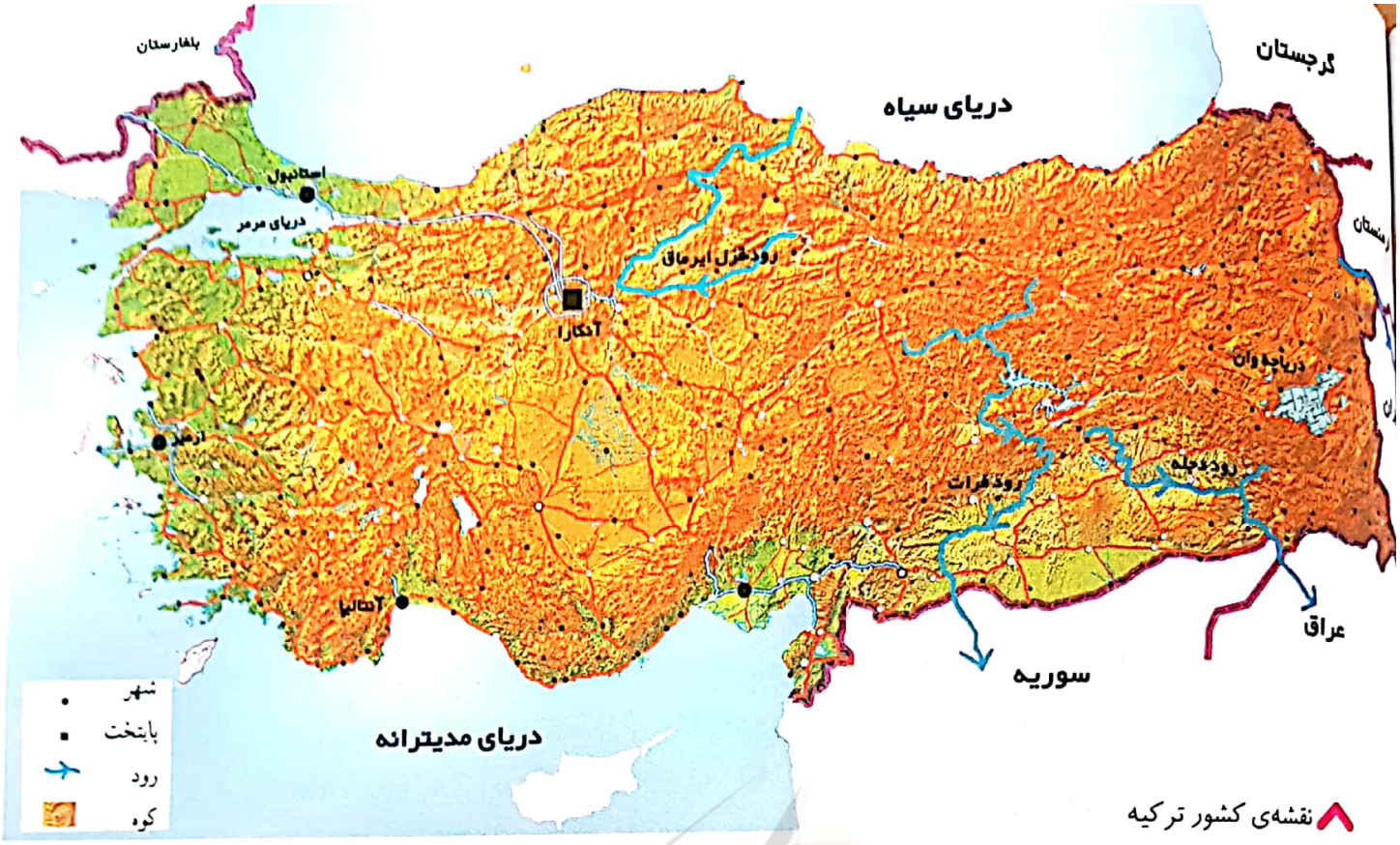

نقشه‌ی کشور ترکیه

برای دانلود گام به گام های دروس دیگربه Hamkelasi.ir مراجعه کنید

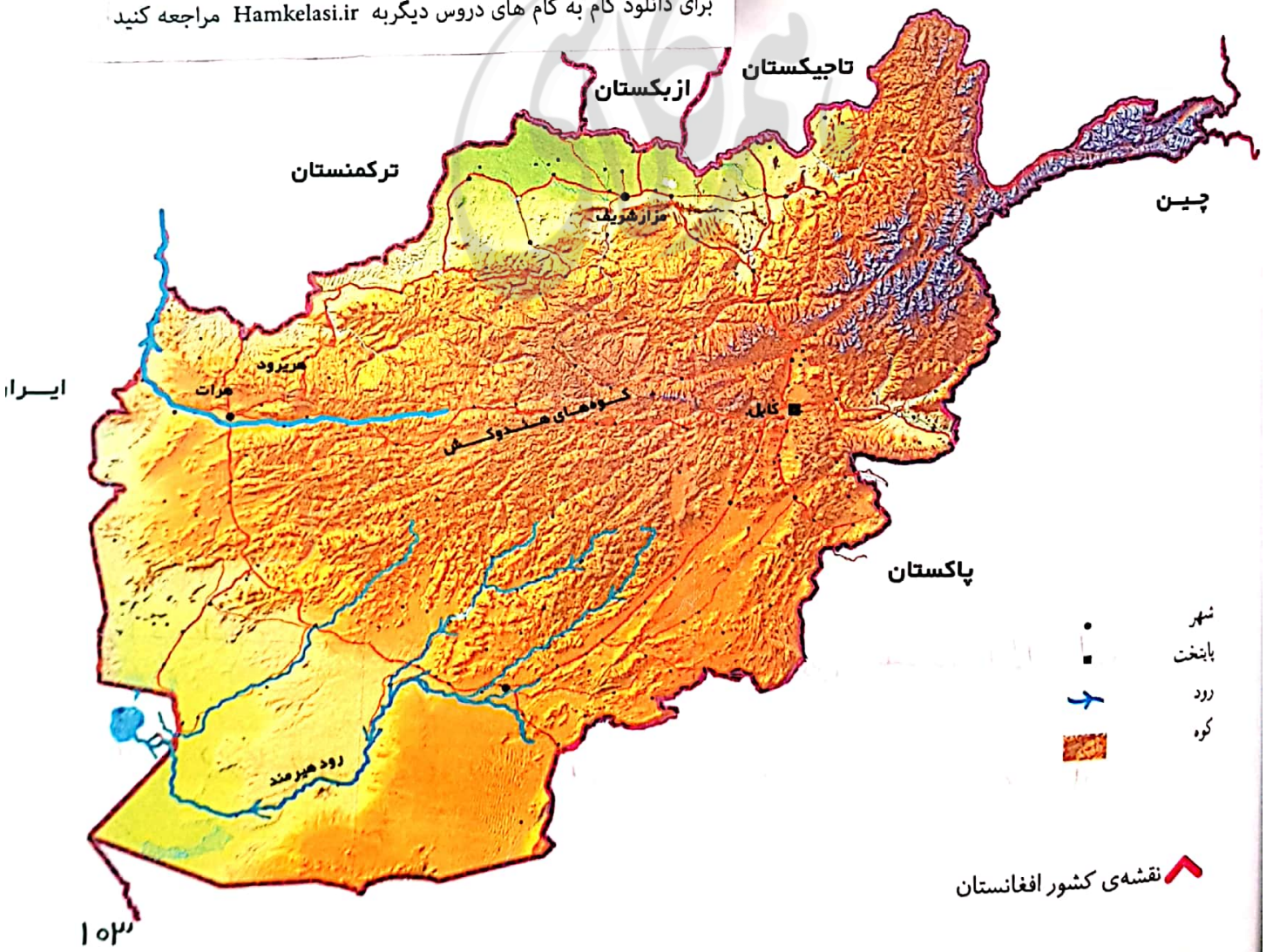

نقشه‌ی کشور افغانستان

Scanned by CamScanner

و پاکستان راه دارد.

فعالیت ۱

افغانستان به دریا راه ندارد. اما به کشورهای ترکمنستان، تاجیکستان، چین

مقایسه کنید: از همه مهمتر ارتباط دارد به کشورهای ترکمنستان - ایران - عراق - سوریه و بلغارستان

- ترکیه به کدام کشورها و دریاها دسترسی دارد؟ افغانستان چطور؟ دارای ترکیه دریای سیاه، مرمره

به نظر شما کدام کشور، موقعیت مکانی بهتری دارد؟ چرا؟ دلیل بیاورید.

- آب و هوای ترکیه و افغانستان را با هم مقایسه کنید. ترکیه - به دریا راه دارد. آب و هوای آن ملایم چرا

- جمعیت ترکیه و افغانستان را با هم مقایسه کنید. اما افغانستان، زمستان سرد و تابستان بسیار گرم دارد

- ترکیه و افغانستان چه اشتراکاتی با هم دارند؟ ترکیه ۷۲ میلیون نفر - افغانستان ۳۰ میلیون نفر

- از نظر فرهنگی (دین، زبان، بناهای تاریخی) ترکیه و افغانستان را با هم مقایسه کنید. (دین اسلام و کوهستانی بودن آب و هوای خشک و

- چرا با اینکه در افغانستان بناهای تاریخی و مکان‌های دیدنی وجود دارد در این کشور گردشگری رونقی ندارد؟ عدم وجود امنیت و فضای جنگی - مشکلات به علت عدم امکانات برای گردشگری می‌شود

- چرا عدّه‌ای از مردم کشور افغانستان به کشورهای دیگر از جمله ایران مهاجرت کرده‌اند؟ شما برای مردم افغانستان چه آرزویی دارید؟

سال‌های طولانی جنگ، عدم وجود امنیت و نبود شغل - داشتن درآمد کافی - فقر، آرزوی صلح و آبادی کشور افغانستان

فعالیت ۲

یکی از دو فعّالیت زیر را انتخاب کنید و انجام دهید.

الف – فرض کنید دوستی در یکی از کشورهای همسایه دارید که می‌خواهد به ایران سفر کند و از شما خواسته است درباره‌ی ایران برایش توضیح دهید. نامه‌ای در کاربرگه‌ی شماره‌ی ۲۵ به او بنویسید و کشور خود را معرّفی کنید.

ب – به‌طور گروهی با کمک معلّم و استفاده از کتابخانه‌ی مدرسه یا سایر منابع درباره‌ی یکی از کشورهای همسایه، مطالبی جمع‌آوری و یک روزنامه‌دیواری درست کنید. در روزنامه‌ی خودتان نقشه و تصاویری از آن کشور به‌کار ببرید.

برای دانلود گام به گام های دروس دیگربه Hamkelasi.ir مراجعه کنید

اکنون که این فصل را به پایان رساندید، روی یک برگ کاغذ بنویسید چه سؤال‌های دیگری درباره‌ی همسایگان ایران دارید؟

ترکیه: دین اسلام - زبان ترکی استانبولی - مسجد ایا صوفیه - مسجد سلطان احمد

افغانستان: دین اسلام - دری و پشتو - مسجد آبی در مزار شریف - دره‌ی بامیان - مناره جام

Scanned by CamScanner